ZSL

Zentrum für Schulqualität und Lehrerbildung
Baden-Württemberg

Mechatronik

Handreichung zur Einführung des Bildungsplans im Beruflichen Gymnasium ab Schuljahr 2021/2022

ZSL 2020

Redaktionelle Bearbeitung

Redaktion	Thomas Geisler, Zentrum für Schulqualität und Lehrerbildung (ZSL)
Autor/in	Sandra Huber, Albert-Einstein-Schule Ettlingen Reiner Jäger, Gewerbliche Schulen Donaueschingen Petra Reinicke, Hubert-Sternberg-Schule Wiesloch Jürgen Richter, Technische Schule Aalen Norbert Zuro, Max-Eyth-Schule Kirchheim (Teck)
Erscheinungsjahr	2020

Impressum

Herausgeber

Land Baden-Württemberg
vertreten durch das Zentrum für Schulqualität und Lehrerbildung (ZSL)
Interimsadresse:
Neckarstr. 207, 70190 Stuttgart
Telefon: 0711 21859-0
Telefax: 0711 21859-701
E-Mail: poststelle@zsl.kv.bwl.de
Internet: www.zsl-bw.de

Urheberrecht

Inhalte dieses Heftes dürfen für unterrichtliche Zwecke in den Schulen und Hochschulen des Landes Baden-Württemberg vervielfältigt werden. Jede darüber hinausgehende fotomechanische oder anderweitig technisch mögliche Reproduktion ist nur mit Genehmigung des Herausgebers möglich.
Soweit die vorliegende Publikation Nachdrucke enthält, wurden dafür nach bestem Wissen und Gewissen Lizenzen eingeholt. Die Urheberrechte der Copyrightinhaber werden ausdrücklich anerkannt. Sollten dennoch in einzelnen Fällen Urheberrechte nicht berücksichtigt worden sein, wenden Sie sich bitte an den Herausgeber. Bei weiteren Vervielfältigungen müssen die Rechte der Urheber beachtet bzw. deren Genehmigung eingeholt werden.

© Zentrum für Schulqualität und Lehrerbildung (ZSL), Stuttgart 2020

Inhaltsverzeichnis

1 Allgemeine Vorbemerkungen zum neuen Bildungsplan 2
1.1 Organisatorische Hinweise 2
1.2 Änderungen in der Eingangsklasse 3
1.3 Änderungen in der Jahrgangsstufe 1 3
1.4 Änderungen in der Jahrgangsstufe 2 3
1.5 Allgemeine didaktische Hinweise 4
2 Einsatzmöglichkeiten von digitalen Medien 5
2.1 Einsatz digitaler Medien in Verbindung mit BPE 1 und BPE 2 5
2.2 Weitere Beispiele und Querverbindungen zur Informatik 10
3 Umsetzungsbeispiele 11
3.1 Elektrotechnische Bauelemente – Transistor, PWM (BPE 2) 11
3.2 Wechselstromtechnik (BPE 10) 29
3.3 Energietechnik – Kreisprozesse (LPE 11) 49
3.4 Mechatronische Systeme II – Zählfunktionen (BPE 14) 58
3.5 Festigkeitslehre und Getriebe – Getriebeprojekt (BPE 16) 64
3.6 Mechatronische Systeme III (BPE 17) 73
4 Umsetzungsbeispiele für Vertiefung – individualisiertes Lernen – Projektunterricht (VIP) 82
4.1 Exkursion 82
4.2 Erklärvideo 82
4.3 Selbsteinschätzungsbogen 82
4.4 Getriebeprojekt 82
4.5 Otto- und Dieselprozess spielerisch-explorativ erkunden 83
4.6 Fächerübergreifendes Projekt: fahrbarer Roboter 86
5 Anhang 89

1 Allgemeine Vorbemerkungen zum neuen Bildungsplan

Zukunftsfähige technische Lösungen erfordern neben fundiertem technischen Fachwissen verstärkt vernetztes Denken, um bei komplexen Problemstellungen erfolgreiche und nachhaltig wirksame Entscheidungen treffen zu können. Die Mechatronik verbindet die Ingenieurwissenschaften Elektrotechnik und Maschinenbau und stellt die Funktionalität komplexer technischer Systeme sicher, indem mechanische, elektrotechnische und informationstechnische Komponenten verknüpft werden. Dadurch erweitern die Schülerinnen und Schüler unmittelbar innerhalb des Profilfachs ihre Kompetenz in vernetztem Denken und erhalten eine über fachliche Inhalte hinausgehende Vorbereitung auf die beruflichen Anforderungen im technisch-naturwissenschaftlichen Bereich. Dies erfolgt im Rahmen des Profilfachunterrichts sowohl theoretisch als auch praktisch in entsprechenden Laborübungen.

Darüber hinaus bietet das Profilfach zahlreiche Anknüpfungspunkte zum Wahlfach Sondergebiete der Technik und zum Pflichtfach Informatik (TG). Die inhaltlichen Bezüge des Fachs Mechatronik zu den Fächern Mathematik, Physik und Chemie sollen im Unterricht berücksichtigt und den Schülerinnen und Schülern einsichtig gemacht werden.

Die im Bildungsplan verwendeten und in seinem Anhang zusammengefassten Operatoren der EPA-Technik sind im Sinne einer zielgerichteten Vorbereitung auf die Abiturprüfung im Unterricht konsequent einzusetzen

Der Profilfachunterricht wird idealerweise aufgeteilt auf eine Maschinenbau- und eine Elektrotechniklehrkraft. Um eine sinnhafte Verzahnung von Theorie und Praxis zu gewährleisten, sollen in beiden Fachrichtungen Theorieunterricht und Laborstunden in Gruppenteilung von der gleichen Lehrkraft unterrichtet werden. Durch die Einführung des Pflichtfaches Informatik mit seinen profilbezogenen Modulen wird das Profilfach gestärkt. Da für die Umsetzung der meisten Module vertiefte Kenntnisse in Maschinenbau oder Elektrotechnik erforderlich sind und eine enge Verzahnung mit den Inhalten des Profilfachs beabsichtigt ist, sollte die Informatik idealerweise von den gleichen Lehrkräften wie das Profilfach unterrichtet werden.

Diese Umsetzungshilfe greift exemplarisch Bildungsplaneinheiten auf, die in besonderer Weise für das Profilfach stehen (siehe 3.1 – 3.6) und/oder neue Inhalte aufweisen. Passende Einheiten zur Vertiefung, Individualisiertem Lernen oder Projekt-Unterricht (VIP-Einheiten) sind direkt in den beschriebenen Bildungsplaneinheiten integriert. Weitere VIP-Einheiten werden in Kapitel 4 beschrieben. Zusätzlich verlinktes Material ist im Anhang zu finden.

1.1 Organisatorische Hinweise

Grundsätzlich ist im neuen Bildungsplan je Schuljahr ein eigener Zeitrichtwert für VIP und zur Leistungsfeststellung ausgewiesen. Die Gesamtstundenzahl und die Stundenzahl in Klassenteilung bleiben jedoch unverändert.

Bei gleichmäßiger Verteilung der Zeitrichtwerte für VIP (2/8 der Gesamtstundenzahl) und für die Leistungsfeststellung (1/8 der Gesamtstundenzahl) auf die einzelnen Bildungsplaneinheiten wären die dort

ausgewiesenen Stunden mit einem Faktor von 8/5 zu multiplizieren. Dies dient jedoch nur der groben Orientierung. Die genaue Verteilung der VIP-Stunden erfolgt auf Basis der von den unterrichtenden Lehrkräften gesetzten Schwerpunkte und nach den Lernvoraussetzungen der Schülerinnen und Schüler.

1.2 Änderungen in der Eingangsklasse

- Stärkung der elektrotechnischen Grundlagen in BPE 1 und BPE 2, für die nun zusammen 2,5 statt 2,0 WS zur Verfügung stehen (inklusive Laborstunden in Gruppenteilung).
- LPE „Elektronische Bauelemente“ wurde in BPE 2 (Elektronische Bauelemente) um das PWM-Prinzip und den MOSFET erweitert. Die Inhalte der LPE „Elektronische Bauelemente“ zum Thema Operationsverstärker wurden in die Jahrgangsstufe 1 in BPE 8 (Operationsverstärker) verschoben.
- Die LPE „Grundlagen der Pneumatik“ wurde in BPE 6 (Mechatronische Systeme I) integriert.
- Die Grundlagen der Digitaltechnik aus der LPE „Mechatronische Systeme I“ wurden in die Jahrgangsstufe 1 in BPE 14 (Mechatronische Systeme II) verlagert.

1.3 Änderungen in der Jahrgangsstufe 1

- Die Inhalte zu Operationsverstärkern aus den beiden LPEs „Elektronische Bauelemente“ und „Anwendungen von Operationsverstärkern“ wurden in der BPE 8 (Operationsverstärker) zusammengefasst.
- Streichung der LPE „Analog- und Digitalwandlung“.
- Verteilung der LPE „Elektrische Energietechnik I“ auf BPE 9 (Schaltungen mit elektrischen Energiespeichern) und BPE 10 (Wechselstromtechnik). Dabei Erweiterung der Wechselstromtechnik auf maximal 3 beliebig geschaltete Bauelemente R, L und C.
- Die Grundlagen der Digitaltechnik aus der LPE „Mechatronische Systeme 1“ aus der Eingangsklasse wurden in BPE 14 (Mechatronische Systeme II) verlagert. Die BPE 14 wurde um Zählfunktionen nach IEC 61131 erweitert.
- Die LPE „Mechatronische Systeme II“ wurde nach Jahrgangsstufe 2 in BPE 17 (Mechatronische Systeme III) verlagert.
- Der Inhalt Druckverluste in Rohrleitungen der LPE „Energietechnik“ wurde gestrichen.

1.4 Änderungen in der Jahrgangsstufe 2

- Die Inhalte aus der LPE „Mechatronische Systeme III: Antriebstechnik“ wurden in BPE 15 (Drehstromtechnik) und BPE 16 (Festigkeitslehre und Getriebe) aufgeteilt.
- Zusammenfassung der LPE „Elektrische Energietechnik II“ und „Drehstromantrieb“ zur BPE 15 (Drehstromtechnik).
- Die LPE „Mechatronische Systeme II“ aus Jahrgangsstufe 1 wurde in BPE 17 (Mechatronische Systeme III) verlagert.

1.5 Allgemeine didaktische Hinweise

Hauptziel in der Eingangsklasse ist es, den Schülerinnen und Schülern, die z. T. mit sehr unterschiedlichen Voraussetzungen am Technischen Gymnasium starten, einen fundierten aber zugleich didaktisch reduzierten Überblick über die Grundlagen der unter dem Sammelbegriff Mechatronik vereinten Fachgebiete Elektrotechnik, Maschinenbau und Steuerungstechnik zu geben, eine einheitliche und genormte Bezeichnungsweise für die verwendeten physikalischen Kenngrößen und Parameter einzuführen und diese anfänglich meist sehr inhomogene Schülergruppe auf einen einheitlichen Wissensstand über die fachlichen Grundlagen zu bringen.

Neben dem reinen Wissenserwerb stehen aber auch die Vermittlung fachspezifischer sowohl theoretischer als auch praktischer Kompetenzen im Vordergrund. Die Schülerinnen und Schüler sollen in der Eingangsklasse, ausgehend von ihren in den vorangegangenen Schularten erworbenen Kenntnissen und Fähigkeiten, an das gymnasiale Niveau herangeführt werden. Erst in den beiden sich anschließenden Jahrgangsstufen 1 und 2 wird dann gezielter auf die Hinführung zu wissenschaftlichen Denk- und Arbeitsweisen und Methoden des Erkenntnisgewinns Wert gelegt. Das Profilfach Mechatronik soll dabei auf ein Ingenieurstudium im technisch-naturwissenschaftlichen Bereich vorbereiten, typische fachliche Einstiegshürden in ein Studium an einer Hochschule oder Dualen Hochschule herabsetzen, aber das Studium nicht vorwegnehmen. Deshalb muss aus didaktischer Sicht großer Wert auf die Vermittlung von grundlegenden Prinzipien und Zusammenhängen gelegt werden. Ein Ansatz mit starker didaktischer Reduktion der Inhalte auf anschauliche und praktisch begreifbare Modelle und Beschreibungsweisen muss hier ebenso im Vordergrund stehen, wie die Vermittlung praktischer Kompetenzen an realen Schaltungs- und Messaufbauten im Labor oder der Erkenntnisgewinn aus gezielt eingesetzten Simulationen.

2 Einsatzmöglichkeiten von digitalen Medien

Neben allgemeinen digitalen Medien können fachspezifische digitale Medien zum Einsatz kommen. Die Einsatzmöglichkeiten sollen im Folgenden anhand von Beispielen in Verbindung mit BPE 1 (Elektrotechnische Grundlagen) und BPE 2 (Elektronische Bauelemente) exemplarisch dargestellt werden.

Durch den Einsatz allgemeiner digitaler Medien wird u. a. Folgendes erreicht:

- Erkenntnisgewinn visuell unterstützen
- Aufgaben stellen
- Dokumentation von Ergebnissen
- interaktive Übungen am Tablet bieten

Die Arbeit mit fachspezifischen digitalen Medien kann hier in Verbindung mit BPE 1 und BPE 2 u. a. umfassen:

- aufgenommene Messwerte verarbeiten
- verarbeitete Messwerte interpretieren
- Laborberichte erstellen
- Messabläufe automatisieren
- Ergebnisse von Messungen in einer Simulation bestätigen und somit Vertrauen in diese abstrakte Arbeitsweise gewinnen.
- neue Erkenntnisse aus Simulationen gewinnen

Neben den folgenden Beispielen aus BPE 1 und BPE 2 finden sich in der gesamten Handreichung zahlreiche weitere Beispiele für den Einsatz digitaler Medien direkt im Profilfach oder im neuen Pflichtfach Informatik. Durch die Bearbeitung von Fragestellungen aus dem Profilfach mit den Methoden der Informatik ergeben sich lernförderliche und sinnstiftende Querverbindungen zwischen beiden Fächern.

Weitere Einsatzmöglichkeiten von digitalen Medien werden in den VIP-Beispielen in Kapitel 4.2 (Erklärvideo), 4.5 (Otto- und Dieselprozess spielerisch-explorativ erkunden) und 4.6 (Fächerübergreifendes Projekt: fahrbarer Roboter) aufgegriffen.

2.1 Einsatz digitaler Medien in Verbindung mit BPE 1 und BPE 2

Die unter den nachfolgenden Überschriften herausgegriffenen Einsatzmöglichkeiten digitaler Medien beziehen sich auf einen Unterricht, der den folgenden Prinzipien folgt:

- Der im Bildungsplan ausgewiesene Stundenanteil findet in Gruppenteilung im Labor statt.
- Kleine praktische Versuche unterstützen den theoretischen Erkenntnisgewinn. Z. B. soll durch die Messung des elektrischen Stromes das „Wesen“ des Stromes verstanden werden.
- Die Schülerinnen und Schüler ergänzen Lösungen in einem als PDF-Datei vorliegenden Unterrichtsskript am Tablet oder in ausgedruckter Form auf Papier.
- Das Skript ist Lehrbuch und Unterrichtsmitschrift gleichermaßen.

- Das Erstellen von Kennlinien erfolgt parallel auch im Fach Informatik mit Excel oder Libre-Office Calc. Der daraus resultierende Erkenntnisgewinn zum Zusammenhang von Technik, Naturwissenschaften, Mathematik und Informatik kann beträchtlich sein.
- Zusätzlich oder alternativ zu realen Versuchen werden Erkenntnisse aus Simulationen innerhalb des Informatik-Pflichtmoduls INF/BPE 13 (Simulation von elektronischen Schaltungen 1) gewonnen bzw. vertieft.

2.1.1 ERKENNTNISGEWINN VISUELL UNTERSTÜTZEN

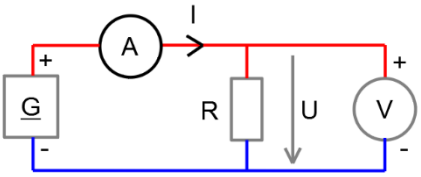

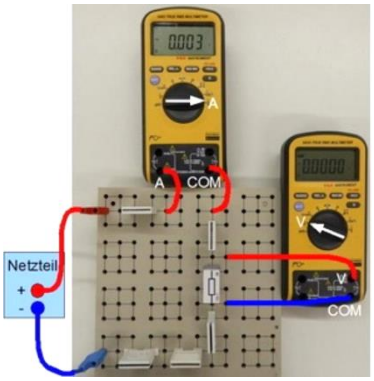

Die PDF-Datei enthält das benötigte Bildmaterial zur visuellen Unterstützung.

Hinweis: Zu Beginn der Eingangsklasse fällt es den Lernenden oft schwer, die technische Darstellung der elektrischen Schaltung und die reale Schaltung auf dem Labortisch in Verbindung zu bringen. Daher werden in den ersten Wochen beide Darstellungen nebeneinander gezeigt. Die Lehrkraft achtet darauf, dass die Schaltung auch genauso aufgebaut wird und nicht etwa seitenverkehrt.

2.1.2 AUFGABEN STELLEN

Die Aufgabenstellungen mit Platz für die Lösung durch Stifteingabe auf dem Tablet sind in der PDF-Datei enthalten.

Hinweis: Häufig lassen sich Beispiele aus der Erfahrungswelt der Schülerinnen und Schüler finden.

4.2 Aufgabe Handy-Akku

Auf einem Akku findet man folgende Angaben:
Rechargeable / 3,7V / Li-Ion / 900 mAh

4.2.1 Was bedeuten diese Angaben?

Rechargeable

3,7V

Li-Ion

900 mAh

4.2.2 Welcher Aufladestrom fließt, wenn das Aufladen ca. 3 Std. dauert?

2.1.3 DOKUMENTATION VON ERGEBNISSEN

Berechnungen und Ergebnisse können direkt in der PDF-Datei durch Stifteingabe festgehalten werden.

Hinweis: Optional bietet der praktische Schülerversuch die Möglichkeit zur selbstständigen Kontrolle der eigenen theoretischen Berechnungen. Der Vorgang der Strom- und Spannungs-Messung vertieft die notwendige Modellvorstellung zu den abstrakten Begriffen.

16.

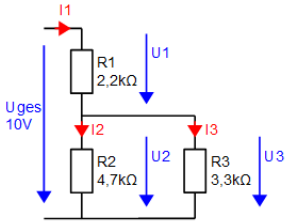

1 Aufgabe Gemischt 1 (Labor)

a) Berechne alle Ströme, Spannungen und Widerstände und messe diese nach!

U1=	I1=
U2=	I2=
U3=	I3=
R23 =	Rges =

Zeichne die Schaltungsvereinfachen mit allen Strömen und Spannungen (z.B. R23, U23, I23)

2.1.4 INTERAKTIVE ÜBUNGEN AM TABLET

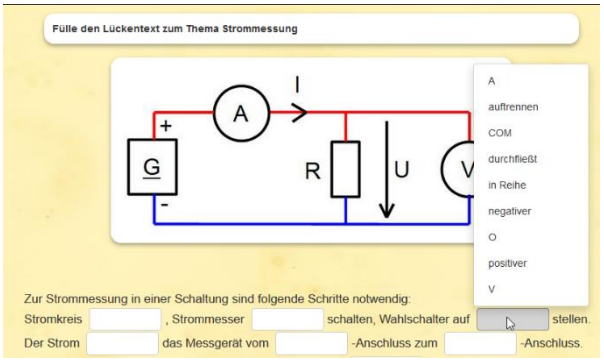

Zur weiteren „Gewöhnung“ an die technische Darstellung und an die Fachausdrücke können interaktive Übungen z. B. mit „Learning-Apps“ oder „Kahoot“ eingesetzt werden.

Es ist jedoch auch wichtig, dass die Lernenden die Schaltungen selbst normgerecht zeichnen und in Beschreibungen die Verwendung von Fachausdrücken üben.

Learning-Apps-Übung: https://learningapps.org/3074406

2.1.5 MESSWERTE IM PROFILFACH-LABOR AUFNEHMEN UND IN INFORMATIK VERARBEITEN

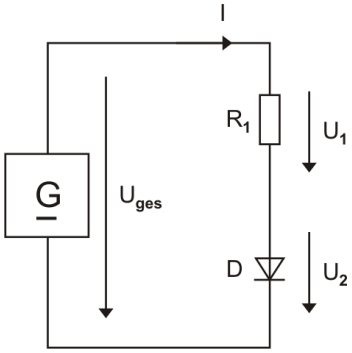

Die im Labor durch Messung an Widerständen, Dioden oder verschiedenfarbigen LEDs aufgenommenen Stromstärke- und Spannungswerte werden in eine vorbereitete Excel- oder Calc-Tabelle eingetragen und direkt in einem I(U)-Diagramm dargestellt.

Im gleichen Diagramm können in einem zweiten Schritt zusätzlich zu den durch Messung gewonnenen Kennlinien auch die durch Berechnung gewonnene Arbeitsgerade für einen bestimmten Vorwiderstand und eine Konstantleistungs-Hyperbel P(U) für die maximal erlaubte Verlustleistung hinzugefügt werden.

Dies kann im Laborunterricht des Profilfachs erfolgen, wenn das Labor mit PCs ausgerüstet ist oder im Informatik-Unterricht innerhalb des Pflichtmoduls INF/BPE 1 (Tabellenkalkulation). Genauso ist die weitere Verarbeitung und Formatierung der Ergebnisse in einem Laborbericht, der in eine Dokumentvorlage eingearbeitet wird, im Informatik-Unterricht möglich.

Rote LED	U_2 in V	0	1,3	1,35	1,4	1,45	1,5	1,55	1,6	1,65	1,7
	I in mA	0	0,9	2	4,1	8	13	23	40	69	119
Weiße LED	U_2 in V	0	2,99	3,11	3,22	3,34	3,45				
	I in mA	0	1,2	1,8	4,3	7,8	12,8				

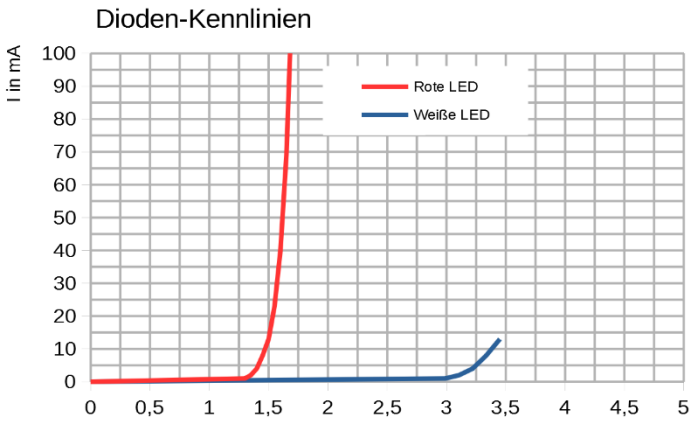

Wertetabelle und Diagramm des vorbereiteten Tabellenblatts. Die Kennlinie der weißen LED ist noch nicht vollständig eingetragen.

2.1.6 MESSERGEBNISSE IN INFORMATIK DARSTELLEN UND IM PROFILFACH INTERPRETIEREN

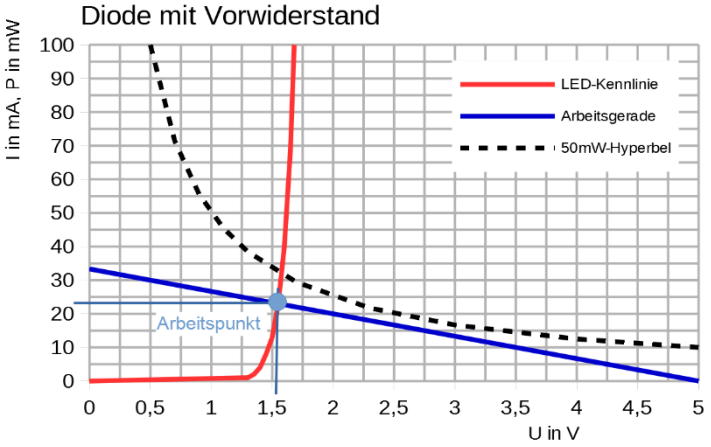

Die im Informatik-Unterricht erstellten Diagramme werden im Profilfach interpretiert.

An diesem Beispiel zeigt sich deutlich, dass es besonders sinnvoll ist, wenn das Profilfach und Informatik von der gleichen Lehrkraft unterrichtet werden.

2.1.7 LABORBERICHT EINER PROFILFACH-LABORÜBUNG IN INFORMATIK ERSTELLEN

Das Informatik-Wahlmodul INF/BPE 14 (Dokumentation von Projekten) bietet sich dazu an, das Arbeiten mit Dokument- und Formatvorlagen anhand der Anfertigung eines Laborberichts zu üben. Besonders geeignete Themen sind LED- und Diodenkennlinien sowie LED- und Diodenschaltungen.

2.1.8 PROFILFACH ERGÄNZEN DURCH INFORMATIK-MODUL RECHNERGESTÜTZTE MESSWERTERFASSUNG

In den Jahrgangsstufen bietet das Wahlmodul INF/BPE 46 (Rechnergestützte Messwerterfassung) die Möglichkeit, die Kennlinienaufnahme aus der Eingangsklasse nochmals aufzugreifen und in einem PC-gestützten Messablauf zu automatisieren. Besonders geeignet erscheinen hier die Themen I(U)-Kennlinien von Widerständen, Dioden und LEDs.

Aus dem Profilfach wird vorausgesetzt:

- Bedeutung der Kennlinien
- grundsätzliche Methoden der Kennlinien-Aufnahme
- notwendige elektrotechnische Schaltung

In der Informatik kann dann hinzukommen:

- ausgeben und messen von Spannungen
- Schleifen zur automatischen Aufnahme mehrere Messwerte
- grafische Ausgabe eines y(x)-Diagramms

2.1.9 PROFILFACH STÄRKEN DURCH INFORMATIK-MODUL SIMULATION

Das Informatik-Pflichtmodul INF/BPE 13 (Simulation von elektronischen Schaltungen 1) dient direkt der Stärkung des Profilfachs, da hier Profilfachinhalte mit den Mitteln der Informatik neu erarbeitet, geübt bzw. vertieft werden können.

Zunächst sollte etwas aus dem Profilfach bereits Bekanntes simuliert werden, um so das Vertrauen in diese zunächst sehr abstrakt erscheinende Methode herzustellen.

Es bietet sich z. B. an, die bereits bekannte Diodenkennlinie durch Simulation nochmals zu ermitteln und anhand dieses Beispiels das eingesetzte Simulationsprogramm kennenzulernen.

In diesem Zusammenhang zeigt sich auch schon die besondere Stärke der Simulation gegenüber dem Laborversuch: Es kann nichts kaputtgehen! Außerdem kann mangelndes experimentelles Geschick und Gespür für Fehlerquellen (Wackelkontakt, Messaufbau nicht mit Schaltbild übereinstimmend, Strombegrenzung des Netzteils aktiv, defekter Strommessbereich des Multimeters, Problem der gemeinsamen Masse der Oszilloskopkanäle, usw.) nicht den Blick auf die wesentlichen Erkenntnisse eines Versuchs versperren. Es lassen sich allerdings auch Schaltungen erstellen und simulieren, die nur theoretisch, jedoch nicht in der Praxis zuverlässig funktionieren. Ein Beispiel hierfür wäre die Kennlinienaufnahme mit einer Spannungsquelle ohne Vorwiderstand. Hierauf muss in geeigneter Weise hingewiesen werden!

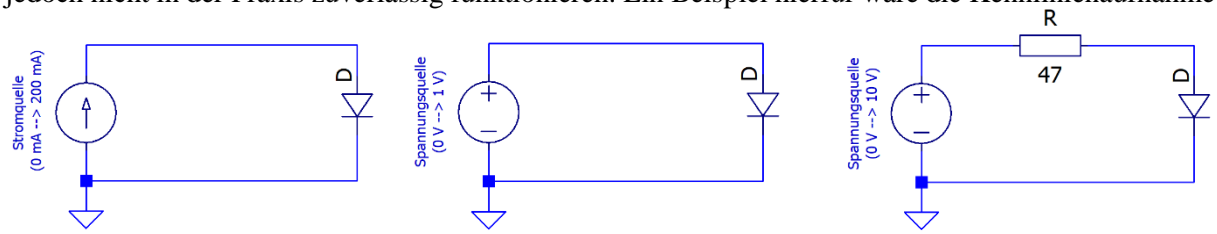

Alternativen bei der Kennlinienaufnahme. Die Variante Spannungsquelle ohne Vorwiderstand ist nicht praxistauglich.

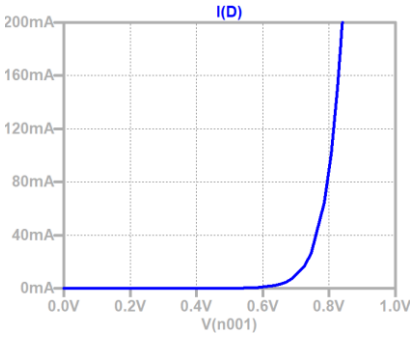

Diodenkennlinie als Simulationsergebnis.

Auch das Verständnis von Gleichrichterschaltungen lässt sich vorteilhaft durch Simulationen fördern. Insbesondere die Variation von Kennwerten – z. B. der Kapazität von Glättungskondensatoren – dient hier dem Erkenntnisgewinn.

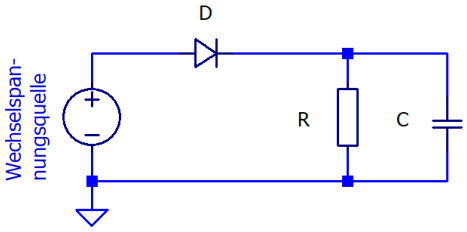

Einweggleichrichter mit Glättung: R = 100 Ω, C wird variiert, um Einfluss zu untersuchen.

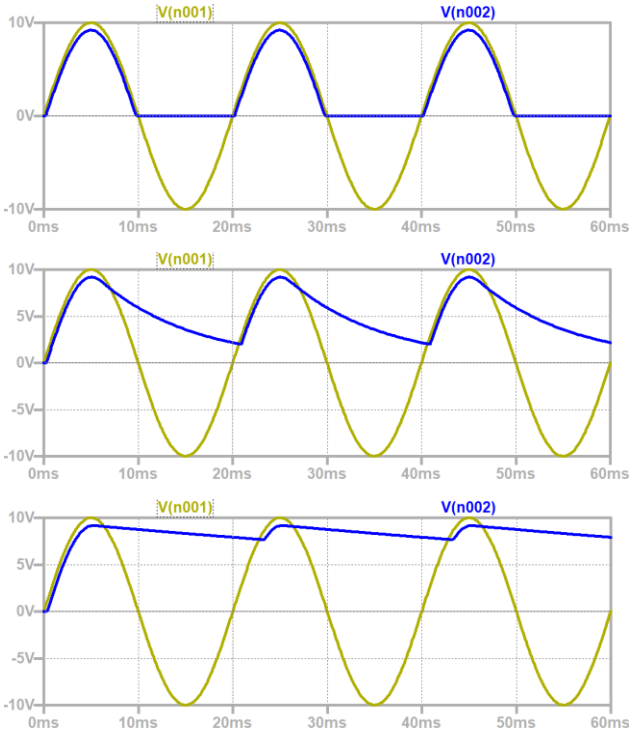

Simulationsergebnisse des Einweggleichrichters mit Glättung für C = 100 nF (oben), C = 100 µF (mitte) und C = 1000 µF (unten).

2.2 Weitere Beispiele und Querverbindungen zur Informatik

- Auf die aus dem Informatik-Pflichtmodul INF/BPE 13 (Simulation von elektronischen Schaltungen 1) vorhandenen Kenntnisse in Schaltungssimulation lässt sich innerhalb des Informatik-Wahlmoduls INF/BPE 36 (Simulation von elektronischen Schaltungen 2) zurückgreifen. Es können dort weitere Profilfachinhalte (Operationsverstärkerschaltungen, Wechselstromtechnik) mit den Methoden der Informatik bearbeitet bzw. vertieft werden.
- Aufbauend auf BPE 14 (Mechatronische Systeme II) und BPE 17 (Mechatronische Systeme III) können in den Jahrgangsstufen die Wahlmodule INF/BPE 43 (Grundlagen der SPS-Programmierung) und INF/PBE 44 (Erweiterte SPS-Programmierung) gewählt werden, in denen die Inhalte des Profilfachs auf einer Speicherprogrammierbaren Steuerung umgesetzt werden. Eine weitere Vertiefung und das Erstellen von Animationen zur Visualisierung komplexer steuerungstechnischer Abläufe kann in INF/BPE 45 (SPS-Programmierung mit strukturiertem Text) erfolgen.
- Vorteilhaft wäre, die Informatik-Pflichtmodule zum Thema Internetseiten (INF/BPE 2, 19, 20) und Datenbanken (INF/BPE 18) dazu zu nutzen, als roten Faden durch das Pflichtfach einen embedded Webserver aufzubauen, der zur Stärkung des Profilfachs Bestandteil eines vernetzten Steuerungssystems werden kann (INF/BPE 39, 40).
- Das im Kapitel 4.6 vorgestellte fächerübergreifende Projekt eines fahrbaren Roboters kann innerhalb des Informatik-Pflichtmoduls INF/BPE 12 (CAD 1) gezeichnet werden. Die Programmierung der Hardware kann innerhalb der Informatik-Wahlmodule INF/BPE 37, 38 (Hardwarenahes Programmieren 1, 2) erfolgen.

3 Umsetzungsbeispiele

3.1 Elektrotechnische Bauelemente – Transistor, PWM (BPE 2)

3.1.1 VERLAUFSPLAN/STOFFVERTEILUNG

Für die BPE2 sind im Bildungsplan 20 Unterrichtsstunden angegeben (davon 10 in Gruppenteilung im Laborunterricht). Diese Zeitangabe beinhaltet aber nur 5/8 der insgesamt für das Thema der BPE zur Verfügung stehenden Zeit, da hier – wie überall im Bildungsplan – ergänzend noch 2/8 der Zeit für den VIP-Bereich (**V**ertiefung, **i**ndividualisiertes Lernen und **P**rojektunterricht) und 1/8 für die Leistungsfeststellung hinzugerechnet werden müssen. In der Summe ergeben sich daraus 20·8/5 = 32 (16) Unterrichtsstunden. Der folgende Stoffverteilungsplan skizziert eine mögliche Umsetzung der Inhalte. Projekt- und Übungsphasen können an vielen Stellen eingefügt werden und die Leistungsfeststellung ist prinzipiell sowohl als reine Theorieklassenarbeit als auch als Laborklassenarbeit mit praktischen Messaufgaben möglich. Für die Umsetzung der BPE2 ideal wäre es, wenn der Theorieunterricht und der Laborunterricht eng verzahnt werden, im ständigen Wechsel aufeinander aufbauen und von der gleichen Lehrkraft unterrichtet werden.

DAUER	UNTERRICHTSPHASE, INHALT	MATERIAL, MEDIEN	ANGESTREBTES ERGEBNIS, ERWARTETES SCHÜLERVERHALTEN
	Einführung Diode, z. B. am Einstiegsbeispiel Verpolungsschutz, Spannungsabfall U_F an der Diode, Verlustleistung, weitere Anwendungen	Schaltplan: batteriebetriebenes Gerät mit Verpolungsschutzdiode, Demoversuch	Schaltsymbol zeichnen, Beschreibung des „Einbahnstraßenverhaltens“ für den Strom, Berechnung der Verluste
	optionaler Exkurs: interner Aufbau und Funktionsweise einer Halbleiterdiode	Erklärvideo oder Schülerpräsentation im Rahmen einer GFS	vereinfachte Erklärung von Aufbau und Funktionsweise, didaktisch stark reduziert
	Aufnahme der $I(U)$-Kennlinie einer Diode messtechnisch	Laborversuch evtl. Excel	Entwurf und Aufbau der Mess-Schaltung, Messwertaufnahme, Zeichnen der Kennlinie, evtl. Messwerttabelle + Diagramm in Excel
	Verlustleistungshyperbel Kenngrößen Halbleiterdiode	Datenblatt einer Halbleiterdiode	Einzeichnen der Verlustleistungshyperbel $I_{max}(U)$ für P = const. ins Diagramm der $I_F(U_F)$-Kennlinie, Bestimmung von $I_{F,max}$
	Gleichrichterschaltung E1U mit idealer/realer Diode B2U mit idealen/realen Dioden	PC/Tablets Schaltungssimulationsprogramm	Beschreibung der Funktionsweise, Zeichnen der Spannungsverläufe, Angabe des Strompfades für beide Halbwellen bei der B2U-Schaltung
	Einführung LED optional: Exkurs zur Entstehung der Lichtemission	Erklärvideo, Datenblatt/Kennlinie	Erklärung des Aufbaus und der Funktionsweise von LEDs
	Kennlinienaufnahme von verschiedenfarbigen LEDs	Laborversuch	Umgang mit Messgeräten, Auswertung in Excel
	LED-Betrieb an Stromquelle oder Spannungsquelle mit Vorwiderstand	Demoversuch	Erklärung, warum LEDs nicht direkt an Spannungsquellen betrieben werden
	Dimensionierung des Vorwiderstands	Datenblatt, Kennlinie	Berechnung des Vorwiderstands für vorgegebenen Strom

		Demoversuch mit Poti als Vorwiderstand	Bestimmung des Arbeitspunktes bei vorgegebenem Vorwiderstand Graphische und rechnerische Lösung
	Leistungsaufnahme der LED und Verlustleistung am Vorwiderstand, Grenzleistungshyperbel	Demoversuch Kennlinie	Bestimmung der Verlustleistung am Vorwiderstand rechnerisch und graphisch, Berechnung des Wirkungsgrads
	Pulsweitenmodulation: Dimmen der LED am PWM-Signal Kenngrößen PWM-Signal, Tastgrad	Demoversuch mit Funktionsgenerator Oszilloskop	Beschreibung der Kenngrößen des PWM-Signals, Messen des Tastgrads mit dem Oszilloskop
	Arithmetischer Mittelwert und Effektivwert des PWM-Signals	Demoversuch 1x Glühlampe an var. Gleichspannung, 1x Glühlampe an PWM-Signal	Berechnung des arithmetischen Mittelwerts und Effektivwerts bei variablem Tastgrad, mittlere umgesetzte Leistung Wirkungsgrad
	optional: DC-Motor am PWM-Signal	Demoversuch	Steuerung der Drehzahl über den Tastgrad
	Einführung Transistor als leistungselektronischer Schalter für den PWM-Betrieb größerer Lasten	Demoversuch	Erkenntnis, dass ein größerer Laststrom über einen kleinen Steuerstrom gesteuert werden kann
	Schaltzeichen, Aufbau und Funktionsweise des NPN-Bipolartransistors, Wasserkanalmodell	Erklärvideo oder Leittext oder Schülerpräsentation im Rahmen einer GFS	grundsätzliche Funktionsweise des NPN-Transistors beschreiben
	einfache Transistor-Grundschaltung mit Steuer- und Arbeitsstromkreis	Schülerversuch Transistor + Glühlampe	Messung des Spannungsabfalls am Transistor, Bestimmung der Verluste
	reales Schaltverhalten des Transistors, $U_{CE,sat}$, Verluste in Steuer- und Arbeitsstromkreis, Berechnung der Verlustleistung, Wirkungsgrad	Schaltungssimulation	Simulation des Spannungsabfalls U_{CE} am Transistor in Abhängigkeit vom Kollektorstrom
	MOSFET als Alternative zum NPN-Transistor: Schaltzeichen, Aufbau, Funktionsweise, Wasserkanalmodell Unterschiede zum Bipolartransistor		Funktionsweise beschreiben Unterschiede erläutern
	Einfache MOSFET-Grundschaltung, Betrieb einer LED im Arbeitsstromkreis	Schülerversuch	Funktionsweise des MOSFETS beschreiben, Steuerstromkreis über Hautwiderstand schließen
	Vergleich NPN-Transistor und MOSFET: Verlustleistung, Wirkungsgrad bei PWM-Betrieb einer LED mit Transistor abschließende Leistungsbetrachtung und Vergleich mit Vorwiderstand	Demoversuch oder Schülerversuch (evtl. auch als Projekt)	Berechnung und Vergleich der Verlustleistungen und Wirkungsgrade Vorwiderstand – NPN-Transistor – MOSFET

3.1.2 FACHLICHE HINWEISE

Das Prinzip der **Pulsweitenmodulation (PWM)**, oft auch als Pulsbreitensteuerung (PBS) bezeichnet, hat heutzutage universelle Verbreitung in vielen Bereichen der Elektrotechnik gefunden. In Zeiten gestiegenen Umweltbewusstseins wird mehr denn je auf **Energieeffizienz** und ressourcenschonenden Umgang mit Energie geachtet, wobei gleichzeitig die Digitalisierung und Automatisierung immer neue Lebensbereiche erfasst. Bei der Bereitstellung und Steuerung der Energieversorgung von Geräten und Systemen kommen zunehmend ausgefeiltere Konzepte der Stromrichtertechnik zum Einsatz, deren Basis häufig die Pulsweitenmodulation oder verwandte Verfahren (z. B. Pulspaketsteuerung, Phasen-An- und Abschnitt-Steuerung) darstellen. Zentraler Gesichtspunkt ist dabei die Minimierung der Verlustleistung bei allen Varianten der Stromrichtertechnik. Diese **Leistungsbetrachtung** ist daher der Kern der Bildungsplaneinheit BPE 2.2 und sollte als **Ausgangspunkt und Motivation** für die zu behandelnden Inhalte in den Vordergrund gestellt werden.

Zur technischen Umsetzung der PWM sind **schnelle und verlustarme elektronische Schalter** erforderlich. Hier hat sich neben dem **Bipolartransistor** schon seit vielen Jahren der Feldeffekttransistor als hervorragende Alternative im niedrigen bis mittleren Leistungsbereich etabliert. Intension des neuen Bildungsplans ist es daher, dem zunehmenden Einsatz von **MOSFETs** entsprechend Rechnung zu tragen und die Gemeinsamkeiten und Unterschiede sowie die Vor- und Nachteile der beiden Transistorarten vergleichend darzustellen. Dabei sollen auch Aspekte des praktischen Einsatzes nicht zu kurz kommen, während Details zur Halbleiterphysik, zum internen Aufbau und zur Funktionsweise auf mikroskopischer Ebene (Dotierung, Majoritäts- und Minoritätsladungsträger, Energieniveaus, Bandabstand, Schichtaufbau, Raumladungszone, Anreicherung etc.) nicht unbedingt thematisiert werden müssen. Vorgesehen ist eher ein didaktisch stark reduzierter Ansatz, bei dem die Eigenschaften und das Verhalten der Transistoren makroskopisch anhand von einfachen Kenngrößen betrachtet werden. Mit Blick auf die Anwendung für die Pulsweitenmodulation beschränken sich die Betrachtungen jedoch ausschließlich auf den **reinen Schaltbetrieb** mit den beiden (nichtidealen) Zuständen „gesperrt“ und „voll durchgesteuert“. Jeglicher Einsatz im linearen Verstärkerbetrieb oder die detaillierte Berechnung von Stromverstärkungs- oder Übersteuerungsfaktoren bleiben dagegen komplett außen vor.

3.1.3 METHODISCH-DIDAKTISCHE HINWEISE

Dank der hohen Praxisnähe der Inhalte in der Bildungsplaneinheit BPE2, bietet es sich hier an, das Spektrum an methodischen Möglichkeiten breit auszuschöpfen. Neben kurzen einführenden Phasen zu den theoretischen Inhalten, können viele schüleraktive Phasen mit praktischen Schaltungs- und Messaufbauten eingeplant werden, da die Schaltungen noch relativ klein und überschaubar bleiben und von geringerer Komplexität sind. Als Bindeglied zwischen Theorie und Praxis können digitale Medien in Form von kurzen, im Internet in großer Fülle vorhandenen Erklärvideos oder Videos mit Versuchsanleitungen sowie einfache Schaltungssimulationen eingesetzt werden. So kann die $I(U)$-Kennlinie einer LED nicht nur messtechnisch ermittelt, sondern auch leicht im Rahmen einer Schaltungssimulation dargestellt und Arbeitspunkte abgelesen werden. Auch die Darstellung der Wirkungsweise von Gleichrich-

terschaltungen oder die Veranschaulichung der Kenngrößen eines PWM-Signals ist sowohl messtechnisch mit dem Oszilloskop als auch rechnerisch mithilfe einfacher Simulationsprogramme (LT-Spice, PSpice, Multisim, Everycircuit etc.) gut möglich und unterstützt das Begreifen elementarer technischer Zusammenhänge. Die Funktionsweise von Transistoren kann in Schülerversuchen mit einfachsten Grundschaltungen erfahrbar gemacht werden. Die praktische Erkenntnis, dass beim Feldeffekttransistor bereits ein Schließen des Steuerstromkreises mit dem Finger (hoher Hautwiderstand) ausreichend ist, um das Gate mit Ladungsträgern zu befüllen und den Transistor durchzusteuern, dürfte allemal nachhaltiger sein, als lange theoretische Betrachtungen zum internen Aufbau des MOSFETs.

3.1.4 ARBEITSMATERIALIEN/AUFGABEN

VERLUSTLEISTUNG AN EINEM VORWIDERSTAND

Ausgangspunkt und Motivation für die Einführung der Pulsweitenmodulation ist die Betrachtung der Verlustleistung an einem Vorwiderstand. Dies kann z. B. an einem LED-Modul zu Beleuchtungszwecken thematisiert werden.

Aufgabe 1:

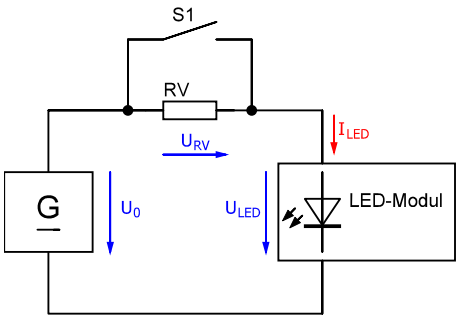

Für die Innenraumbeleuchtung in einem Pkw kommt eine LED-Modul mit 12 V / 500 mA zum Einsatz. Um bei einer Nachtfahrt den Fahrer oder andere Verkehrsteilnehmer nicht zu blenden, soll das LED-Modul auf die **halbe reguläre Leistung** gedimmt werden. Hierfür wird zunächst ein einfacher Vorwiderstand R_V eingesetzt und das LED-Modul wird vereinfachend als Ersatzwiderstand mit $R_{LED} = 24\ \Omega$ modelliert. Berechnen Sie den erforderlichen Wert von R_V sowie die im R_V umgesetzte Verlustleistung P_{RV}. Die Spannung im Pkw-Bordnetz beträgt 12 V.

S1 geschlossen
LED-Modul leuchtet mit voller Helligkeit

$P_{LED} = P_{max}$

S1 offen
LED-Modul leuchtet mit reduzierter Helligkeit
$P'_{LED} = \frac{1}{2} P_{max}$

S1 geschlossen: $P_{LED} = P_{max} = \frac{U_{LED}^2}{R_{LED}} = \frac{(12\ \mathrm{V})^2}{24\ \Omega} = 6\ W$

S1 offen: $P'_{LED} = \frac{1}{2} \cdot P_{max} = \frac{U'^2_{LED}}{R_{LED}} = 3\ W$

$\Rightarrow\ U'_{LED} = \sqrt{P'_{LED} \cdot R_{LED}} = \sqrt{3\ \mathrm{W} \cdot 24\ \Omega} = 8{,}49\ V$

$U_{RV} = \mathrm{U_0} - \mathrm{U_{LED}} = 12\ \mathrm{V} - 8{,}49\ \mathrm{V} = 3{,}51\ \mathrm{V}$

$I_{LED} = \frac{P'_{LED}}{U'_{LED}} = \frac{3\ \mathrm{W}}{8{,}49\ \mathrm{V}} = 0{,}353\ A = I_{RV} \Rightarrow R_V = \frac{U_{RV}}{I_{RV}} = \frac{3{,}51\ V}{0{,}353\ A} = 9{,}94\ \Omega$

$P_{RV} = U_{RV} \cdot I_{RV} = 3{,}51\ V \cdot 0{,}353\ A = 1{,}24\ W$

Wenn nur die Verluste im Vorwiderstand R_V betrachtet werden, dann gilt für den Wirkungsgrad bei gedimmter Beleuchtung: $\eta = \frac{P'_{LED}}{P'_{LED} + P_{RV}} = \frac{3\ W}{3W + 1{,}24\ W} = 0{,}71 \triangleq 70{,}7\ \%$

⇨ ca. 30 % der zugeführten Leistung gehen als Wärmeverluste im Vorwiderstand R_V verloren.

LÖSUNGSANSATZ ZUR VERRINGERUNG DER VERLUSTE: PULSWEITENMODULATION (PWM)

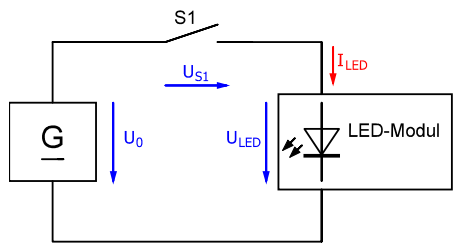

Weglassen des Vorwiderstand R_V und stattdessen periodischer Schaltbetrieb von S_1: Wenn S_1 in schneller Folge abwechselnd die Hälfte der Zeit geschlossen wird ($P_{LED} = P_{max}$) und die andere Hälfte der Zeit offen bleibt ($P_{LED} = 0$), wird im Mittel auch nur die halbe Leistung im LED-Modul umgesetzt:

$\overline{P_{LED}} = \frac{1}{2} \cdot P_{max} + \frac{1}{2} \cdot 0\,W = \frac{1}{2} \cdot P_{max}$

S1 geschlossen
LED-Modul leuchtet mit voller Helligkeit:

$P_{LED} = P_{max}$

S1 offen
LED-Modul leuchtet nicht: $P'_{LED} = 0\,W$

Wenn der Schalter S_1 als ideal und verlustfrei angenommen wird, dann gilt:

S1 geschlossen: $U_{S1} = 0$ ⇨ $U_{LED} = U_0$ ⇨ $P_{LED} = P_{max}$

⇨ kein Spannungsabfall an S_1 ⇨ keine Verlustleistung an S_1

⇨ volle Spannung bzw. Leistung an der LED

S1 offen: $U_{S1} = U_0$ ⇨ $I_{LED} = 0, U_{LED} = 0$ ⇨ $P_{LED} = 0$

⇨ kein Strom durch S_1 ⇨ keine Verlustleistung an S_1

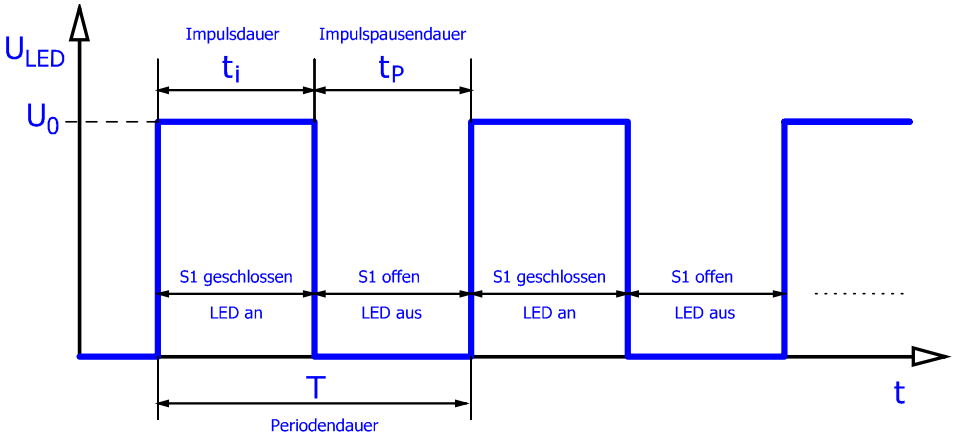

Spannungsverlauf an der LED:

Die LED wird abwechselnd ein- und ausgeschaltet. Bei niedriger Frequenz $f = 1/T$ würde die LED blinken. Wird die Frequenz jedoch ausreichend hoch gewählt ($f \geq 100\,Hz$) ist das Blinken mit dem menschlichen Auge nicht mehr erkennbar. Stattdessen nimmt man eine mittlere Helligkeit wahr. Ähnlich verhält es sich bei anderen Verbrauchern, die an einem PWM-Signal betrieben werden: Bei Glühlampen kann sich bei ausreichend hoher Frequenz der Glühdraht nicht so schnell erwärmen und wieder abkühlen, sodass hier gar kein Blinken auftritt, sondern es zu einer praktisch konstanten Erwärmung des Drahtes entsprechend des zeitlichen **Mittelwerts der umgesetzten Leistung** kommt und damit zu einem Leuchten mit konstanter Helligkeit.

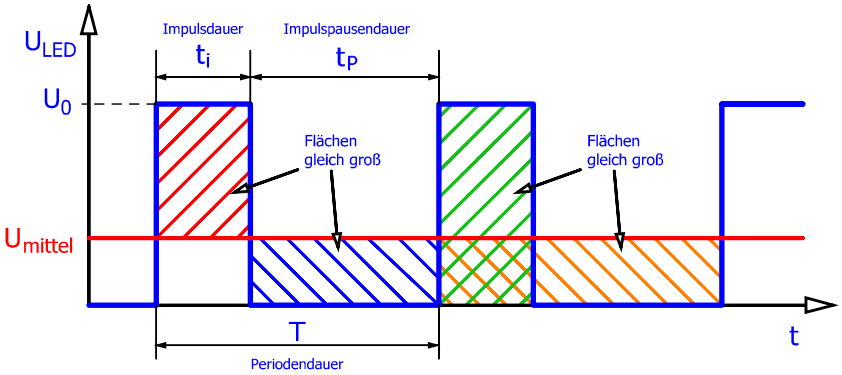

Beim periodischen Öffnen und Schließen des Schalters S_1 ergibt sich ein weiterer Freiheitsgrad, der technisch gezielt genutzt werden kann. Einschaltdauer t_i und die Ausschaltdauer t_p müssen nicht zwingend gleich groß sein. Vielmehr kann die Einschaltdauer t_i (= Impulsdauer, Pulsweite) bei gleichzeitig konstanter Periodendauer T beliebig im Bereich $t_i = 0 \ldots$ T variiert werden. Daher spricht man in diesem Zusammenhang von Pulsweitenmodulation. Damit kann dann die Helligkeit einer angeschlossenen LED oder Glühlampe stufenlos verändert werden:

Tastgrad des PWM-Signals: $g = \frac{t_i}{T} = \frac{t_i}{t_i + t_p}$

Der **arithmetische Mittelwert** des PWM-Signals lässt sich durch eine Flächenbetrachtung bestimmen: Die grün schraffierte Fläche (unter dem Puls) ist gleich groß, wie die orange schraffierte Fläche unter dem Mittelwert:

grün schraffierte Fläche: $A_{grün} = Höhe \cdot Breite = U_0 \cdot t_i$

orange schraffierte Fläche: $A_{orange} = Höhe \cdot Breite = U_{mittel} \cdot T$

Flächenvergleich: $A_{grün} = A_{orange} \Rightarrow U_0 \cdot t_i = U_{mittel} \cdot T$

$\Rightarrow U_{Mittel} = \frac{t_i}{T} \cdot U_0 = g \cdot U_0$

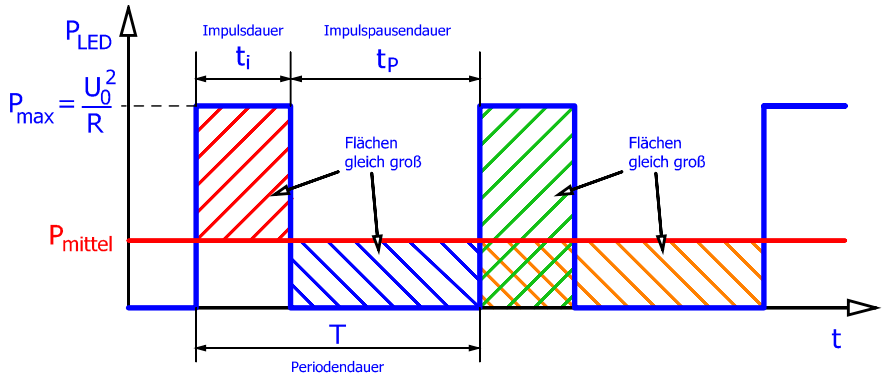

Dabei muss beachtet werden, dass U_{Mittel} der arithmetische Mittelwert der Spannung ist und nicht der Effektivwert! Der **Effektivwert** ergibt sich aus einer Betrachtung der Leistungen. Wegen $P = \frac{U^2}{R}$ gilt:

$P_{mittel} = g \cdot P_{max} = g \cdot \frac{U_0^2}{R}$

Der Effektivwert des PWM-Signals $U_{PWM,eff}$ entspricht dem Wert einer konstanten Gleichspannung U_{DC}, die am gleichen Verbraucher (z. B. baugleiche Glühlampen E1 und E2) die gleiche Leistung umsetzten würde: $U_{PWM,eff} = U_{DC}$

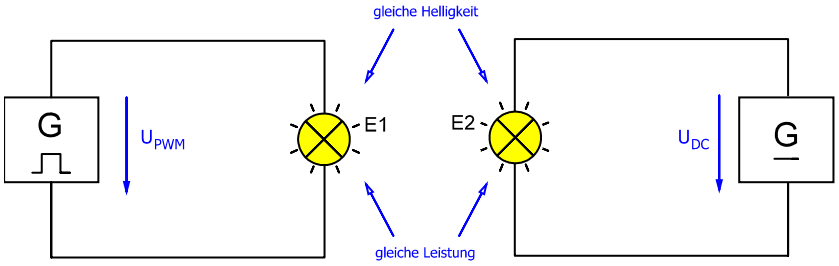

Versuchsanordnung:

$$P_{PWM,mittel} = P_{DC}$$

$$g \cdot \frac{U_0^2}{R} = \frac{U_{DC}^2}{R} = \frac{U_{PWM,eff}^2}{R}$$

$$\Rightarrow U_{PWM,eff} = \sqrt{g} \cdot U_0$$

Für den Scheitelfaktor (Crest-Faktor) F_C des PWM-Signals gilt folglich: $F_C = \frac{\hat{U}}{U_{eff}} = \frac{1}{\sqrt{g}} = \sqrt{\frac{T}{t_i}}$

Der Tastgrad g, der häufig auch in Prozent angegeben wird $g = \frac{t_i}{T} \cdot 100\ \%$, beschreibt also einerseits den Zusammenhang zwischen der Pulsspannung U_0 und dem arithmetischen Mittelwert der Spannung, andererseits aber auch das Verhältnis zwischen der mittleren Leistung P_{mittel} und der Maximalleistung $P_{max} = \frac{U_0^2}{R}$ während der Pulses:

$$U_{mittel} = g \cdot U_0$$

$$P_{mittel} = g \cdot P_{max}$$

Bei einer LED oder Glühlampe beschreibt der Tastgrad also den Prozentsatz von der maximalen Leistung, mit der sie jeweils betrieben werden.

Dieser Zusammenhang zwischen Tastgrad und Leistung gilt im Prinzip für alle Verbraucher. Bei einem Gleichstrommotor ist die abgegebene, mechanische Leistung beispielsweise $P_{mech} = 2\pi n \cdot M$. Solange das Lastmoment M konstant ist, sind Leistung P_{mech} und Drehzahl n folglich proportional zueinander, d. h. hier ändert sich die Drehzahl proportional zum gewählten Tastgrad. Bei ausreichend hoher Frequenz f des PWM-Signals stellt sich am Motor wegen der Massenträgheit eine konstante, zum Tastgrad g proportionale Drehzahl ein.

Mit einem idealen, verlustlosen Schalter S_1 kann also die Helligkeit bzw. Leistung des LED-Moduls stufenlos und ohne weitere Verlustleistung gesteuert werden.

Im Vergleich zur Lösung mit Vorwiderstand R_V (vgl. Aufgaben 1) ist hier also theoretisch ein Wirkungsgrad von $\eta = 100\ \%$ möglich. In der Praxis sind die verwendeten Schalter nicht völlig verlustfrei, es lassen sich aber dennoch deutlich höhere Wirkungsgrade erzielen, als bei der Lösung mit Vorwiderstand.

Aufgabe 2: Eine Glühlampe (Bemessungsgrößen 12 V / 500 mA) wird an einer gepulsten Spannung von $U_0 = 15\,V$ betrieben. Der Tastgrad ist zunächst auf $g_1 = 25\,\%$ eingestellt und die Impulsdauer beträgt $t_{i1} = 125\,\mu s$.

1. Wie groß ist die Bemessungsleistung P_{max} der Glühlampe, also die umgesetzte Leistung, wenn diese an einer konstanten Gleichspannung von 12 V betrieben würde?
   $P_{max} = U_{max} \cdot I_{max} = 12\,V \cdot 0{,}5\,A = 6\,W$
2. Berechnen Sie die Frequenz f_1 und die Periodendauer T_1 des PWM-Signals.
   $g_1 = \frac{t_{i1}}{T_1} \quad \Rightarrow T_1 = \frac{t_{i1}}{g_1} = \frac{125\,\mu s}{0{,}25} = 500\,\mu s \quad \Rightarrow f_1 = \frac{1}{T_1} = \frac{1}{500\,\mu s} = 2\,kHz$
3. Geben Sie den arithmetischen Mittelwert $U_{mittel1}$ und den Effektivwert U_{eff1} der PWM-Spannung an der Glühlampe an.
   $U_{mittel1} = g_1 \cdot U_0 = 0{,}25 \cdot 15\,V = 3{,}75\,V$
   $U_{eff1} = \sqrt{g_1} \cdot U_0 = \sqrt{0{,}25} \cdot 15\,V = 7{,}5\,V$
4. Welche Leistung P_1 wird an der Glühlampe umgesetzt?
   $R = \frac{U}{I} = \frac{12\,V}{0{,}5\,A} = 24\,\Omega\,, \quad P_1 = \frac{U_{eff1}^2}{R} = \frac{(7{,}5\,V)^2}{24\,\Omega} = 2{,}34\,W$
5. Auf welchen Wert g_2 darf der Tastgrad höchstens eingestellt werden, damit die Glühlampe im Mittel nicht überlastet wird?
   $U_0 = 15\,V$: für $g = 100\,\%$ wäre $P(15V) = \frac{U_0^2}{R} = \frac{(15\,V)^2}{24\,\Omega} = 9{,}375$ W.
   Bemessungsleistung $P_{max} = 6\,W$ (vgl. Teilaufgabe 1)
   $\Rightarrow P_{max} = g_2 \cdot P(15\,V) \Rightarrow g_2 = \frac{P_{max}}{P(15\,V)} = \frac{6\,\text{W}}{9{,}375\,W} = 0{,}64 \triangleq 64\,\%$
   alternativ kann auch über die Bemessungsspannung gerechnet werden: $U_{eff,max} = 12\,V$
   $U_{eff,max} = \sqrt{g} \cdot U_0 \Rightarrow g = \left[\frac{U_{eff,max}}{U_0}\right]^2 = \left[\frac{12\,\text{V}}{15\,V}\right]^2 = 0{,}64 \triangleq 64\,\%$
6. Beurteilen Sie, ob die Glühlampe durch die erhöhte Spannung von $U_0 = 15\,V > 12\,V$ überlastet wird, wenn der Tastgrad g höchstes bis zu Werten von 60 % eingestellt wird.
   Nein, keine Überlastung, da die mittlere Verlustleistung kleiner bleibt, als die Bemessungsleistung von 6 W. Solange die Frequenz f nicht zu niedrig gewählt wurde, spielt wegen der trägen thermischen Vorgänge in der Glühlampe die kurzzeitige Spitzenleistung von 9,375 W (ca. 156 % der Bemessungsleistung) keine Rolle.

MÖGLICHKEITEN ZUR VERTIEFUNG

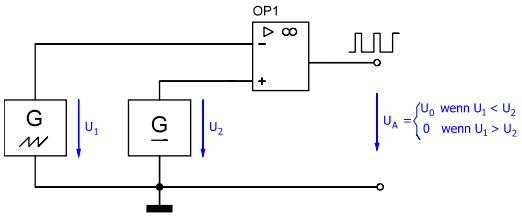

Zur Veranschaulichung bzw. Vertiefung kann hier noch die Erzeugung eines PWM-Signals betrachtet werden. Ein PWM-Signal mit stufenlos einstellbarem Tastgrad lässt sich z. B. mithilfe eines Spannungskomparators erzeugen, an dessen einem Eingang man eine Sägezahnspannung mit der Frequenz des gewünschten PWM-Signals anlegt und an dessen anderem Eingang eine variabel einstellbare Gleichspannung anliegt:

Wenn U_2 stufenlos zwischen 0 V und dem Scheitelwert der (unipolaren) Sägezahnspannung Û variiert wird, lassen sich beim PWM-Ausgangssignal U_A Tastgrade g zwischen 0 % und 100 % einstellen. Dies kann entweder im realen Versuch mit einem Funktionsgenerator, einer Gleichspannungsquelle und einer OP-Komparator-Schaltung oder mithilfe einer Schaltungssimulation nachvollzogen werden. Auch in Excel lässt sich dieses Prinzip des Spannungsvergleichs relativ einfach darstellen:

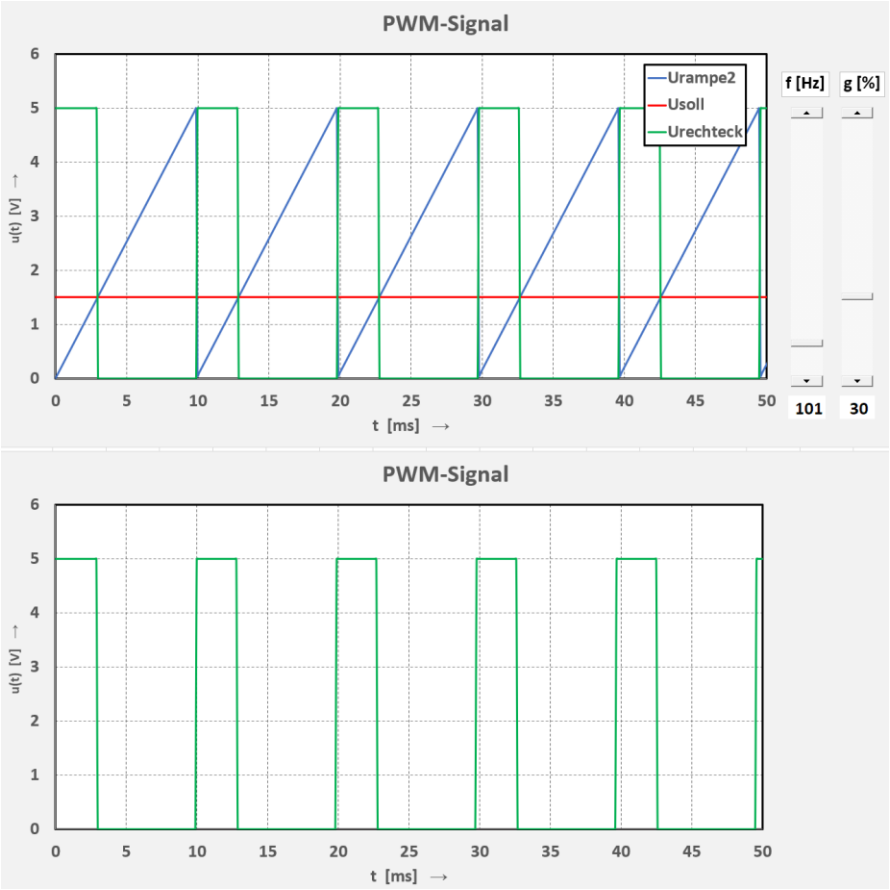

Auch in einem Mikrocontroller geschieht die PWM-Signalerzeugung nach diesem Prinzip: Statt des Sägezahnsignals wird hier intern ein Zähler gestartet, der z. B. mit konstanter, taktabhängiger Zählgeschwindigkeit von null aus aufwärts zählt. Solange der Zählerstand kleiner ist, als ein vorgegebener Wert, wird an einem Ausgang des Controllers ein H-Signal ausgegeben. Sobald der vorgegebene Wert vom Zähler überschritten wird, löst dies einen Interrupt (ereignisaktiviertes Unterprogramm) aus, der den Controller-Ausgang auf L-Pegel legt, bis der Zähler seinen Maximalwert erreicht hat. Danach wird der Ausgang wieder auf H-Pegel umgeschaltet und der Vorgang beginnt von Neuem. Die Vorgabe des Zählerstands für das Auslösen des Interrupts kann dabei auf zwei verschiedenen Wegen erfolgen. Er wird entweder im Programm fest vorgegeben (⇨ fester Tastgrad), oder über ein als Spannungsteiler fungierendes Poti am AD-Wandler-Eingang geliefert (⇨ Tastgrad über Poti extern einstellbar).

In der Praxis kann zum Hin- und Herschalten des PWM-Signals natürlich kein mechanischer Schalter verwendet werden (viel zu langsam bzw. hoher Verschleiß). Stattdessen kommen elektronische Schalter in Form von Transistoren zum Einsatz, die mithilfe des PWM-Signals angesteuert werden. Daher werden im Rahmen der BPE 2.2 der NPN-Bipolartransistor und der N-Kanal-MOSFET vor dem Hintergrund dieser PWM-Anwendung eingeführt.

TRANSISTOR ALS SCHALTER

Die Funktionsweise eines Transistors kann zunächst einmal sehr anschaulich an einem Wasserschleusenmodell dargestellt werden, bei dem sich viele Analogien ergeben. Aufgabe des Schleusentors ist die Steuerung der Wassermenge, die im Hauptkanal fließen soll.

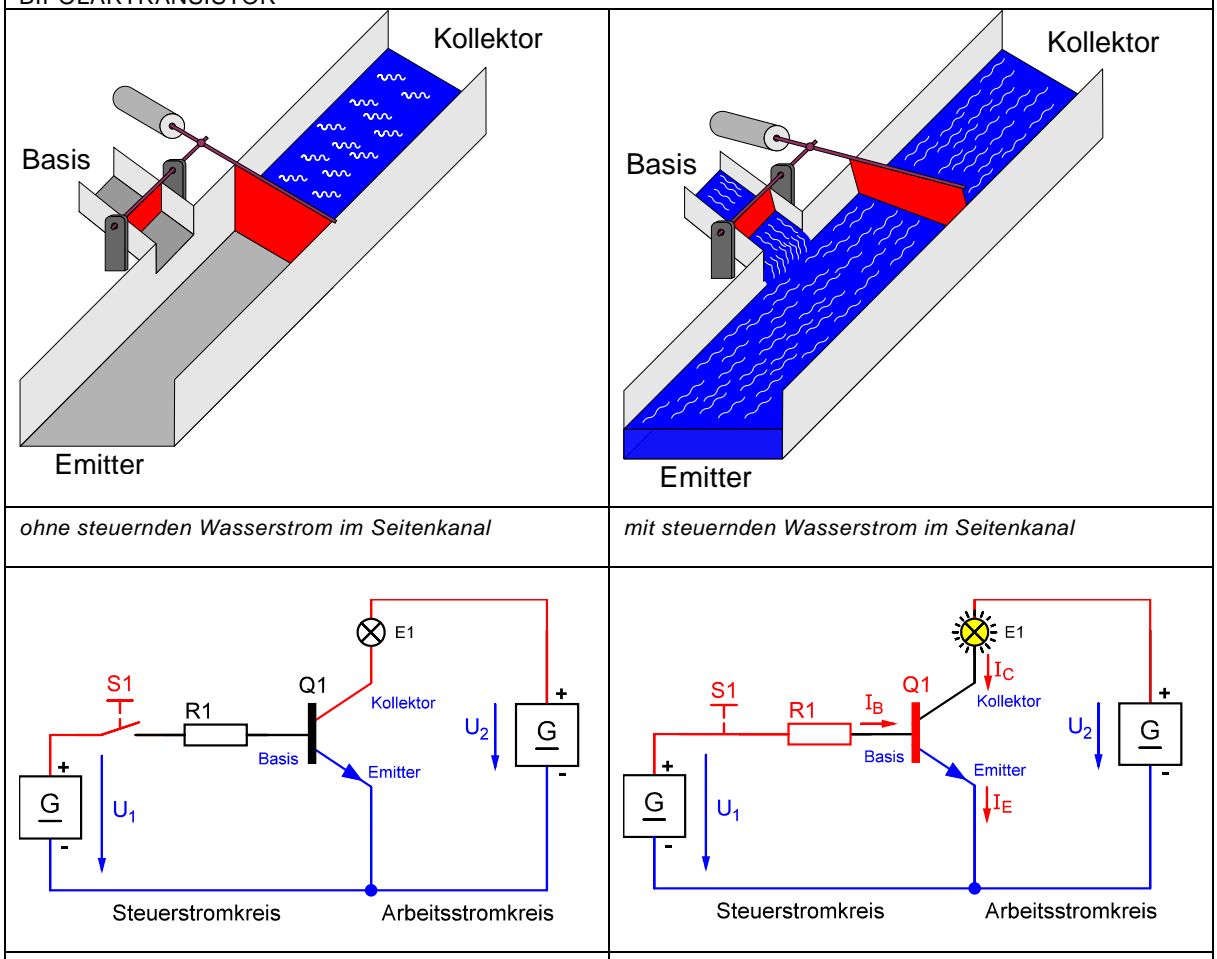

BIPOLARTRANSISTOR

ohne steuernden Wasserstrom im Seitenkanal

mit steuernden Wasserstrom im Seitenkanal

S1 offen: kein Strom im Steuerstromkreis ⇨ Transistor bleibt gesperrt

S1 geschlossen: Steuerstrom I_B ermöglicht einen Strom I_C im Arbeitsstromkreis

Als Ausgangszustand wird ein vollständig geschlossenes Schleusentor angenommen, wie im linken Bild dargestellt. Dies entspricht beim Transistor dem gesperrten Zustand, in dem kein Strom im Arbeitsstromkreis fließen kann.

Beim Wasserkanalmodell für den **Bipolartransistor** erfolgt die Steuerung des Hauptschleusentors über eine Durchflussklappe am „Basis"-Steuerkanal. Fließt im Steuerkanal kein Wasser, so ist die mit dem Hauptschleusentor mechanisch gekoppelte Durchflussklappe vollständig geschlossen und das über ein Gegengewicht austarierte Hauptschleusentor bleibt geschlossen. Entsprechend bleibt der Bipolartransistor auf seiner Kollektor-Emitter-Strecke im Hauptstromkreis gesperrt, solange im Steuerstromkreis kein Strom fließt.

Wird nun aber in den kleinen Seitenkanal Wasser eingeleitet, wie im rechten Bild zu sehen, so betätigt dieses die Durchflussklappe, sodass die Klappe über die mechanische Kopplung das Hauptschleusentor

etwas öffnet und im Hauptkanal Wasser fließen kann. Wegen der Austarierung über das Gegengewicht reicht bereits ein relativ kleiner Wasserstrom im „Basis“-Kanal, um das Hauptschleusentor so weit zu öffnen, dass dort eine erheblich größere Wassermenge fließen kann. Die Wassermenge im „Basis“-Kanal bestimmt den Verstellwinkel der Durchflussklappe und damit die Öffnung des Hauptschleusentores bzw. die im Hauptkanal fließende Wassermenge, sodass über die Höhe des Wasserstroms im „Basis“-Kanal der Wasserstrom im Hauptkanal im Prinzip stufenlos gesteuert werden kann.

Die Analogie zur Transistorschaltung besteht nun darin, dass der bei geschlossenem Kontakt S1 fließende Basisstrom I_B den Transistor so weit „öffnet“, (also leitfähig macht), dass im Arbeitsstromkreis ein Kollektorstrom I_C fließen kann. Die Höhe des steuernden Basisstroms I_B bestimmt dabei die Höhe des (deutlich größeren) Kollektorstroms I_C im Arbeitsstromkreis. Und so wie das Hauptschleusentor je nach Öffnungswinkel den Wasserstrom im Hauptkanal mehr oder weniger stark begrenzt, so steuert der Basisstrom beim Transistor dessen Leitfähigkeit zwischen Kollektor und Emitter und begrenzt dadurch den Arbeitsstrom. Der Transistor stellt also im Arbeitsstromkreis im Prinzip einen Widerstand dar (**trans**fer res**istor**), der mit steigendem Basisstrom immer kleiner wird, sodass der Kollektorstrom I_C steigt und der Spannungsabfall zwischen Kollektor und Emitter immer kleiner wird und somit die Spannung an dem in Reihe geschalteten Verbraucher (hier die Glühlampe E1) steigt. Die im Verbraucher umgesetzte Leistung (und damit hier die Helligkeit der Glühlampe E1) kann damit stufenlos gesteuert werden. Dieser Anwendungsfall als „stromgesteuerter Widerstand“ ist für das grundlegende Verständnis der Funktionsweise des Transistors wichtig und sollte daher im Unterricht kurz erklärt werden. Eine vertiefte Betrachtung ist jedoch nicht vorgesehen. Beim reinen Schalterbetrieb des Transistors beschränkt man die Ansteuerung auf die beiden Extremzustände:

	WASSERKANALMODELL		TRANSISTOR
A	**kein Wasserstrom im Seitenkanal** ⇨ Durchflussklappe geschlossen ⇨ Hauptschleusentor vollständig geschlossen ⇨ kein Wasserfluss im Hauptkanal		**kein Basisstrom I_B im Steuerstromkreis** ⇨ Transistor vollständig gesperrt ⇨ kein Strom I_C im Arbeitsstromkreis ⇨ **Transistor verhält sich wie ein geöffneter Schalter**
B	**sehr hoher Wasserstrom im Seitenkanal** ⇨ Durchflussklappe weit geöffnet ⇨ Hauptschleusentor so weit wie möglich geöffnet ⇨ maximaler Wasserfluss im Hauptkanal		**großer Basisstrom I_B im Steuerstromkreis** ⇨ große Leitfähigkeit bzw. kleiner Widerstand der Kollektor-Emitter-Strecke ⇨ Transistor steuert so weit wie möglich durch ⇨ maximaler Stromfluss I_C im Arbeitsstromkreis ⇨ **Transistor verhält sich wie ein geschlossener Schalter**

In der Praxis stellt der Transistor jedoch keinen idealen Schalter dar. Während der gesperrte Transistor („Schalter geöffnet“) tatsächlich sehr hochohmig ist, sodass der verbleibende Kollektorstrom I_C vernachlässigt werden kann, wird der Transistor im voll durchgesteuerten Zustand (maximaler Steuerstrom,

„Schalter geschlossen“) nicht vollständig leitfähig. Es verbleibt immer ein kleiner Restspannungsabfall zwischen Kollektor und Emitter, der als Kollektor-Emitter-Sättigungsspannung $U_{CE,sat}$ bezeichnet wird.

Schaltzustand A:

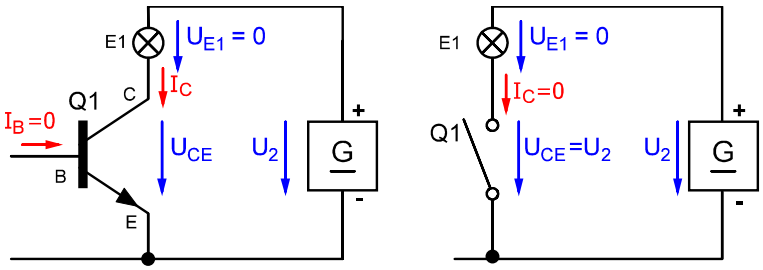

Transistor gesperrt Schalter geöffnet

Schaltzustand B:

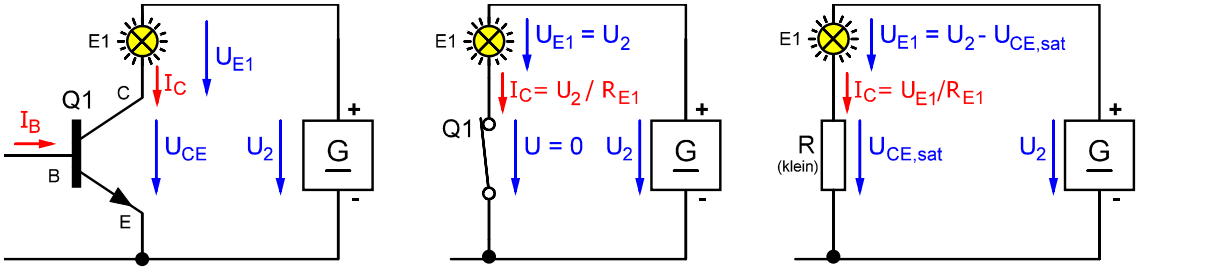

Transistor voll durchgesteuert ideal: Schalter geschlossen real: Restspannungsabfall am Transistor

Je nach Transistortyp beträgt $U_{CE,sat}$ zwischen 0,1 V (Kleinsignaltransistoren) und 1 … 2 V (Leistungstransistoren für hohe Ströme). Durch den Restspannungsabfall $U_{CE,sat}$ im durchgesteuerten Zustand entsteht am Transistor vor allem bei höheren Strömen eine nennenswerte Verlustleistung

$$P_V = U_{CE,sat} \cdot I_C \ ,$$

die je nach Höhe des Stroms von einer deutlichen Erwärmung bis hin zu einer thermischen Zerstörung des Transistors führen kann. Bei Annahme einer konstanten Sättigungsspannung $U_{CE,sat}$ sind die Verluste im Transistor also **proportional** zum Strom.

Als leistungsfähige Alternative zum Bipolartransistor haben sich heutzutage für viele Anwendungen **Feldeffekttransistoren** etabliert. Sie bieten den Vorteil, dass sie im durchgesteuerten Zustand (bei nicht zu hohen Strömen) deutlich niedrigere Verluste verursachen. Der wesentliche Unterschied zum Bipolartransistor besteht darin, dass die Steuerung des Stromes im Arbeitsstromkreis nicht durch einen Steuerstrom (Basisstrom) erfolgt, sondern nur durch Anlegen einer Spannung zwischen dem als **Gate** bezeichneten Steueranschluss und dem Source-Anschluss. Die in der Praxis am häufigsten eingesetzte Feldeffekttransistorvariante ist der N-Kanal-MOSFET. Seine Funktionsweise kann auch hier mithilfe eines angepassten Wasserschleusenmodells visualisiert werden:

MOSFET

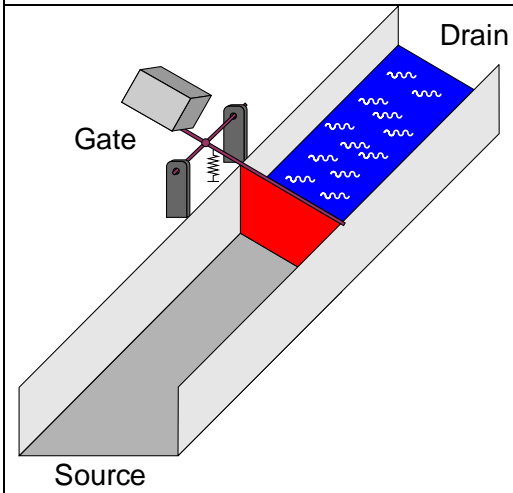

ohne Spannung (bzw. Ladung) am Gate

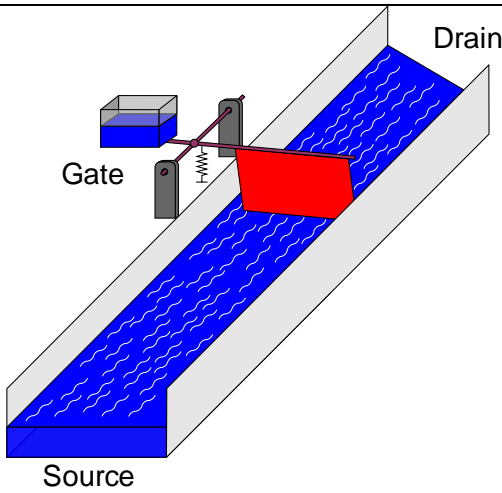

mit steuernder Spannung bzw. mit Ladung als „Gegengewicht“ zum Schleusentor

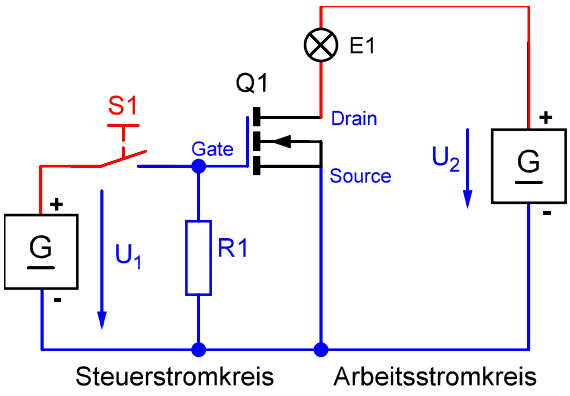

S1 offen: keine Spannung am Gate $U_{GS} = 0$
⇨ Transistor bleibt gesperrt

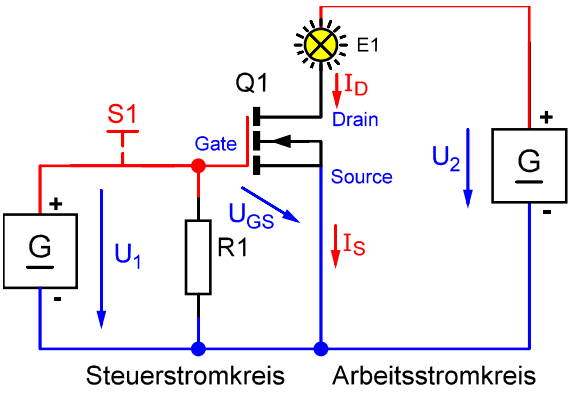

S1 geschlossen: Steuerspannung U_{GS} ermöglicht einen Strom I_D im Arbeitsstromkreis

Bei dieser Schleusenvariante wird das Hauptschleusentor nicht über einen Wasserstrom im Seitenkanal gesteuert, sondern über ein „Gegengewicht“ in Form eines Wassertanks auf der schrankenartigen Konstruktion. Wird kein Wasser in den Tank des Gegengewichts eingefüllt, ist dies zu leicht und das Schleusentor bleibt aufgrund seines Eigengewichts und einer Zugfeder am rechten Arm der Schrankenkonstruktion vollständig geschlossen. Wird dagegen nach und nach mehr Wasser in den Gegengewichtstank eingefüllt, so steigt dessen Masse an, bis sie zunächst genauso groß ist, wie die Masse des Schleusentors. Ab jetzt „arbeitet“ das weiter ansteigende Gegengewicht zunehmend gegen die Feder und hebt das Schleusentor Stück für Stück an. Die Analogie zum Feldeffekttransistor lässt sich folgendermaßen erklären: Der Gate-Anschluss des MOSFETs ist intern isoliert gegenüber dem Halbleiter bzw. dem Drain- und Source-Anschluss. Beim Anlegen einer Spannung sammeln sich Ladungsträger auf dem Gate und es entsteht ein elektrisches Feld, in dem eine Coulomb-Kraft auf Ladungsträger im Halbleiter wirkt, sodass dieser leitfähig wird. So wie die Schwerkraft auf das Wasser im „Gegengewichtstank“ wirkt und ein Öffnen des Schleusentores auslöst, so bewirkt die am Gate angelegte Spannung eine Coulomb-Kraft,

die zu einer Ladungsträgerkonzentration im Halbleiter unter dem Gate führt und damit zu einem Durchsteuern des Feldeffekttransistors. Über die Höhe der Gate-Source-Spannung U_{GS} lässt sich also der maximal mögliche Strom vom Drain- zum Source-Anschluss im Arbeitsstromkreis steuern. Da die Ladungsträger auf dem Gate nach dem Öffnen von S1 nicht mehr abfließen könnten und der MOSFET damit leitfähig bleiben würde, muss der Widerstand R1 als Pulldown-Widerstand zusätzlich am Gate angeschlossen werden, damit Ladungsträger von dort wieder abfließen können.

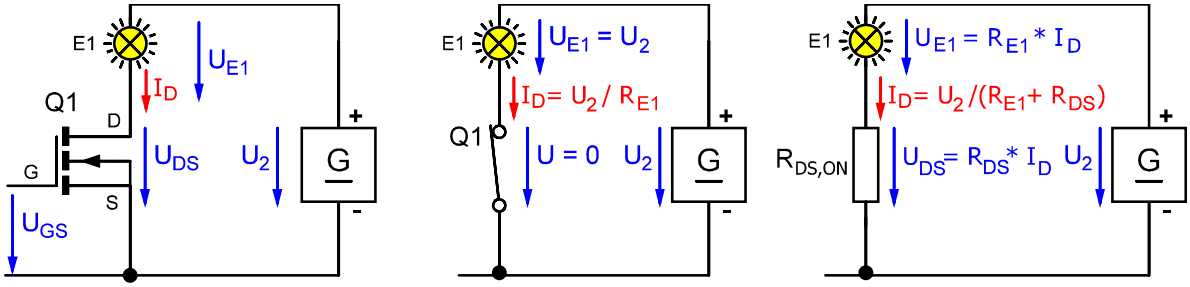

Die Überlegungen zum steuerbaren Widerstand und zum Schaltverhalten des Bipolartransistors lassen sich sinngemäß auf den Feldeffekttransistor übertragen, wobei auch der MOSFET im durchgesteuerten Zustand keinen idealen (geschlossenen) Schalter darstellt:

MOSFET voll durchgesteuert | ideal: Schalter geschlossen | real: Spannungsabfall am MOSFET

Im Gegensatz zum Bipolartransistor verbleibt beim vollen Durchsteuern des MOSFETs kein weitgehend konstanter Restspannungsabfall im Arbeitsstromkreis, sondern die Drain-Source-Strecke des Transistors lässt sich im voll durchgesteuerten Zustand am besten durch einen relativ konstanten Restwiderstand $R_{DS,ON}$ beschreiben.

Je nach Transistortyp liegt der Wert von $R_{DS,ON}$ zwischen ca. 5 mΩ (Hochleistungs-MOSFETS) und ca. 10 Ω (Kleinsignal-MOSFET). Für die im durchgesteuerten MOSFET entstehende Verlustleistung P_V gilt dann:

$$P_V = U_{DS} \cdot I_D = R_{DS,ON} \cdot I_D^2$$

Die Verlustleistung steigt also beim MOSFET quadratisch mit dem Strom. Bei niedrigem $R_{DS,ON}$ und nicht zu hohen Strömen sind die am MOSFET auftretenden Verlustleistungen viel geringer, als beim Bipolartransistor. Erst bei sehr großen Strömen kehrt sich die Situation wegen der quadratischen Zunahme der Verlustleistung mit steigenden Strömen um. MOSFETs haben gegenüber Bipolartransistoren zudem den Vorteil, dass sie sich leistungslos steuern lassen, d. h. an den Steueranschluss (Gate) muss nur eine Spannung angelegt werden, es fließt aber im statischen Betrieb kein Gatestrom, sodass zum Ansteuern keine Leistung aufgebracht werden muss und die ansteuernde Spannungsquelle damit praktisch nicht belastet wird (vgl. Innenwiderstand von Quellen).

Aufgabe 3: Das LED-Modul mit 12 V / 500 mA aus Aufgabe 1 für die Innenraumbeleuchtung in einem Pkw soll nun mittels Pulsweitenmodulation auf die halbe maximale Leistung gedimmt werden. Der Widerstand des LED-Moduls soll wiederum als kontant angenommen werden ($R_{LED} = 24\ \Omega$). Als Schalter kommt wahlweise ein Bipolartransistor oder ein MOSFET zum Einsatz.

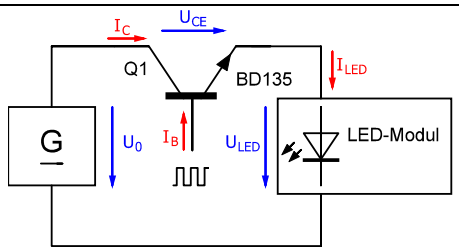

Zunächst wird die Schaltungsvariante mit dem Bipolartransistor BD135 betrachtet.

Daten des Bipolartransistors BD135:
$I_{C,max} = 1{,}5\ A$, $U_{CE,max} = 45\ V$
$U_{CE,sat} = 0{,}5\ V$
LED-Modul: 12 V / 500 mA ($R_{LED} = 24\ \Omega$)
PKW-Bordspannung: $U_0 = 12\ V$

1. Der Transistor Q1 wird zunächst mit einem **konstanten** Basisstrom I_B voll durchgesteuert, sodass das LED-Modul mit maximaler Helligkeit leuchtet. Berechnen Sie die Spannung U_{LED} am LED-Modul sowie den Strom $I_C \approx I_{LED}$ (I_B ist viel kleiner und soll vernachlässigt werden).
   Maschenregel: $U_{LED} = U_0 - U_{CE,sat} = 12\ V - 0{,}5\ V = 11{,}5\ V$
   $I_{LED} = \frac{U_{LED}}{R_{LED}} = \frac{11{,}5\ V}{24\ \Omega} = 479{,}2\ mA$
2. Berechnen Sie die Leistungsaufnahme des LED-Moduls P_{LED}, die Verlustleistung am Transistor P_V, und die aus dem Bordnetz insgesamt aufgenommene Leistung P_0 für den Betriebsfall aus Teilaufgabe 1.
   $P_{LED} = U_{LED} \cdot I_{LED} = 11{,}5\ V \cdot 0{,}4792\ A = 5{,}51\ W$
   $P_V = U_{CE,sat} \cdot I_{LED} = 0{,}5\ V \cdot 0{,}4792\ A = 0{,}240\ W$
   $P_0 = U_0 \cdot I_C = 12\ V \cdot 0{,}4792\ A = 5{,}75\ W$
3. Um wie viel Prozent nimmt die Leistungsaufnahme des LED-Moduls im obigen Betriebsfall gegenüber dem direkten Anschluss (ohne Transistor) an das Bordnetz ab?
   Leistungsaufnahme ohne Transistor: $P_{LED,direkt} = \frac{U_0^2}{R_{LED}} = \frac{(12\ V)^2}{24\ \Omega} = 6\ W$
   prozentualer Rückgang: $\frac{P_{LED,direkt} - P_{LED}}{P_{LED,direkt}} \cdot 100\ \% = \frac{6\ W - 5{,}51\ W}{6\ W} \cdot 100\ \% = 8{,}17\ \%$
4. Wie groß ist der Wirkungsgrad η_0 der Schaltung, wenn nur die Verluste im Transistor berücksichtigt werden?
   $\eta_0 = \frac{P_{LED}}{P_0} \cdot 100\ \% = \frac{5{,}51\ W}{5{,}75\ W} \cdot 100\ \% = 95{,}8\ \%$
5. Nun wird der Transistor mit einem PWM-Signal mit $f = 1\ kHz$ und Tastgrad $g_1 = 0{,}5$ so angesteuert, dass er während der Pulse voll durchsteuert und während der Pulspause komplett sperrt. Ermitteln Sie für diesen Betriebsfall die mittlere Leistungsaufnahme des LED-Moduls P_{LED1} sowie die Verlustleistung des Transistors P_{V1}.
   $P_{LED1} = g_1 \cdot P_{LED} = 0{,}5 \cdot 5{,}51W = 2{,}755\ W$
   $P_{V1} = g_1 \cdot P_V = 0{,}5 \cdot 0{,}24\ W = 0{,}12\ W$

6. Wie groß ist der Wirkungsgrad η_1 der Schaltung im PWM-Betrieb, wenn wieder nur die Verluste des Transistors berücksichtigt werden?
   $\eta_1 = \frac{P_{LED1}}{P_{LED1}+P_{V1}} = \frac{2{,}755\ W}{2{,}755\ W+0{,}12\ W} = 95{,}8\ \% = \eta_0$
7. Welcher Tastgrad g_2 muss für das PWM-Signal eingestellt werden, damit die Leistungsaufnahme des LED-Moduls wie in Aufgabe 1 genau $P'_{LED} = 3\ W$ beträgt?
   $P'_{LED} = g_2 \cdot P_{LED} \Rightarrow g_2 = \frac{P'_{LED}}{P_{LED}} = \frac{3W}{5{,}51\ W} = 0{,}544 \mathrel{\widehat{=}} 54{,}4\ \%$
8. Vergleichen Sie den Wirkungsgrad η_2, der sich im PWM-Betrieb mit Tastgrad g_2 ergibt mit dem Wirkungsgrad beim Betrieb mit dem Vorwiderstand R_V aus Aufgabe 1.
   Wirkungsgrad im PWM-Betrieb mit Transistor ist unabhängig vom Tastgrad ⇨ $\eta_2 = \eta_1 = 95{,}8\ \%$
   Wirkungsgrad im Betrieb mit Vorwiderstand R_V (siehe Aufgabe 1): $\eta = 70{,}7\ \%$

Nun wird der Bipolartransistor durch einen N-Kanal-MOSFET vom Typ IRLML0100 ersetzt.

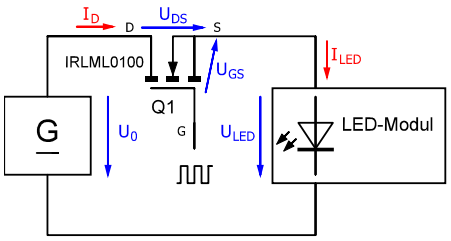

Der MOSFET wird zunächst mit einer **konstanten** Spannung U_{GS} voll durchgesteuert.

Daten des N-Kanal-MOSFETs IRLML0100:
$I_{D,max} = 1{,}6\ A$, $U_{DS,max} = 100\ V$
$R_{DS,ON} = 235\ m\Omega$
LED-Modul: 12 V / 500 mA ($R_{LED} = 24\ \Omega$)
PKW-Bordspannung: $U_0 = 12\ V$

9. Berechnen Sie den Strom $I_D = I_{LED}$ und die Spannungen U_{LED} und U_{DS} bei voll durchgesteuertem MOSFET.
   Reihenschaltung aus $R_{DS,ON}$ und R_{LED}: $R_{ges} = R_{DS,ON} + R_{LED} = 0{,}235\ \Omega + 24\ \Omega = 24{,}235\ \Omega$
   $I_D = I_{LED} = \frac{U_0}{R_{ges}} = \frac{12\ V}{24{,}235\ \Omega} = 495{,}2\ mA$
   $U_{LED} = R_{LED} \cdot I_{LED} = 24\ \Omega \cdot 0{,}4952\ A = 11{,}885\ V$
   $U_{DS} = U_0 - U_{LED} = 12\ V - 11{,}885\ V = 0{,}115\ V$
10. Berechnen Sie die Leistungsaufnahme des LED-Moduls P_{LED}, die Verlustleistung am MOSFET P_V, und die aus dem Bordnetz insgesamt aufgenommene Leistung P_0 für den Betrieb mit konstant durchgesteuertem MOSFET.
    $P_{LED} = U_{LED} \cdot I_{LED} = 11{,}885\ V \cdot 0{,}4952\ A = 5{,}885\ W$
    $P_V = U_{DS} \cdot I_D = 0{,}115\ V \cdot 0{,}4952\ A = 56{,}95\ mW$
    $P_0 = U_0 \cdot I_C = 12\ V \cdot 0{,}4952\ A = 5{,}942\ W$
11. Um wieviel Prozent nimmt die Leistungsaufnahme des LED-Moduls im obigen Betriebsfall gegenüber dem direkten Anschluss (ohne Transistor) an das Bordnetz?
    Leistungsaufnahme ohne Transistor: $P_{LED,direkt} = \frac{U_0^2}{R_{LED}} = \frac{(12\ V)^2}{24\ \Omega} = 6\ W$
    prozentualer Rückgang: $\frac{P_{LED,direkt} - P_{LED}}{P_{LED,direkt}} \cdot 100\ \% = \frac{6\ W - 5{,}885\ W}{6\ W} \cdot 100\ \% = 1{,}92\ \%$

12. Wie groß ist der Wirkungsgrad η_0 der Schaltung, wenn nur die Verluste im Transistor berücksichtigt werden?
    $\eta_0 = \frac{P_{LED}}{P_0} \cdot 100\ \% = \frac{5{,}885\ W}{5{,}942\ W} \cdot 100\ \% = \ \ 99{,}0\ \%$
13. Nun wird der MOSFET mit einem PWM-Signal mit $f = 1\ kHz$ und Tastgrad $g_1 = 0{,}5$ so angesteuert, dass er während der Pulse voll durchsteuert und während der Pulspause komplett sperrt. Ermitteln Sie für diesen Betriebsfall die mittlere Leistungsaufnahme des LED-Moduls P_{LED1} sowie die Verlustleistung des Transistors P_{V1}.
    $P_{LED1} = g_1 \cdot P_{LED} = 0{,}5 \cdot 5{,}885\ W = 2{,}943\ W$
    $P_{V1} = g_1 \cdot P_V = 0{,}5 \cdot 56{,}95\ mW = 28{,}48\ mW$
14. Wie groß ist der Wirkungsgrad η_1 der Schaltung im PWM-Betrieb, wenn wieder nur die Verluste des Transistors berücksichtigt werden?
    $\eta_1 = \frac{P_{LED1}}{P_{LED1}+P_{V1}} = \frac{2{,}943\ W}{2{,}943\ W+0{,}02848\ W} = 99{,}0\ \% = \eta_0$

Vergleich der Ergebnisse für den auf 50 % Leistung gedimmten Betrieb des LED-Moduls

	Vorwiderstand	PWM mit Bipolartransistor	PWM mit MOSFET
Verlustleitung P_V (am Vorwiderstand bzw. Transistor)	1,24 W	120 mW	56,95 mW
Wirkungsgrad η	70,7 %	95,8 %	99,0 %

3.2 Wechselstromtechnik (BPE 10)

3.2.1 VORSCHLAG FÜR EINE MÖGLICHE STOFFVERTEILUNG

DAUER	UNTERRICHTSPHASE, INHALT	ANGESTREBTES ERGEBNIS, ERWARTETES SCHÜLERVERHALTEN
	Der Kondensator an Wechselspannung	SuS können erklären, dass es • einen Wechselstromwiderstand X_C gibt • eine Phasenverschiebung zwischen I und U gibt • eine Blindleistung Q_C gibt
	Die Spule an Wechselspannung	analog zum Kondensator
	RC-Reihenschaltung	SuS können erklären, • warum die arithmetische Addition der Effektivwerte der Spannungen zu falschen Ergebnissen führt • dass Zeigerdiagramme die Zusammenhänge gut und phasenrichtig veranschaulichen • warum die Zeigerdiagramme für die Spannungen, die Widerstände und die Leistungen winkeltreu sind (Ähnlichkeit)
	RL-Reihenschaltung reale Spule	analog zu RC – Reihenschaltung
	RC-Parallelschaltung	duale Betrachtung zur Reihenschaltung, d. h. Strom-, Leitwert- und Leistungsdreieck (Winkeltreue)
	RL-Parallelschaltung	analog zu RC-Parallel/dual
	RLC-Reihenschaltung	SuS können • die Schaltungen auf eine Ersatzschaltung aus einem Wirk- und einem resultierenden Blindschaltelement reduzieren • Zeigerdiagramme zeichnen • die Resonanzbedingung erklären und daraus resultierende Probleme beim Eintreten des Resonanzfalles erkennen und beschreiben • die Vorgänge in den Blindschaltelementen für den Resonanzfall beschreiben • die Thomson'sche Schwingungsformel aus der Resonanzbedingung herleiten
	RLC-Parallelschaltung	analog zu RLC-Reihenschaltung
	je zwei Bauelemente in Reihe und das dritte Bauelement parallel zu beiden, d. h. (R+L) || C (Parallelkompensation) (R+C) || L (L+C) ||R	SuS können • den Vorteil einer Parallelkompensation erklären • die Zeigerdiagramme der Ströme und Spannungen bzw. der Leistungen skizzieren/zeichnen • erforderliche Kompensationskapazitäten berechnen/ermitteln • die Erkenntnisse auf die angegebenen Variationen übertragen
	je zwei Bauelemente parallel und das dritte Bauelement in Reihe zu beiden, d. h. (R || L) + C (R || C) + L (L || C) + R	analog zu „je zwei Bauelemente in Reihe und das dritte Bauelement parallel zu beiden“
	RC- und RL-Filterschaltungen	SuS können/kennen • das Verhalten von Hoch- und Tiefpass • wesentliche Kenngrößen • die Bedingung für die Grenzfrequenz und können diese berechnen • den Amplituden- und Phasengang zeichnen • das Verhalten einer Frequenzweiche erklären • Verstärkungsmaß in dB • halb- und doppeltlogarithmische Darstellung

Die Richtzeit laut Bildungsplan beträgt 24 Unterrichtsstunden (davon 8 in Gruppenteilung) zuzüglich der Stunden aus dem VIP-Bereich und für die Leistungsfeststellung. Insgesamt ergeben sich damit 38 Unterrichtsstunden (davon 13 in Gruppenteilung).

3.2.2 FACHLICHE HINWEISE

Die fachlichen Inhalte der BPE 10 sind weitestgehend deckungsgleich zu den bisherigen Inhalten der Wechselstromtechnik in der früheren LPE 11. Daher liegt der Schwerpunkt in dieser Handreichung auf der Neuerung: Erweiterung auf maximal drei, beliebig geschaltete Bauelemente R, L und C.

3.2.3 METHODISCH-DIDAKTISCHE HINWEISE

Die Intension hinter der Erweiterung von zwei auf drei Bauelemente liegt insbesondere in der sich systematisch abzeichnenden Eintönigkeit von immer gleichen Aufgabenstellungen wie RL- und RC-Reihenschaltungen und der damit einhergehenden geringen Variationsmöglichkeit begründet. Daraus resultierte die nicht unerhebliche Gefahr, dass Lösungswege rein „kochrezeptartig“ abgearbeitet wurden, ohne dass die Schülerinnen und Schüler ein echtes Verständnis für die Zusammenhänge entwickelten (Lösungsorientierung vs. Lösungswegorientierung).

Der Bildungsplan sieht für RLC-Schaltungen die beliebige Kombination von maximal drei Bauelementen vor. Realitätsnah bleiben bei Betrachtung von technischen (realen) Bauelementen damit aufgrund der eher niedrigen Güte einer Spule (R_{Cu} und L), der sehr hohen Güte eines Kondensators (oft als ideal zu betrachten) und dem ebenso als ideal angesehenen Widerstand letztlich nur die

- Reihenschaltung aus R, L und C (reale Spule in Reihe mit idealem Kondensator)
- Reihenschaltung aus R und L mit parallel geschaltetem Kondensator (Parallelkompensation, d. h. reale Spule parallel zum idealen Kondensator).

Trotzdem sollten hier auch andere Kombinationen der o. a. Bauelemente betrachtet werden, auch wenn – aufgrund der sehr unterschiedlichen Güte von L und C – keine unmittelbare praktische Bedeutung gegeben ist (z. B. ideale Spule in Reihe mit einem realen Kondensator).

Zum Erstellen von Zeigerbildern und zum Rechnen sind erfahrungsgemäß viele Übungen (einschleifendes Üben zur Verbesserung der Fertigkeiten) kombiniert mit möglichst vielen Variationen (verstehendes Üben zur Verbesserung der Fähigkeiten) erforderlich. Eine Beschränkung nur auf Praxisbezüge würde diese Variationsvielfalt stark einschränken und insbesondere die evtl. in einem Studium erforderliche Erweiterung auf mehr als drei Bauelemente erschweren.

Weitere theoretische Variationen zu den Zeigerdiagrammen lassen sich durch Vertauschung von gegebenen und gesuchten Größen erreichen. So könnten z. B.

- in der Parallelkompensation statt den C_K zum vorgegebenen $\cos(\varphi_K)$ zu ermitteln, der sich ergebende $\cos(\varphi_K)$ zum gegebenen C_K bestimmt werden;
- statt der Spannung U der Strom I vorgegeben werden und es ist zu ermitteln, an welcher Spannung U die gegebene Schaltung liegt.

Dies zwingt zur Abweichung von der „rezeptartigen“ Abarbeitung, die bei der bisher einzig möglichen Schaltung mit drei Bauelementen (Parallelkompensation) häufig auf die schnellste Herangehensweise über das Leistungsdreieck reduziert wurde.

Die Lernenden müssen bei gemischten Schaltungen in einem ersten Überlegungsschritt abklären, welche die über- und welche die untergeordnete Schaltungsart ist. Unter Einbeziehung der gegebenen Größen können sie damit zur begründeten Entscheidung gelangen, mit welcher Größe des Zeigerdiagrammes dessen Erstellung vorteilhaft begonnen werden sollte.

Dem didaktisch-methodischen Sprachgebrauch folgend sollte also nicht von „sinnvollen“ Übungen mit Praxisrelevanz und „praxisfernen“ Übungen rein theoretischer Natur gesprochen werden, sondern im zweiten Fall besser von Übungen zu Trainingszwecken.

GESONDERTE BETRACHTUNGEN ZUM RESONANZFALL UND DESSEN ERSCHEINUNGEN

Um den speziellen Fall der Resonanz zu verstehen, ist es wichtig, dass den Lernenden klar wird, weshalb es zu hohen Spannungen und/oder Strömen kommen kann (Stichwort: „Resonanzüberhöhung“) und dass die beiden Blindschaltelemente sozusagen genau aufeinander abgestimmt sind, was ihr Energiespeichervermögen betrifft. Dies versetzt sie in die Lage, die jeweils gespeicherte Energie zum anderen Blindschaltelement zu „verschieben“, statt sie – wie bei bisherigen Betrachtungen – wieder an das Netz zurückzugeben und erneut aufzunehmen.

Die Lernenden sollen verstehen, dass dieser periodische Energieaustausch zwischen dem elektrischen Feld des Kondensators und dem magnetischen Feld der Spule zu den beobachteten Überhöhungen der Spannungen und/oder Ströme führt und dass dieser Fall in der Energietechnik daher zu vermeiden ist.

Im neuen Bildungsplan werden unter der Thematik Filter nach wie vor nur der Hoch- bzw. der Tiefpass behandelt. Fragen zu Schaltungen mit drei Bauelementen, die sich auf den Bandpass bzw. die Bandsperre beziehen, sind daher weniger von Belang.

Mit dieser Überlegung würde sich letztlich auch die Thomson'sche Schwingungsformel erübrigen, da für Resonanzbetrachtungen in der Energietechnik die Ermittlung von Daten zu den Blindschaltelementen bei einer festen Frequenz von Interesse ist.

Eine Möglichkeit, diese Formel trotzdem zu thematisieren, bietet sich hier durch die Erweiterung des Blickwinkels über die Grenzen von Europa hinaus. Das Verhalten von Schaltungen, die für Europa mit einer Netzfrequenz von 50 Hz berechnet wurden, kann unter den Bedingungen eines Einsatzes in den USA betrachtet werden, wo mit einer Netzfrequenz von 60 Hz und einer Netzspannung von 110 …120 V gearbeitet wird. In Aufgabenstellungen kann damit aufgezeigt werden, dass ein Frequenzunterschied von nur 10 Hz die Situation gegebenenfalls erheblich ver- oder entschärfen kann.

3.2.4 ARBEITSMATERIALIEN/AUFGABEN

HINWEISE FÜR DIE LEHRKRAFT – REIHENSCHALTUNG VON R, L UND C

Die nachfolgende Komplexaufgabe ist insbesondere für eine eigenständige Schülerarbeit auf Basis des „explorierenden Lernens“ konzipiert.

Daraus resultieren die eher engen Fragestellungen und die feinschrittige Abfolge der Aufgaben unter Verwendung der Operatoren aus der EPA Technik.

Die Praxisanteile sollen Gelegenheit geben, die in den theoretischen Teilen gewonnenen Erkenntnisse überprüfen zu können. Gegebenenfalls können hierfür auch Simulationen eingesetzt werden. Selbstredend haben alle Aufgaben und die verwendeten Werte nur Vorschlagscharakter und sollten von jeder Lehrkraft auf den eigenen Unterricht angepasst werden. Des Weiteren eignen sich die Aufgaben mit leichten Abänderungen für eine Lernzielkontrolle am Ende der Unterrichtseinheit.

KOMPLEXAUFGABE R+L+C – THEORIE I

Ein Widerstand R, eine Spule L und ein Kondensator C werden in Reihe an 230 V / 50 Hz angeschlossen. Werte: $R = 100\,\Omega$, $X_L = 150\,\Omega$ und $X_C = 200\,\Omega$.

Aufgabe 1:

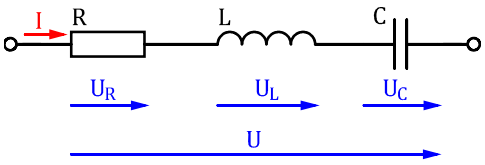

Zeichnen Sie zunächst die Schaltung und tragen Sie alle Spannungs- und Strompfeile ein. Geben Sie auch an, wie die Zeiger für die Widerstände R und X_L, R und X_C sowie X_L und X_C (richtungsmäßig) zueinander stehen.

Richtung der verschiedenen Zeiger:

X_L „vor“ R, d. h. φ = + 90° X_C „nach“ R, d. h. φ = – 90° X_L entgegengesetzt zu X_C

Aufgabe 2: Berechnen Sie den Strom I durch die Schaltung und die drei Teilspannungen U_R, U_L und U_C sowie die Leistungen an den drei Bauelementen.

$Z = \sqrt{R^2 + (X_L - X_C)^2}\Omega = \sqrt{100^2 + (150 - 200)^2}\Omega = 111{,}8\,\Omega$ $I = \frac{U}{Z} = \frac{230V}{111{,}8\Omega} = 2{,}057\,A$

$U_R = 100\,\Omega \cdot 2{,}057A = 205{,}7\,V$

$U_L = 150\,\Omega \cdot 2{,}057A = 308{,}6\,V$ $U_C = 200\,\Omega \cdot 2{,}057\,A = 411{,}4\,V$

$P = R \cdot I^2 = 100\,\Omega \cdot (2{,}057A)^2 = 423{,}1\,W$

$Q_L = X_L \cdot I^2 = 150\,\Omega \cdot (2{,}057A)^2 = 634{,}7\,var$

$Q_C = X_C \cdot I^2 = 200\,\Omega \cdot (2{,}057A)^2 = 846{,}2\,var$

Aufgabe 3: Beschreiben Sie, welchen „vermeintlichen Widerspruch“ Sie bei den berechneten Spannungswerten an den Blindschaltelementen in Bezug zur Gesamtspannung beobachten können.

Die Spannungen an den Blindschaltelementen sind höher als die angelegte Netzspannung von 230 V.

Aufgabe 4:

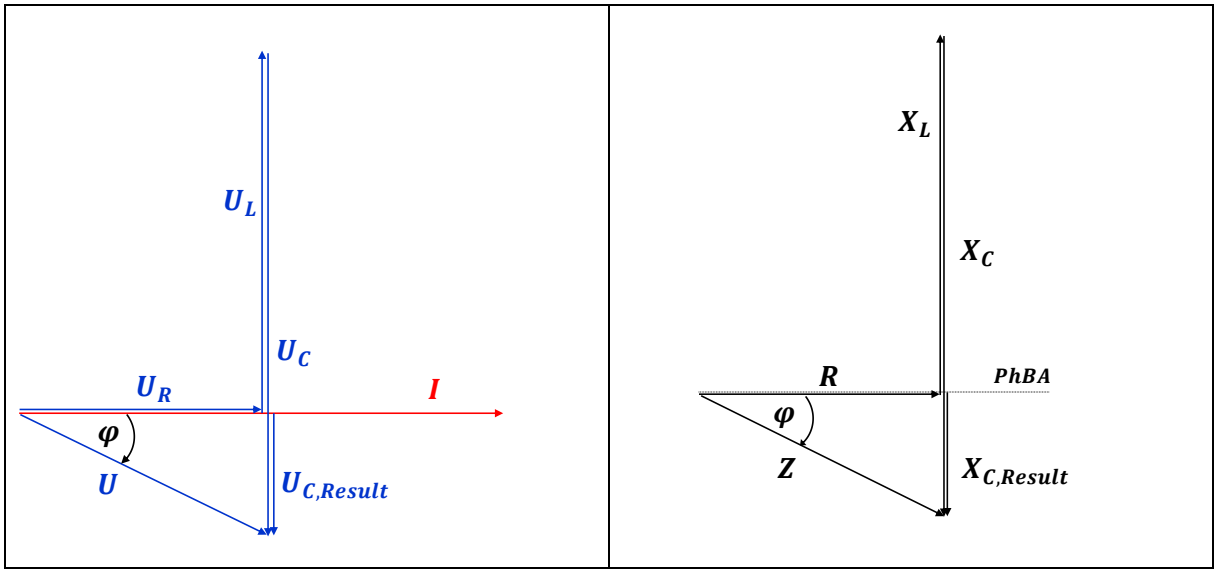

Zeichnen Sie das maßstäbliche Zeigerbild für den Strom und die Spannungen sowie ein weiteres Zeigerbild für die Widerstände. (Strom I in Richtung der Phasenbezugsachse PhBA)

Aufgabe 5: Vergleichen Sie die Zeigerbilder der Spannungen und der Widerstände und nennen Sie eine gemeinsame Eigenschaft von beiden.

Die Zeigerbilder (Dreiecke) von Spannungen und Widerständen sind winkeltreu (vgl. Ähnlichkeit von Dreiecken).

Aufgabe 6: Begründen Sie elektrotechnisch exakt/formelmäßig, weshalb diese Eigenschaft auftreten muss. Übertragen Sie Ihre Überlegungen jetzt noch auf das Zeigerbild für die Leistungen.

Die Winkeltreue (Ähnlichkeit) muss zwingend auftreten, da in der Reihenschaltung alle Bauelemente vom gleichen Strom durchflossen werden und sich damit die Spannungen ($U = R \cdot I$ bzw. $U = X \cdot I$) proportional zu den Widerständen verhalten. Da für die Leistungen gilt $P = R \cdot I^2$ bzw. $Q = X \cdot I^2$ muss die Ähnlichkeit auch im Zeigerdiagramm der Leistungen auftreten.

Aufgabe 7: Übertragen Sie diese Überlegungen nun auf die Leistungen an den drei Bauelementen und begründen Sie, warum die o. a. Ähnlichkeit auch hier als wesentliche Eigenschaft auftreten muss.

Die Ähnlichkeit im Zeigerbild für die Leistungen tritt auf, da $P = RI^2$ bzw. $Q = XI^2$.

Aufgabe 8: Berechnen Sie den sich ergebenden Phasenwinkel φ_{IU} .

$tan(\varphi_{IU}) = \frac{X_{Result}}{R}$ $\quad$ $tan(\varphi_{IU}) = \frac{50\Omega}{100\Omega} = \frac{1}{2}$ $\quad$ $\varphi_{IU} = -26{,}6°$ (negativ, da I vor U)

Aufgabe 9: Leiten Sie anhand der Zeigerdiagramme das Verhalten der Schaltung und das sich ergebende Ersatzschaltbild ab. Zeichnen Sie dieses.

Die Schaltung verhält sich (erwartungsgemäß) kapazitiv, da die zum Kondensator gehörenden Zeiger länger sind, als die zur Spule gehörenden. Außerdem ist der sich damit ergebende Phasenwinkel negativ (I vor U).

Das sich ergebende Ersatzschaltbild ist eine Reihenschaltung aus

$R = 100\,\Omega$ und resultierendem $C_{Result} = \frac{1}{2\pi \cdot f \cdot X_{C,Result}} = \frac{1}{2\pi \cdot 50Hz \cdot 50\Omega} \approx 63{,}7\ \mu F$

($X_{C,Result} = 50\,\Omega$.)

KOMPLEXAUFGABE R+L+C – LABOR I

Aufgabe 1: Berechnen Sie die zugehörige Induktivität bzw. Kapazität und ermitteln Sie möglichst optimale Werte anhand der E12 und E24 Reihe.

$L = \frac{X_L}{2\pi \cdot 50Hz}$ $\qquad L = \frac{150\Omega s}{100\pi} \approx 477\ mH$

$C = \frac{1}{2\pi \cdot 50Hz \cdot X_C}$ $\qquad C = \frac{1s}{100\pi \cdot 200\Omega} \approx 15{,}9\ \mu F$

Bauelement	E12	E24
R = 100 Ω	R = 100 Ω	R = 100 Ω
L = 477 mH	L = 470 mH	L = 470 mH
C = 15,9 µF	C = 15 µF	C = 16 µF

Aufgabe 2: Wählen Sie aus den im Labor verfügbaren Bauelementen diejenigen aus, deren Werte den berechneten am nächsten kommen und bauen Sie die Schaltung auf.

Hinweise zur Versuchsdurchführung: Beachten Sie bei der Spule den ohmschen Widerstand des Kupfer-Drahtes und verrechnen Sie diesen ggf. mit dem ohmschen Widerstand und passen diesen entsprechend an. Aus Sicherheitsgründen wird $U = 230\ V$ ein Zehntel, also $\boldsymbol{U = 23\ V}$ reduziert.

- Messen Sie den Strom I und die drei Spannungen U_R, U_L und U_C.
- Überprüfen Sie, ob die Werte in etwa mit 1/10 der berechneten Werte übereinstimmen.
- Werten Sie mögliche Abweichungen aus, indem Sie zunächst abschätzen, ob und wie diese zu den nicht idealen Bauelementen passen.

Aufgabe 3 (Zusatzaufgabe): Ermitteln Sie die zu den realen Bauelementen gehörenden Blindwiderstände und berechnen Sie Strom und Spannungen erneut. Vergleichen Sie diese neu berechneten mit den gemessenen Werten.

KOMPLEXAUFGABE R+L+C – THEORIE II (GEÄNDERTE BAUTEILWERTE)

Ein Widerstand R, eine Spule L und ein Kondensator C werden in Reihe an 230V / 50Hz angeschlossen. Werte: $R = 100\,\Omega$, $X_L = 200\,\Omega$ und $X_C = 150\,\Omega$. (d. h. gegenüber den Aufgaben im Komplex „Theorie I“ werden einfach **die Werte von X_L und X_C vertauscht**.

Aufgabe 1: Übertragen Sie die gewonnenen Erkenntnisse aus der vorigen Aufgabe auf den neuen Sachverhalt und beschreiben Sie, welche Veränderungen sich jetzt in den Zeigerdiagrammen (ZD) ergeben müssen.

Das ZD muss jetzt ein „induktives Spannungsdreieck“ werden („nach oben“), denn die Ersatzschaltung wäre jetzt eine Reihenschaltung aus Widerstand und einer (resultierenden) Spule.

Aufgabe 2: Erläutern Sie, ob und welche Änderungen sich für den Strom I, die Scheinleistung S sowie den Phasenwinkel φ_{IU} ergeben.

Der Strom I ändert sich nicht; die Scheinleistung betragsmäßig auch nicht.

Der Phasenwinkel bleibt betragsmäßig gleich (betragsmäßig gleicher X_{Result}), ist jetzt aber positiv (induktiv), da I nach U.

Aufgabe 3: Zeichnen Sie die neue Ersatzschaltung und berechnen Sie (wie oben) die sich ergebenden Werte für die Bauelemente.

Das sich ergebende Ersatzschaltbild ist eine Reihenschaltung aus

$R = 100\,\Omega$ und resultierender $L_{Result} = \frac{50\Omega s}{100\pi} \approx 159\,mH$ ($X_{L,Result} = 50\,\Omega$.)

KOMPLEXAUFGABE R+L+C – THEORIE III (GEÄNDERTE BAUTEILWERTE)

Ein Widerstand R, eine Spule L und ein Kondensator C werden in Reihe an 230V / 50Hz angeschlossen. Werte: $R = 100\,\Omega$, $X_L = X_C = 300\,\Omega$

Aufgabe 1: Begründen Sie mithilfe der Erkenntnisse von oben, welche Beobachtung Sie zu den Spannungswerten und -zeigern machen werden, wenn Sie die folgenden Spannungen betrachten:

- Spannungen über beiden Blindschaltelementen einzeln.
- Spannung über beiden Blindschaltelementen zusammen.
- Spannung nur über dem Widerstand.

Aufgrund der gleich großen Blindwiderstände X:

- Die Spannungen über beiden Blindschaltelementen einzeln sind gleich groß. Die Spannungspfeile für U_L und U_C sind gleich lang.
- Die Spannung über beiden Blindschaltelementen zusammen muss Null sein, da sie sich gegeneinander aufheben. Die Spannungspfeile für U_L und U_C sind entgegengesetzt.
- Die Spannung über dem Widerstand muss gleich der angelegten Spannung U sein ($U_R = U$). Die beiden Spannungspfeile für U und U_R fallen zu einem Pfeil zusammen (sie sind identisch).

Aufgabe 2: Erläutern Sie, welches Ersatzschaltbild sich für diesen Fall ergeben muss. Leiten Sie anhand dieser Ersatzschaltung eine Aussage zum Phasenwinkel φ_{IU} ab.

Als Ersatzschaltbild ergibt sich ein ohmscher Widerstand, denn der Scheinwiderstand ist $Z = R$ (vgl. oben). Da an diesem keine Phasenverschiebung zwischen I und U auftritt, ist $\varphi_{IU} = 0$. Die Schaltung zeigt ein rein ohmsches Verhalten.

Aufgabe 3: Berechnen Sie jetzt den Strom I und die drei Spannungen U_R, U_L und U_C.

Der Strom I wird jetzt allein vom ohmschen Widerstand begrenzt.

$Z = 100\,\Omega$ $\quad I = \frac{U}{R} = \frac{230V}{100\Omega} = 2{,}3\,A$ $\quad$ Somit ergeben sich:

$U_R = R \cdot I = 100\,\Omega \cdot 2{,}3\,A = 230\,V = U$

$U_L = X_L \cdot I = 300\,\Omega \cdot 2{,}3\,A = 690\,V$ $\quad U_C = X_C \cdot I = 300\,\Omega \cdot 2{,}3\,A = 690\,V$

Aufgabe 4: Beschreiben Sie jetzt erneut die auftretende „Merkwürdigkeit“ bzgl. der auftretenden Spannungswerte und begründen Sie, weshalb sich diese ergibt.

Die beiden Blindspannungen $U_L = U_C$ sind jetzt deutlich größer als U. Da in der Reihenschaltung der Strom I durch alle Bauelemente gleich ist, fließt er auch durch L und C (unabhängig von der Größe ihres Blindwiderstandes). Je höher dieser Blindwiderstand X oder je größer der Strom I ist, desto größer muss die Blindspannung $U_L = U_C$ sein.

Aufgabe 5:

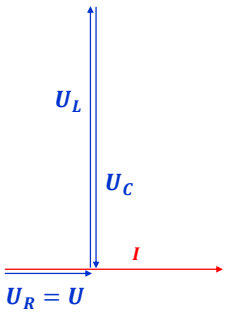

Zeichnen Sie das maßstäbliche Zeigerbild für den Strom und die Spannungen.

Aufgabe 6 (zur Vertiefung, Güte nicht im Bildungsplan): Erklären Sie, welchen Einfluss die Güte Q des Kondensators bzw. der Spule auf den Strom durch die Schaltung und die Spannungen an den Blindschaltelementen hat.

Die Güte Q_C des Kondensators spielt hier nur eine vernachlässigbare Rolle. Da diese allgemein sehr hoch ist, ist der zum Kondensator parallel geschaltete Widerstand sehr groß und der Strom durch ihn ist vernachlässigbar klein.

Die Güte Q_L der Spule hingegen wird v. a. vom in Reihe geschalteten Kupferwiderstand R_{Cu} bestimmt.

(Beschränkung auf diese beiden Bauelemente für die reale Spule gemäß Bildungsplan/keine nähere Betrachtung der Eisenverluste und der damit einhergehenden Verminderung der Spulengüte.)

Je kleiner R_{Cu} ist, desto größer ist $Q_L = \frac{X_L}{R_{Cu}}$ und desto größer ist damit auch der Strom I, der in die Schaltung fließt.

Mit steigender Spulengüte Q_L werden also die Spannungsüberhöhungen an den Blindschaltelementen noch größer.

Aufgabe 7: Beurteilen Sie, ob sich die in Aufgabe 2 ermittelte Ersatzschaltung ändert, wenn eine Änderung der Blindwiderstände $X_L = X_C = 20\ k\Omega$ erfolgt?

Nein. Begründung siehe unter Aufgabe 2.

Aufgabe 8: Leiten Sie zunächst ohne Rechnung ab, welche Folgen diese Änderung auf den Strom, die Spannungen an den Bauelementen und die zugehörigen Leistungen hat. Berechnen Sie diese Größen.

Da sich das Ersatzschaltbild nicht ändert, bleibt der Strom $I = 2{,}3\ A$ wie oben berechnet.
Wegen der Begründung in Aufgabe 4 muss die Blindspannung jetzt sehr viel höher sein:
$U_L = U_C = 20\ k\Omega \cdot 2{,}3\ A = 46\ kV$!
Für die Spannung am Widerstand gilt nach wie vor $U_R = U$.
Gleiches gilt für die Scheinleistung $S = P$.
Die Blindleistungen an L und C sind jetzt sehr viel größer. Sie heben sich weiterhin gegenseitig auf.

$Q_L = Q_C = 20\ k\Omega \cdot (2{,}3\ A)^2 = 105{,}8\ kvar$ (vorher: $Q_L = Q_C = 300\ \Omega \cdot (2{,}3\ A)^2 = 1{,}587\ kvar$)

Aufgabe 9: Nennen Sie die exakte Bezeichnung für diesen speziellen Fall $X_L = X_C$. Wie lautet die Definition für die Frequenz, bei der diese Situation eintritt. Begründen Sie kurz, warum dieser Fall in der Energietechnik zu verhindern ist und schätzen Sie mögliche Folgen beim Eintritt ab.

Es handelt sich um den Resonanzfall mit der Resonanzfrequenz f_0.
An den Blindschaltelementen sind als Resonanzerscheinung (v. a. bei hohen Werten der Blindwiderstände) starke Spannungsüberhöhungen zu beobachten.
Dies kann zu Zerstörungen von Bauelementen im Netz führen (Spannungsüberschläge).

Aufgabe 10: Beschreiben Sie, welche Vorgänge in den Blindschaltelementen in diesem Fall ablaufen. Beschaffen Sie sich die hierfür notwendigen Kenntnisse aus der vorliegenden Fachliteratur und/oder aus dem Internet. Fassen Sie das Gelesene mit eigenen Worten (möglichst einfach) zusammen.

Die beiden Blindleistungen Q_L und Q_C sind gleich groß, d. h. das Energiespeichervermögen beider Blindschaltelemente ist auch gleich groß. Die zu Beginn für den ersten Feldaufbau erforderlich gewesene und von der Quelle bezogene Energie wird jetzt beim Feldabbau nicht wieder zur Quelle zurückgeschickt und erneut bezogen, sondern im jeweils anderen Blindschaltelement gespeichert.

Die im elektrischen Feld des Kondensators gespeicherte Energie wird bei dessen Abbau zum Aufbau des Magnetfeldes der Spule genutzt und umgekehrt. Damit pendelt die Energie periodisch zwischen Kondensator und Spule hin und her.

Aufgabe 11: Dimensionieren Sie die beiden Blindschaltelemente für den Fall, dass die auftretende Höchstspannung in der Schaltung auf $U = 315\ V$ begrenzt ist.

$U_L = U_C = 315\ V$ $\quad X = \frac{U_L}{I}$ $\quad X = \frac{315V}{2{,}3A} = 137\ \Omega$

$L = \frac{X_L}{2\pi f}$ $\quad L \approx \frac{137\Omega s}{100\pi \cdot} = 436\ mH$

$C = \frac{1}{2\pi f \cdot X_C}$ $\quad C = \frac{1}{100\pi \cdot s \cdot 137\Omega} = 23{,}23\ \mu F$

KOMPLEXAUFGABE R+L+C – LABOR II

Aufgabe 1: Wählen Sie jetzt zu $X_L = X_C = 300\ \Omega$ passende Blindschaltelemente aus und bauen Sie die Schaltung auf. Führen Sie den Versuch auf gleiche Weise und mit den gleichen Fragestellungen durch, wie bereits in „**Komplexaufgabe R+L+C – Labor I**„ erfolgt. Stellen Sie sicher, dass die Spannungswerte unterhalb der zulässigen Maximalwerte der Bauteile bleiben.

KOMPLEXAUFGABE R+L+C – THEORIE IV (GEÄNDERTE NETZFREQUENZ)

Die Schaltung aus „Komplexaufgabe R+L+C – Theorie I„ wird jetzt unter den Bedingungen des Stromnetzes der USA mit der Spannung $U = 110\ V$ und der Netzfrequenz $f = 60\ Hz$ betrachtet. Hinweis: Die ursprünglichen Angaben $X_L = 150\ \Omega$ und $X_C = 200\ \Omega$ gelten für die europäische Netzfrequenz.

Aufgabe 1: Begründen Sie zunächst ohne Rechnung, warum es möglich sein könnte, dass die Schaltung aus „Komplexaufgabe R+L+C – Theorie I„ in den USA in den Sonderfall $X_L = X_C$ geraten könnte.

Mit der um 10 Hz höheren Netzfrequenz sinkt X_C und steigt X_L. Damit nähern sich beide Blindwiderstände der Resonanzbedingung $X_L = X_C$.

Aufgabe 2: Leiten Sie eine Formel her, mit der sich die Frequenz f_0 berechnen lässt, bei der beide Blindwiderstände gleich groß sind.

$X_L = X_C$ $\quad 2\pi \cdot f_0 \cdot L = \frac{1}{2\pi \cdot f_0 \cdot C}$ $\quad f_0 = \frac{1}{2\pi \cdot \sqrt{LC}}$ (Thomson'sche Schwingungsformel)

Aufgabe 3: Berechnen Sie jetzt diese Frequenz, um zu klären, ob die vorliegende Schaltung in den USA in einen kritischen Zustand geraten kann.

Mit den Daten von oben: $L = 477\ mH$ und $C = 15{,}9\ \mu F$

ergibt sich: $f_0 = \frac{1}{2\pi \cdot \sqrt{477mH \cdot 15{,}9\mu F}} \approx 57{,}8\ Hz$

Mit den vorliegenden Blindschaltelementen liegt die Resonanzfrequenz gefährlich nahe an der in den USA verwendeten Netzfrequenz von 60 Hz.

Aufgabe 4: Ermitteln Sie die dort über den drei Bauelementen liegenden Spannungen sowie den Leistungsfaktor $\cos(\varphi_{IU})$.

$X_L = 2\pi \cdot 60\ Hz \cdot 477\ mH = 179{,}8\ \Omega$ $\quad X_C = \frac{1}{2\pi \cdot 60\ Hz \cdot 15{,}9\ \mu F} = 166{,}8\ \Omega$

$X_{L,Result} = 13\ \Omega$

$Z = \sqrt{R^2 + X_{L,Result}^2} = \sqrt{100^2 + 13^2}\,\Omega = 100{,}8\,\Omega$ $\quad I = \frac{U}{Z} = \frac{110\,V}{100{,}8\,\Omega} = 1{,}09\,A$

$U_L = X_L \cdot \mathrm{I} = 179{,}8\,\Omega \cdot 1{,}09\,\mathrm{A} = 196\,V$ $\quad U_C = X_C \cdot \mathrm{I} = 166{,}8\,\Omega \cdot 1{,}09\,\mathrm{A} = 181{,}8\,V$

$U_R = 109\,V$ $\quad cos(\varphi_{IU}) = \frac{R}{Z} = \frac{100\,\Omega}{100{,}8\,\Omega} \approx 0{,}99$ gefährlich!

Aufgabe 5: Gehen Sie für die Schaltung aus „Komplexaufgabe R+L+C – Theorie II“ auf gleiche Weise vor und untersuchen Sie ihr Verhalten unter den Bedingungen des Stromnetzes der USA. Interpretieren Sie die berechneten Werte.
Hinweis: Die ursprüngliche Angabe $X_L = X_C = 300\,\Omega$ gilt für die europäische Netzfrequenz.

Europa: $L = \frac{X_L}{2\pi f}$ $\quad L = \frac{300\Omega}{2\pi \cdot 50Hz} = 954{,}9\,mH$

$C = \frac{1}{2\pi f \cdot X_C}$ $\quad C = \frac{1}{2\pi \cdot 50Hz \cdot 300\Omega} = 10{,}6\,\mu F$

USA: $X_L = 360\,\Omega$ $\quad X_C = 250\,\Omega$

Die Schaltung ist hier deutlich vom Resonanzfall entfernt.

$X_{L,Result} = 110\,\Omega$ $\quad Z = 149\,\Omega$ $\quad I = 738\,mA$

$U_L = 265{,}7\,V$ $\quad U_C = 184{,}5\,V$ $\quad U_R = 73{,}8\,V$

$cos(\varphi_{IU}) = \frac{R}{Z} = \frac{100\,\Omega}{149\,\Omega} \approx 0{,}67$

Obwohl hier kein Resonanzfall vorliegt, sind die Spannungen an den Blindschaltelementen noch immer deutlich höher als die Netzspannung, aber recht unterschiedlich. Der recht hohe Wert für U_L (sogar gegenüber dem Resonanzfall) resultiert trotz niedrigerem Strom I aus dem jetzt ca. doppelt so hohen Wert für X_L (X_C *nur ca.* 1,5 *fach*).

DIE PARALLELKOMPENSATION ((R+L)||C)

In der nachfolgenden Aufgabe wird die Standardproblematik der Parallelkompensation behandelt. Aufgrund der in den Vorbetrachtungen dargelegten Überlegungen wird sich nicht nur auf die Ermittlung der Kompensationskapazität auf dem einfachsten, algorithmisch bearbeitbaren Weg über das Leistungsdreieck beschränkt, sondern v. a. auf die Beziehungen im I-U-Zeigerdiagramm und Variationsmöglichkeiten Wert gelegt. Im Fokus stehen somit stärker mögliche Wege zum Ziel und weniger die reine Ergebnisorientierung.

Da es sich hier um eine gemischte Schaltung (Parallelschaltung mit untergeordneter Reihenschaltung) handelt, muss den Schülerinnen und Schülern klar sein, dass sinnvollerweise mit dem Strom in der Reihenschaltung begonnen werden muss.

Aufgabe 1:

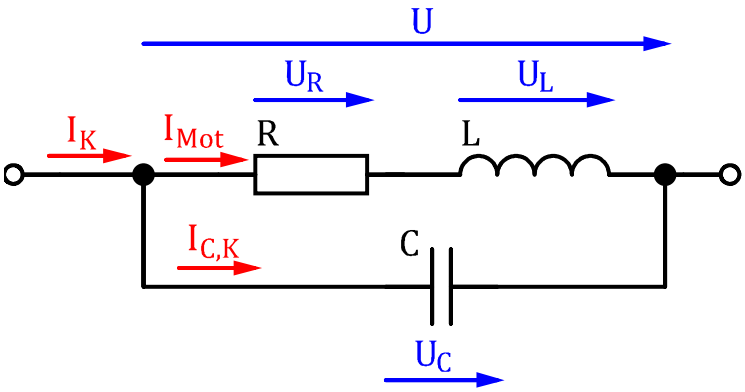

Ein nichtkompensierter Einphasen-Wechselstrommotor mit einer mechanischen Leistung von P = 180 W und einem Wirkungsgrad $\eta = 0{,}62$ wird an das 230V/50Hz–Netz angeschlossen. Der ohne Kompensation aufgenommene Strom wurde gemessen und betrug $I_{Mot} = 2{,}33\,A$. Der Leistungsfaktor $\cos(\varphi)$ soll mittels einer Parallelkompensation mindestens auf den Wert $\cos(\varphi_K) = 0{,}95$ (induktiv) verbessert werden.

Zeichnen Sie die Schaltung und tragen Sie alle Strom- und Spannungspfeile ein.

Aufgabe 2: Berechnen Sie zunächst den Leistungsfaktor $\cos(\varphi)$ des nicht kompensierten Motors.

$P_{el} = \frac{P_{mech}}{\eta}$ $\quad P_{el} = \frac{180W}{0{,}62} = 290{,}3\ W$ $\quad S_{Mot} = U \cdot I$ $\quad S_{Mot} = 230\ V \cdot 2{,}33\ A = 535{,}9\ VA$

$Q_{L,Mot} = \sqrt{S^2 - P^2}$ $\quad Q_{L,Mot} = \sqrt{535{,}9^2 - 290{,}3^2}\ var = 450{,}5\ var$

$cos(\varphi) = \frac{P}{S}$ $\quad cos(\varphi) = \frac{290{,}3W}{535{,}9VA} = 0{,}54$ $\quad \varphi = inv\ cos(0{,}54) = 57{,}3°$

Anmerkung: invcos () wird verwendet, wenn – wie hier – im Gradmaß (DEG) gearbeitet wird; arccos () bei der Arbeit im Bogenmaß (RAD). Dies kann als kleine Hilfestellung für die Schülerinnen und Schüler verstanden werden, bei denen häufig die richtige WTR-Einstellung vergessen wird.

Aufgabe 3: Zeigen Sie mittels Rechnung am Leistungsdreieck, ob sich mit einem Kompensationskondensator $C_K = 22\ \mu F$ der geforderte Wert $\cos(\varphi_K) = 0{,}95$ erreichen lässt.

$cos(\varphi_K) = 0{,}95$ $\quad 0{,}95 = \frac{290{,}3\ W}{S_K}$ $\quad S_K = \frac{290{,}3\ W}{0{,}95} = 305{,}6\ VA$

$\varphi_K = inv\ cos(0{,}95) = 18{,}2°$

$Q_{L,Result} = \sqrt{S_K^2 - P^2}$ $\quad Q_{L,Result} = \sqrt{305{,}6^2 - 290{,}3^2}\ var = 95{,}5\ var$

$Q_{C,K} = Q_L - Q_{L,Result}$ $\quad Q_{C,K} = 450{,}5\ var - 95{,}5\ var = 355\ var$

$X_{C,K} = \frac{U^2}{Q_{C,K}}$ $\quad X_{C,K} = \frac{(230\ V)^2}{355\ var} = 149\ \Omega$; $C_K = \frac{1}{2\pi f X_C}$ $\quad C_K = \frac{1 \cdot s}{2\pi \cdot 50 \cdot 149\ \Omega} = 21{,}3\ \mu F$

Der für einen $cos(\varphi_K) = 0{,}95$ erforderliche Kondensator $C_K = 21{,}3\mu F$ ist kleiner als der vom Hersteller eingesetzte $C = 22\mu F$. Da der geringfügig größere Kondensator mehr Energie speichern kann, ist der tatsächliche Leistungsfaktor auch geringfügig größer als 0,95.

Alternativ:

$X_{C,K} = \frac{1}{2\pi f C_K}$ $\quad X_{C,K} = \frac{1s}{2\pi \cdot 50 \cdot 22\ \mu F} = 144{,}7\ \Omega$ $\quad Q_{C,K} = \frac{U^2}{X_{C,K}}$

$Q_{C,K} = \frac{(230\ V)^2}{144{,}7\ \Omega} = 365{,}6\ var$

$Q_{L,Result} = 450{,}5\ var - 365{,}6\ var = 84{,}9\ var$

$\varphi_K = inv\ tan\left(\frac{84{,}9\ var}{290{,}3\ W}\right) = 16{,}3°$ $\quad cos(16{,}3°) = 0{,}96$

Aufgabe 4: Berechnen Sie sämtliche vorkommenden Spannungen und Ströme in der Schaltung für den geforderten Leistungsfaktor von 0,95.

Berechnung der Werte für die Erstellung des Zeigerdiagramms der Spannungen und Ströme. Eine Skizze des qualitativen Zeigerdiagramms sollte vorab erstellt werden.

$Z_{Mot} = \frac{U}{I}$ $\qquad Z_{Mot} = \frac{230\,V}{2{,}33\,A} = 98{,}7\,\Omega$

Mit dem Leistungsfaktor von oben: $cos(\varphi) = \frac{290{,}3\,W}{535{,}9\,VA} = 0{,}54$

$R_{Mot} = 98{,}7\,\Omega \cdot 0{,}54 = 53{,}3\,\Omega$ $\qquad X_{L,Mot} = \sqrt{Z^2 - R_{Mot}{}^2} = \sqrt{98{,}7^2 - 53{,}3^2}\,\Omega = 83{,}1\,\Omega$

$L_{Mot} = 265\,mH$

$U_{R,Mot} = 53{,}3\,\Omega \cdot 2{,}33\,A = 124{,}2\,V$ $\qquad U_{L,Mot} = 83{,}1\,\Omega \cdot 2{,}33\,A = 193{,}6\,V$

Zur Kontrolle: $U = \sqrt{U_{R,Mot}{}^2 + U_{L,Mot}{}^2} = \sqrt{124{,}2^2 + 193{,}6^2}\,V = 230\,V$

Werte aus der Rechnung von oben: $X_{C,K} = \frac{(230\,V)^2}{355\,var} = 149\,\Omega$ $\qquad I_{C,K} = \frac{230\,V}{149\,\Omega} = 1{,}54\,A$

alternativ:

$Q_{L,Mot} = U_L \cdot I_{Mot}$ $\qquad Q_{L,Mot} = 193{,}6\,V \cdot 2{,}33\,A = 451\,var$

$Q_{L,Result} = tan(\varphi_K) * P$ $\qquad \varphi_K = inv\,cos(0{,}95) = 18{,}2°$

$Q_{L,Result} = tan(18{,}2°) * 290{,}3\,W = 95{,}4\,var$

$Q_{C,K} = Q_{L,Mot} - Q_{L,Result}$ $\qquad Q_{C,K} = 451\,var - 95{,}4\,var = 355{,}6\,var$

$I_{C,K} = \frac{Q_{C,K}}{U}$ $\qquad I_{C,K} = \frac{355{,}6\,var}{230\,V} = 1{,}54\,A$

Berechnung des Stromes I_K mit dem cos-Satz (2 Seiten und eingeschlossener Winkel sind gegeben):

Eingeschlossener Winkel: $\beta = 90° - 57{,}3° = 32{,}7°$

$I_K^2 = I_{Mot}^2 + I_{C,K}^2 - 2 \cdot I_{Mot} \cdot I_{C,K} \cdot cos(\beta)$

$I_K^2 = [2{,}33^2 + 1{,}54^2 - 2 \cdot 2{,}33 \cdot 1{,}54 \cdot cos(32{,}7°)]\,A^2 = 1{,}76\,A^2$

$I_K = \sqrt{1{,}76}A = 1{,}33\,A$

Aufgabe 5:

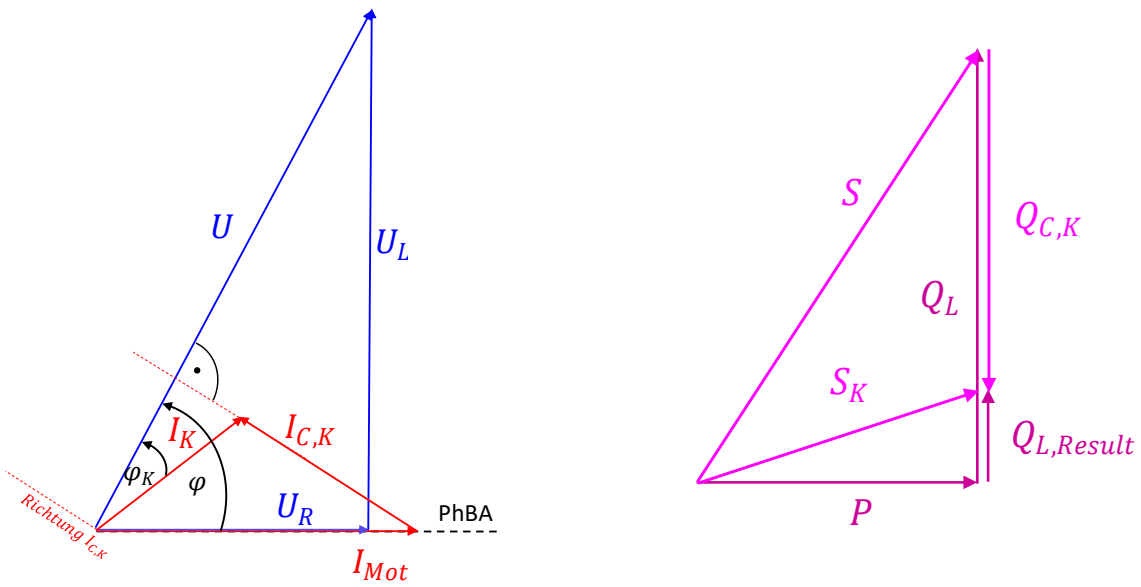

Zeichnen Sie die zugehörigen Zeigerdiagramme für die Leistungen sowie für die Spannungen und Ströme. Wählen Sie selbst einen geeigneten Maßstab aus.

Aufgabe 6: Zeigen Sie rechnerisch durch Zeigeraddition/-operationen, dass sich die drei Leistungen S, $Q_{C,K}$ und S_K proportional zu den drei Strömen I_{Mot}, $I_{C,K}$ und I_K verhalten.

$\underline{I_{Mot}} + \underline{I_{C,K}} = \underline{I_K} \quad \Rightarrow \quad \underline{I_{Mot} \cdot U} + \underline{I_{C,K} \cdot U} = \underline{I_K \cdot U} \quad \Rightarrow \quad \underline{S} + \underline{Q_{C,K}} = \underline{S_K}$

Ergänzung/ Anmerkung:

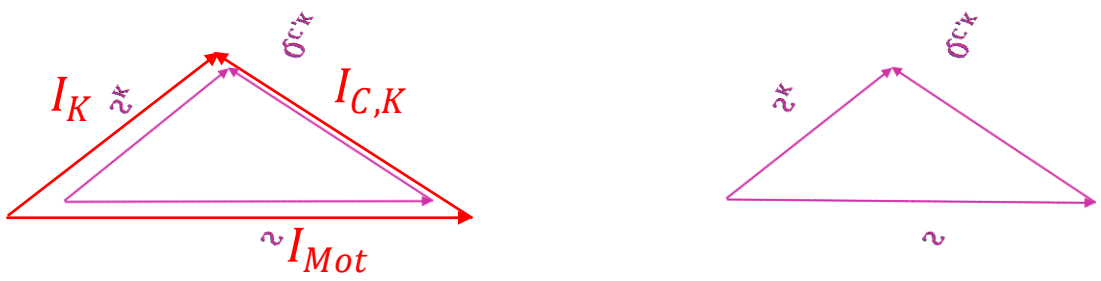

Die Ähnlichkeit der zugehörigen Dreiecke ist nach horizontaler Spiegelung des Leistungsdreiecks (zu erkennen an den spiegelverkehrten Buchstaben im Bild unten) und anschließender Eindrehung (S-Zeiger waagerecht) beim Übereinanderlegen sofort zu sehen.

Diese Ähnlichkeit wird von den Lernenden häufig nicht wahrgenommen, da dies durch die unterschiedliche Lage der zu betrachtenden Dreiecke in beiden Zeigerdiagrammen erschwert wird. Die bereits vorhandene Erkenntnis, dass in einer Parallelschaltung die Strom-, Leitwert- und Leistungsdreiecke winkeltreu sein müssen, kann hier erneut aufgegriffen werden. Interessant ist v. a. die Tatsache, dass die Dreiecke aufgrund der untergeordneten Reihenschaltung nicht mehr rechtwinklig sind. Die Ähnlichkeitsbetrachtung sollte aber auf einen einfachen, grafischen Vergleich beschränkt bleiben (z. B. ausschneiden und übereinanderlegen).

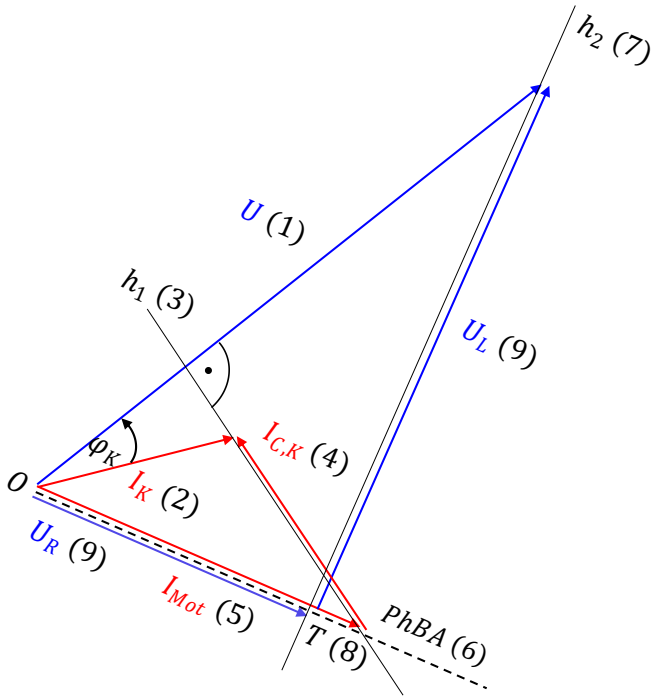

Aufgaben-Variationen: Gesucht sind die maßstäblichen Zeigerdiagramme aller Spannungen und Ströme. Für den kompensierten Motor sind die folgenden Werte bekannt: U, I_K , C_K und $cos(\varphi_K)$ (alternativ: $I_{C,K}$ oder I_{Mot}). Es handelt sich um ein 230V/50Hz-Netz (alternativ: 110V/60Hz-Netz).

Hinweis: Bevor Sie mit der Konstruktion des maßstäblichen Zeigerdiagrammes beginnen, skizzieren Sie ein qualitatives Zeigerdiagramm, aus dem Sie eine Konstruktionsbeschreibung für die eigentliche Aufgabe herausarbeiten können.

Konstruktionsbeschreibung (sachliche und stichpunktartige Ausführung):

1. U-Zeiger im Winkel von ca. 45° zur Horizontalen mit Fuß im Punkt O einzeichnen.
2. I_K-Zeiger im Winkel φ_K nacheilend zum U-Zeiger einzeichnen (Fuß im Punkt O).
3. Hilfslinie h_1 orthogonal (rechtwinklig) zum U-Zeiger durch den Spitzenpunkt des I_K-Zeiger einzeichnen. (Richtung des $I_{C,K}$-Zeigers)
4. Einzeichnen des $I_{C,K}$-Zeigers auf der Hilfslinie h_1(Spitze an Spitze des I_K-Zeigers).
5. Schließen des Stromdreiecks mit dem I_{Mot}-Zeiger (Fuß im Punkt O).
6. Einzeichnen der Phasenbezugsachse (PhBA) in Richtung des I_{Mot}-Zeigers.
7. Hilfslinie h_2 orthogonal zur PhBA durch den Spitzenpunkt des U-Zeigers einzeichnen.
8. Schnittpunkt T von h_2 und PhBA: Teilungspunkt für U_R und $U_{L,Mot}$.
9. Aufteilung des U-Zeigers in seine Komponenten U_R und $U_{L,Mot}$. (U_R zwischen den Punkten O und T mit Fuß in O; $U_{L,Mot}$ zwischen T und Spitze des U-Zeigers mit Fuß im Punkt T)
10. Rückrechnung der gemessenen Zeigerlängen auf die gesuchten Größen.

Aufgaben-Variationen – weitere Hinweise: Das Zeigerbild soll auf rein grafischem Wege, d. h. soweit als möglich ohne Rechnungen erstellt werden. Rechnungen sollten nur für die Ermittlung von Verhältnissen herangezogen werden.

Die Schülerinnen und Schüler wissen, dass die Parallelschaltung die übergeordnete Schaltung ist und damit vorteilhaft mit der Spannung U begonnen werden sollte. Da deren Winkel zur gewählten PhBA (hier in Richtung des Stromes I_{Mot}) zu Beginn noch nicht klar ist, sie aber wissen, dass der Zeiger nach „rechts oben“ zeigen wird, ist das Einzeichnen mit einem Winkel von ca. 45° sinnvoll.

Auf eine Konstruktionsbeschreibung mittels mathematischer „Kurzschrift“ sollte an dieser Stelle verzichtet werden, da diese den Lernenden aus dem Geometrieunterricht der zuführenden Schularten nicht mehr hinreichend geläufig ist und die „sachliche“ Beschreibung weniger von der eigentlichen Thematik ablenkt. Je nach Unterrichtssituation ist auch eine Kürzung der Konstruktionsbeschreibung denkbar. Wenn den Lernenden klar ist, wie z. B. die Spannung U in ihre beiden Komponenten aufzuteilen ist, kann auf die exakte Beschreibung mit der Lage des Fuß- bzw. des Spitzenpunktes verzichtet werden.

Inzwischen besteht die Forderung nach einem sprachsensibel gestalteten Fachunterricht, d. h. einer Förderung von Kompetenzen in der deutschen Sprache als Ergänzung zum reinen Deutschunterricht. Hier eröffnen sich durch die notwendige wörtliche Beschreibung interessante Wege, diesem Förderungsanspruch nachzukommen. Es sollten dann aber vollständig ausgeführte Sätze für die einzelnen Schritte oder auch ein „Konstruktionsaufsatz“ angedacht werden.

GEMISCHTE SCHALTUNG (R II C) + L

Die im Folgenden behandelte Schaltung stellt eine weitere Anordnung von drei Bauelementen R, L und C dar, die über die bisher behandelte Reihenschaltung und Parallelkompensation eines induktiven Verbrauchers, hinausgeht.

Die Aufgabe kann durch den Kupferwiderstand der Spule problemlos ergänzt werden, falls exemplarisch über die im Bildungsplan vorgesehene Grenze von maximal drei Bauelementen hinausgegangen werden soll.

Die am Ende angegebene Lösung mittels komplexer Zahlen dient lediglich als Beispiel der Verknüpfung mit dem Fach Mathematik und geht über den eigentlichen Bildungsplan hinaus. Es sei aber erwähnt, dass „Komplexe Zahlen“ im neuen Bildungsplan für das Fach Mathematik (sowohl im grundlegenden als auch im erhöhten Anforderungsniveau) als Wahlgebiet enthalten sind. Auch ein entsprechendes GFS-Thema wäre denkbar. In jedem Fall ergeben sich durch die Vernetzung von Inhalten beider Fächer interessante Anwendungsmöglichkeiten und den Lernenden können Ausblicke auf künftige Studieninhalte gegeben werden.

Aufgabe 1:

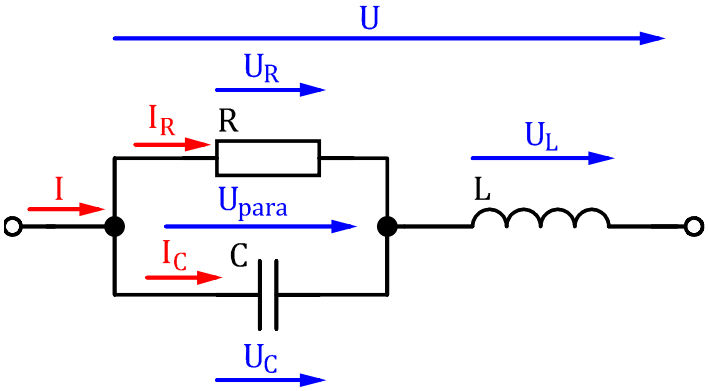

Gegeben ist die nachfolgende Schaltung mit $R = 100\ \Omega$; $X_L = 200\ \Omega$; $X_C = 300\ \Omega$ an der Spannung $U = 230\ V$. Zeichnen Sie die zugehörigen Zeigerdiagramme für die Leistungen sowie für die Spannungen und Ströme und ermitteln Sie den Gesamtstrom I sowie den Phasenwinkel φ_{IU} .

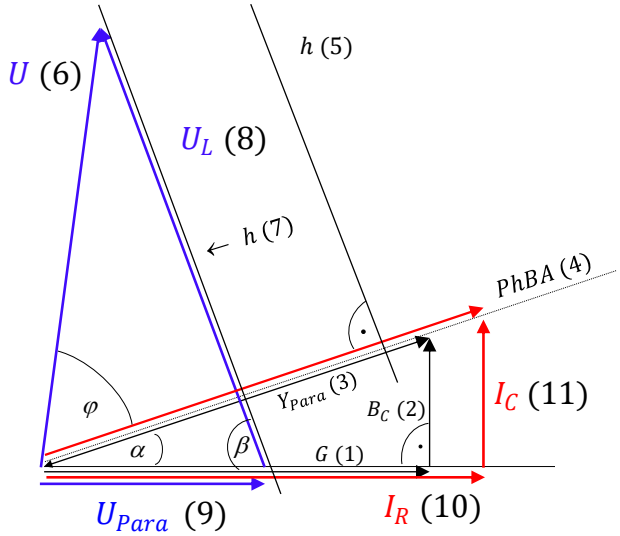

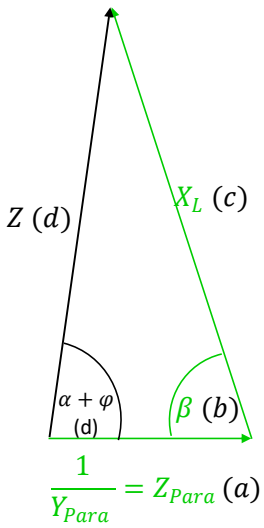

Das Widerstandsdreieck kann auch direkt in das Strom-Spannungsdreieck eingearbeitet werden; allerdings leidet damit die Übersicht, da auch schon das Leitwertdreieck als erste Hilfskonstruktion darin zu finden ist. Die in Klammern gesetzten Zahlen und Buchstaben geben die Abfolge des Einzeichnens der Größen in die Zeigerdiagramme.

Aufgabe 1 – Hinweise für die Lehrkraft: Die folgenden Überlegungen können von den Schülerinnen und Schülern erwartet werden. Die Schülerinnen und Schüler erkennen bzw. wissen, dass

- die Reihenschaltung die übergeordnete Schaltung ist und es sich hier anbieten würde, mit dem Gesamtstrom I zu beginnen; dieser aber weder von seinem Betrag noch von seiner Richtung her zu Beginn bekannt ist;
- das Strom- und das Leitwertdreieck winkeltreu (ähnlich) sind und damit aufgrund der gegebenen Widerstands-/Leitwerte das Leitwertdreieck gezeichnet werden kann;

- sich damit die Richtung des Gesamtstromzeigers zwangsläufig in Richtung Y_{Para} ergeben muss;
- es vorteilhaft ist, mit dem Zeiger für den Wirkleitwert (G) zu beginnen;
- Strom- und Spannungszeiger für einen ohmschen Widerstand die gleiche Richtung aufweisen,
- die Richtung des U_{Para}-Zeigers gleich der Richtung des I_R-Zeigers ist;
- am Kondensator der Strom um 90° der Spannung vorauseilt (und die gleiche Richtung wie der B_C-Zeiger hat);
- aufgrund der übergeordneten Reihenschaltung auch die Spule vom Gesamtstrom I durchflossen wird;
- die Spannung U_L diesem Strom um 90° vorauseilt und sich deren Richtung mittels einer Hilfslinie h vorgeben lässt;
- das Spannungsdreieck winkeltreu (ähnlich) dem Widerstandsdreieck ist und damit der Winkel (β) zwischen U_{Para} und U_L gleich dem Winkel zwischen $Z_{Para} = \frac{1}{Y_{Para}}$und X_L sein muss;
- sich mit einer Hilfskonstruktion des Widerstandsdreiecks auch die Richtung des U-Zeigers ermitteln lässt (gleich der Richtung des Z-Zeigers; Winkel $(\alpha + \varphi)$);
- durch eine Parallelverschiebung der Hilfslinie h im Strom-Spannungs-Zeigerdiagramm an die Spitze des U-Zeigers das Spannungsdreieck schließen lässt.

Damit ist die Abfolge der einzuzeichnenden Zeiger festgelegt und die gesuchten Größen können durch Messung bestimmt werden. Auf der rechten Seite ist die zweite Hilfskonstruktion (Widerstandsdreieck) angegeben.

Aufgabe 2

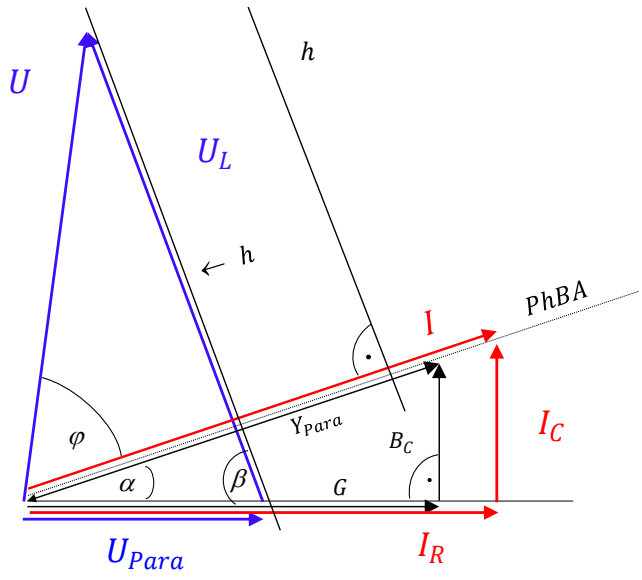

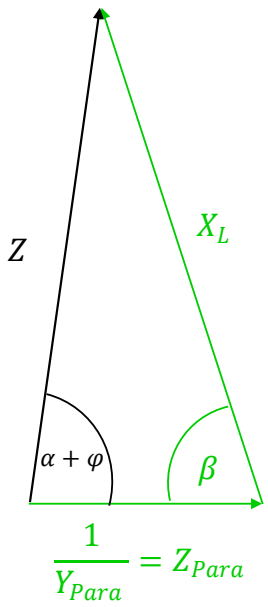

(rechnerisch): Berechnen Sie in der Schaltung nach Aufgabe 1 sämtliche vorkommenden Spannungen und Ströme sowie den Phasenwinkel φ_{IU}.

Hier sollen die oben erstellten Zeigerdiagramme als Skizze dienen.

Scheinwiderstand Z der Parallelschaltung: $Z_{Para} = \frac{1}{Y_{Para}}$ $\quad Z_{Para} = \frac{1}{\sqrt{\left(\frac{1}{100}\right)^2 + \left(\frac{1}{300}\right)^2}} \Omega = 94{,}9\ \Omega$

Winkel α des Stromdreiecks: $\alpha = invtan\left(\frac{B_C}{G}\right)$ $\quad \alpha = invtan\left(\frac{\left(\frac{1}{300}\right)}{\left(\frac{1}{100}\right)}\right) = invtan\left(\frac{1}{3}\right) \approx 18{,}4°$

Winkel β zwischen G und X_L : $\beta = 90° - \alpha$ $\qquad \beta = 71{,}6°$

Berechnung von Z mittels cos-Satz (zwei Seiten und der eingeschlossene Winkel sind gegeben):

$Z^2 = Z_{Para}^2 + X_L^2 - 2 \cdot Z_{Para} \cdot X_L \cdot cos(\beta)$

$Z = \sqrt{(94{,}9\ \Omega)^2 + (200\ \Omega)^2 - 2 \cdot 94{,}9 \cdot 200\ \Omega^2\ cos(71{,}6°)}\ \Omega \approx 192{,}4\ \Omega$

Berechnung des Stromes I: $I = \frac{230\ V}{192{,}4\ \Omega} = 1{,}2\ A$

Berechnung der Spannung über der Spule und der Parallelschaltung:

$U_L = 1{,}2\ A \cdot 200\ \Omega = 240\ V$ $\qquad U_{Para} = 1{,}2A \cdot 94{,}9\Omega = 113{,}9\ V$

Berechnung des Phasenwinkels φ_{IU} mit Sinussatz im (schiefwinkligen) Spannungsdreieck:

$\frac{sin(\varphi_K + \alpha)}{U_L} = \frac{sin(\beta)}{U}$ $\qquad sin(\varphi_K + \alpha) = U_L \cdot \frac{sin(\beta)}{U}$

$sin(\varphi_K + \alpha) = 240\ V \cdot \frac{sin(71{,}6°)}{230V} \approx 0{,}99$ $\qquad \varphi_K + \alpha \approx 81{,}9°$ $\quad \varphi_K \approx 81{,}9° - 18{,}4° \approx 63{,}5°$

Da der Strom nacheilt: positiver Phasenwinkel, d. h. induktives Verhalten

Aufgabe 2 – Hinweise für die Lehrkraft: Als wesentliches Lernziel sollten die Lernenden zu jeder Schaltungsvariante ein qualitatives (nicht maßstäbliches) Zeigerdiagramm (in ausreichender Größe) skizzieren können, um sich über die Lage der verschiedenen Zeiger zueinander im Klaren zu sein.

Für eine das Verständnis fördernde (und nicht nur auf der Ebene der Reproduktion angesiedelte) Berechnung ist eine solche Skizze unerlässlich – auch um gegebenenfalls weitere Hilfswerte eintragen zu können. Dazu wären ebenfalls die o. a. Überlegungen der Schülerinnen und Schüler erforderlich

Aufgabe 3

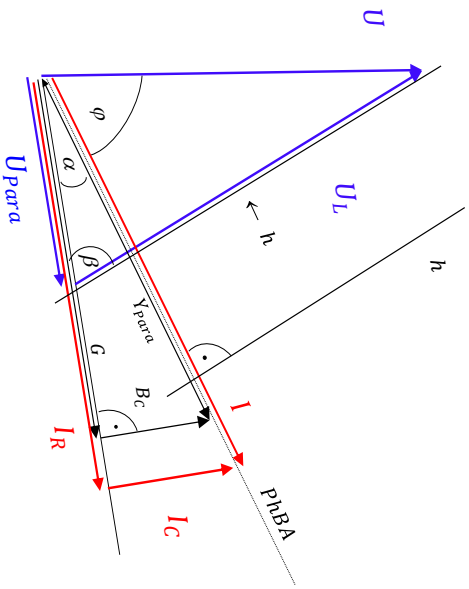

(komplexe Zahlen): Berechnen Sie in der Schaltung nach Aufgabe 1 sämtliche vorkommenden Spannungen und Ströme sowie den Phasenwinkel φ_{IU} mittels komplexer Rechnung.

$R = 100\,\Omega$ $\qquad X_L = 200\,\Omega$ $\qquad X_C = 300\,\Omega$

$$Z_{Para} = \frac{1}{\frac{1}{100} + j\frac{1}{300}}\Omega = (90 - 30j)\Omega \approx 94{,}9 \cdot e^{j-18{,}4°}\,\Omega$$

$Z = Z_{Para} + X_L$ $\qquad Z = (90 - 30j + 200j)\Omega = (90 + 170j)\Omega \approx 192{,}4 \cdot e^{j62{,}1°}\,\Omega$

$I = \frac{U}{Z}$ $\qquad I = \frac{230V}{192{,}4 \cdot e^{j62{,}1°}\Omega} \approx 1{,}20 \cdot e^{j-62{,}1°}A$ $\qquad$ (62,1° nach der Spannung U)

I = 1,2A $\qquad$ φ = 62,1° (induktiv)

$U_L = 200j\Omega \cdot 1{,}20 \cdot e^{j-62{,}1°}A = 240 \cdot e^{j27{,}9°}\,V$

$U_{Para} = 94{,}9 \cdot e^{j-18{,}4°}\Omega \cdot 1{,}20 \cdot e^{j-62{,}1°}A = 113{,}9 \cdot e^{j-80{,}5°}\,V$

Rundungsbedingt ergeben sich leichte Abweichungen gegenüber der nicht komplexen Rechnung.

Hinweis: Da mit $U = 230\,V$ (rein reell) gearbeitet wird, liegt der U-Zeiger auf der positiven reellen Achse. Zur Verdeutlichung ist hier das entsprechend eingedrehte Zeigerdiagramm angegeben. Bezugnehmend auf U sind jetzt alle o. a. Winkel richtig zu sehen.

3.3 Energietechnik – Kreisprozesse (LPE 11)

3.3.1 MÖGLICHE STOFFVERTEILUNG

DAUER	UNTERRICHTSPHASE, INHALT	MATERIAL, MEDIEN	ANGESTREBTES ERGEBNIS, ERWARTETES SCHÜLERVERHALTEN
	Energieformen, Verbrauch Energie	Internet Recherche, Weltaltlas, Unterlagen Energiedienste, Abrechnungen Eine Verbindung zum Fach Sondergebiete der Technik ist möglich, Unterlagen Photovoltaik, Diagramme, Statistiken	Die Schüler kennen unterschiedliche Energieformen, unterschiedliche Energieträger, Sie beschreiben den aktuellen weltweiten Energieverbrauch. Sie entwickeln Strategien, dem Verbrauch der fossilen Energieträger entgegen zu treten. Sie erkennen Energieeinsparpotentiale im eigenen Haushalt
	Allgemeine Gasgesetze, p-V-Diagramm, Zustandsänderungen	Physikalische Versuche, Simulationen, Lernvideos, Fachbuch	Die Schüler kennen die verschiedenen Gasgesetze und entwickeln daraus das allgemeine Gasgesetz. Die Schülerinnen und Schüler können die Zustandsänderungen im p-V-Diagramm darstellen. Die Fachbegriffe der Zustandsänderungen wie isobar, isochor, adiabat, isotherm werden eingeführt. Die Schülerinnen und Schüler können die Zustandsänderungen über die Zustandsgrößen p, V, T beschreiben und berechnen.
	Arbeit und Wärme	Physikalische Versuche, Simulationen, Lernvideos, Fachbuch	Die Schülerinnen und Schüler beschreiben und berechnen die zu- oder abgeführten Arbeiten und Wärmemengen und können diese im p-V-Diagramm kennzeichnen
	Kreisprozesse, rechtsgängig (Otto, Diesel)	Fachbuch, Lernvideos, Simulationen Tablet-Einsatz	Die Schüler können die Zustandsänderungen zu rechtsgängigen Kreisprozessen zusammensetzen. Sie erkennen den Unterschied der beiden Prozesse (idealisiert) und berechnen sowohl die Zustandsgrößen als auch die Arbeiten, Wärmen und Wirkungsgrade. Die Schüler modellieren durch Änderung der Zustandsgrößen einen idealen Diesel- bzw. Otto-Prozess.
	Kreisprozess, rechtsgängig (Stirlingmotor)	Versuch, Lernvideo, Tablet, Fachbuch	Die Schüler erkennen den Stirling-Motor als Unterschied zu den vorher behandelten Verbrennungsmotoren. Sie können den Kreisprozess im p-V-Diagramm beschreiben und die Zustandsgrößen sowie die Arbeiten, Wärmen und Wirkungsgrade berechnen.
	Kreisprozess, linksgängig (Wärmepumpe)	Fachbuch, Firmenunterlagen, Schülerreferate	Die Schüler können die Unterschiede zum rechtsgängigen Kreisprozess beschreiben und in einem p-V-Diagramm darstellen. Sie beschreiben die Einsatzmöglichkeiten einer Wärmepumpe und beurteilen die Wirtschaftlichkeit
	Kraftwerksarten (integrativ: Energieflussbild, Blockschaltdiagramm	Exkursionen, Schülerreferate, Tableteinsatz, Fachbuch	Die Schüler beschreiben unterschiedliche Kraftwerksarten und deren Funktionsweisen.

			Sie stellen die Kraftwerke in Blockschaltdiagrammen dar und beschreiben den Energiefluss. Die Schülerinnen und Schüler führen einfache physikalische Berechnungen, wie Energie, Leistung (insbesondere bei Pumpspeicherkraftwerden) durch.

3.3.2 FACHLICHE HINWEISE

In der folgenden Unterrichtseinheit sollen die Kreisprozesse des Otto- und Dieselmotors erarbeitet werden.

Die folgenden fachlichen Voraussetzungen sind dazu notwendig:

- Das allgemeine Gasgesetz ist bekannt.
- Die thermodynamischen Zustandsgrößen sind bekannt (p, V, T).
- Die Zustandsänderungen isobar, isochor, isotherm, adiabat können beschrieben und im p-V-Diagramm skizziert werden.

3.3.3 METHODISCH-DIDAKTISCHE HINWEISE

Die Unterrichtseinheit folgt dem Schema der kooperativen Lernmethode „**Think-Pair-Share**“.

In den Phasen Pair und Share interagieren die beteiligten Personen gemeinsam und in wechselseitigem Austausch, um Kenntnisse und Fertigkeiten zu erwerben. Lernen wird dabei als soziales Geschehen, als aktiver und kommunikationsbasierter Prozess begriffen. Diskussions- und Reflexionsphasen dienen der Erarbeitung und Überprüfung des Arbeitsauftrages. Durch die Auseinandersetzung mit heterogenen Perspektiven ist dieses Lernarrangement sehr gut geeignet, um Kooperations- und Kommunikationsfähigkeiten zu entwickeln und zu fördern.

In dieser Unterrichtseinheit werden jeweils 3er-Gruppen gebildet.

Arbeitsphase 1 – „Think“: Jedes Gruppenmitglied setzt sich zunächst in Einzelarbeit mit einem von drei verschiedenen Themen auseinander. Die Vergabe der Themen 1 (leicht) bis 3 (schwer) an die Mitglieder einer Dreiergruppe kann zur Binnendifferenzierung genutzt werden. Das Ergebnis dieser Phase wird als „**Table-Set**“ (siehe Bild am Ende von 3.3.4) festgehalten. (Zeit: 30 min)

Arbeitsphase 2 – „Pair“: Nun stellt jedes Gruppenmitglied anhand des „Table-Sets“ sein Ergebnis in der Dreiergruppe vor. Der dabei stattfindende Austausch dient der wechselseitigen Ergänzung und der Kontrolle des eigenen Verständnisses. (Zeit: 15 min)

Zur weiteren Vertiefung wird dieser Durchgang wiederholt, allerdings wählt diesmal das präsentierende Mitglied ein Thema, das es nicht selbst bearbeitet hat. (Zeit: 15 min)

Arbeitsphase 3 – „Share“: In den Phasen „Think“ und „Pair“ wurde Vorwissen zu den Zustandsänderungen idealer Gase auf den idealisierten Otto- und Dieselprozess angewandt. Dies soll nun erweitert und vertieft werden, indem die Dreiergruppen gemeinsam die zu- und abgeführten Arbeiten, sowie Wärmen in den p-V-Diagrammen des Table-Sets kennzeichnen. (Zeit: 25 min)

Es kann abschließend eine sogenannte Expertenrunde durchgeführt werden, in welcher jeweils zwei Gruppenmitglieder zwischen Dreiergruppen getauscht werden. Das übrig gebliebene Gruppenmitglied stellt das „Table-Set“ den zwei neuen Gruppenmitgliedern vor. Dieser Tausch erfolgt noch zwei weitere Male. (Zeit: 25 min)

Am Ende können die Table-Sets der jeweiligen Gruppen kopiert und den entsprechenden Schülern ausgehändigt werden.

3.3.4 ARBEITSMATERIALIEN/AUFGABEN

ARBEITSPHASE 1 – „THINK“

Infoblatt Viertakt-Motor

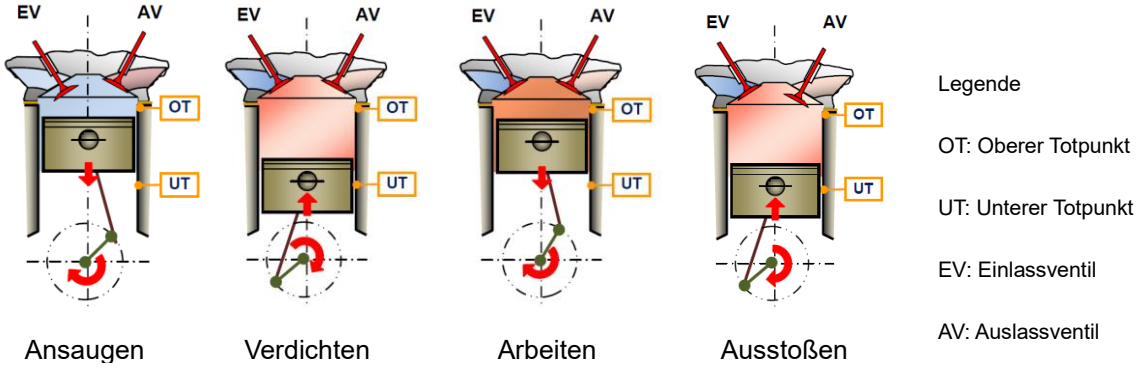

Wie Sie bestimmt wissen, arbeiten die meisten Verbrennungsmotoren nach dem Viertakt-Prinzip. Ein Takt entspricht dem Hub des Kolbens vom oberen Totpunkt (OT) zum unteren Totpunkt (UT) oder

umgekehrt. Was dabei passiert, ist Folgendes:

1. TAKT: OT → UT	• Öffnen des Einlassventils • Ansaugen von Frischluft (oder Gemisch)
2. TAKT: UT → OT	• Schließen des Einlassventils • Verdichten der Luft (oder des Gemisches) • beim Dieselmotor oder Otto-Motor mit Einspritzung: Einspritzen des Brennstoffs in den Brennraum am Ende des 2. Taktes
3. TAKT: OT → UT	• elektrische Zündung (beim Otto-Motor) oder Selbstzündung (beim Dieselmotor) des Gemisches. • Verbrennung und Expansion des Gemisches
4. TAKT: UT → OT	• Öffnen des Auslassventils. • Auspuffen der Abgase (bis Druckausgleich mit der Umgebung erfolgt ist). • Ausstoßen der Abgase (durch Kolbenbewegung aufwärts)

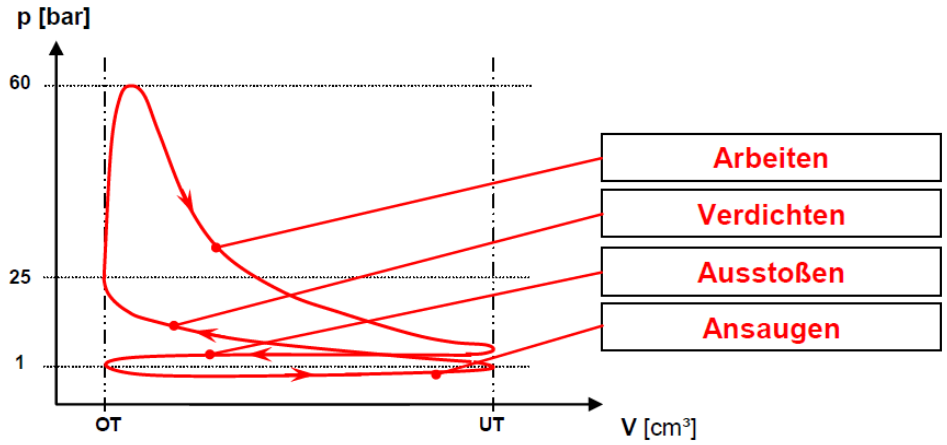

In einem p-V-Diagramm sehen die vier Takte für einen Otto-Motor dann ungefähr so aus:

Genauso wie an der Tankstelle muss man auch in der Thermodynamik aufpassen, ob es sich um einen Benzinmotor oder einen Dieselmotor handelt, denn den beiden Antriebsarten liegen unterschiedliche thermodynamische Prozesse zugrunde.

Aufgabe 1 (leicht): Lesen Sie das Infoblatt zum Viertaktmotor in Ruhe durch und bearbeiten Sie die folgenden Punkte in Einzelarbeit. Nehmen Sie sich dazu 30 min Zeit.

- Beschreiben Sie die Funktionsweise eines 4-Takt-Motors.
- Erklären Sie die 4 Takte an einem p-V-Diagramm.
- Übertragen Sie ihre Ergebnisse in ihr Feld des vorliegenden Table-Sets.

Infoblatt Ottoprozess:

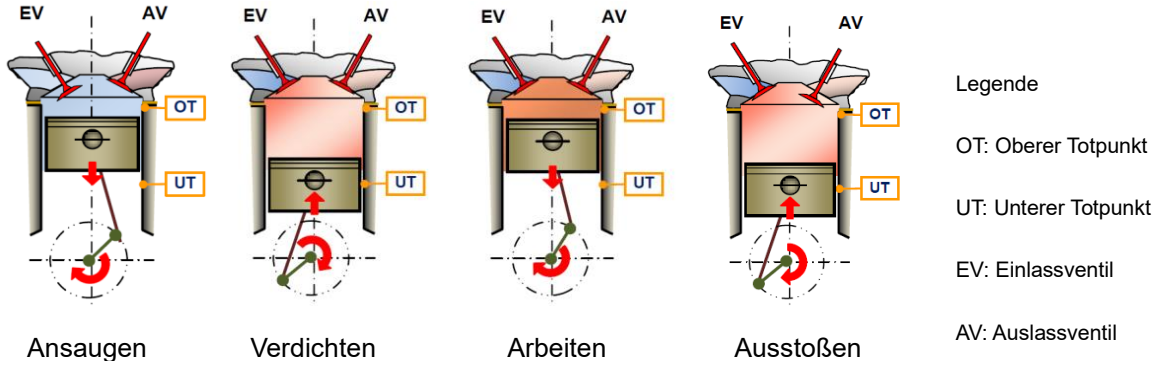

Um einen Ottoprozess mit den Hilfsmitteln der Thermodynamik modellieren zu können, müssen zuerst

ein paar vereinfachende Annahmen getroffen und Begriffe definiert werden.

Das **Verdichtungsverhältnis** ε ist das Verhältnis des Volumens über dem Kolben im UT zu dem im OT. Das durch den Kolben bewegte Volumen wird Hubvolumen oder **Hubraum** V_{Hub} genannt. Das Volumen oberhalb des Kolbens, wenn dieser im oberen Totpunkt steht, wird **Kompressionsvolumen** V_{Komp} genannt. Das Verdichtungsverhältnis wird wie folgt definiert:

$$\varepsilon = \frac{V_{Hub+}V_{Komp}}{V_{Komp}} = \frac{V_{max}}{V_{min}}$$

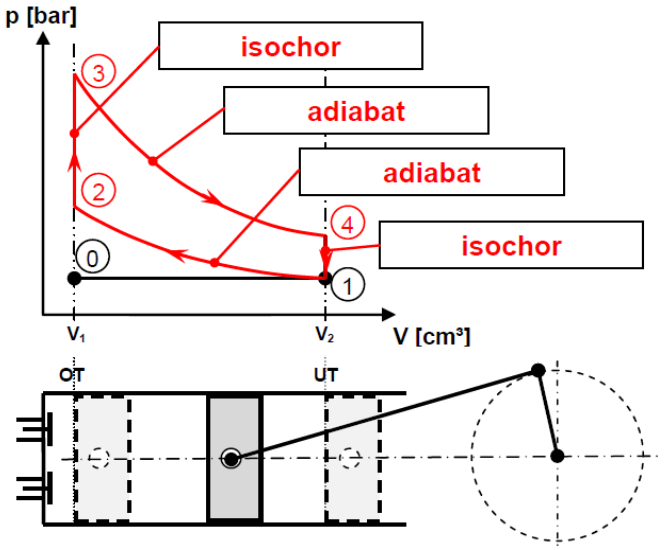

Damit aus den realen Abläufen im Motor der idealisierte Otto-Prozess werden kann, macht man in der Thermodynamik die folgenden Annahmen zur Modellierung der Zustandsänderungen:

1 → 2: ADIABATE VERDICHTUNG	Die Verdichtung des Gemisches ruft eine Erhöhung von Druck und Temperatur hervor. Idealisiert angenommen findet aber kein Wärmeaustausch mit der Umgebung statt. Das Ganze passiert während des 2. Taktes.
2 → 3: ISOCHORE WÄRMEZUFUHR	Die Verbrennung wird als eine reine Zufuhr der Wärme behandelt. Diese findet so schnell statt, dass sich das Volumen dabei nicht wesentlich ändert. Die entsprechende Zustandsänderung kann daher idealisiert als isochor behandelt werden. Diese Zustandsänderung passiert zu Beginn des 3. Taktes.
3-4: ADIABATE EXPANSION	Während der Expansion des verbrennenden Gemisches sind alle Ventile geschlossen. Das Volumen vergrößert sich, Druck und Temperatur sinken. Auch hier findet wie bei der Verdichtung kein Wärmeaustausch mit der Umgebung statt.
4-1: ISOCHORE WÄRMEABGABE	Diese Zustandsänderung passiert während des 4. und 1. Taktes. Es ist also entweder das Einlass- oder das Auslassventil geöffnet. Das Volumen kann hier als annähernd konstant angenommen werden. Der Austausch der heißen Abgase durch neue, kalte Luft oder neues Gemisch wird vereinfachend durch die isochore Abgabe der Wärme ersetzt.

Aufgabe 1 (mittelschwer): Lesen Sie das Infoblatt zum Otto-Prozess in Ruhe durch und bearbeiten Sie die folgenden Punkte in Einzelarbeit. Nehmen Sie sich dazu 30 min Zeit.

- Skizzieren Sie das p-V-Diagramm des Otto-Motors auf ihrem Table-Set-Feld.
- Benennen Sie die 4 Zustandsänderungen und notieren Sie auch diese auf ihrem Table-Set-Feld.
- Erklären Sie auf ihrem Table-Set-Feld, was man unter dem Verdichtungsverhältnis versteht.

Infoblatt Dieselprozess:

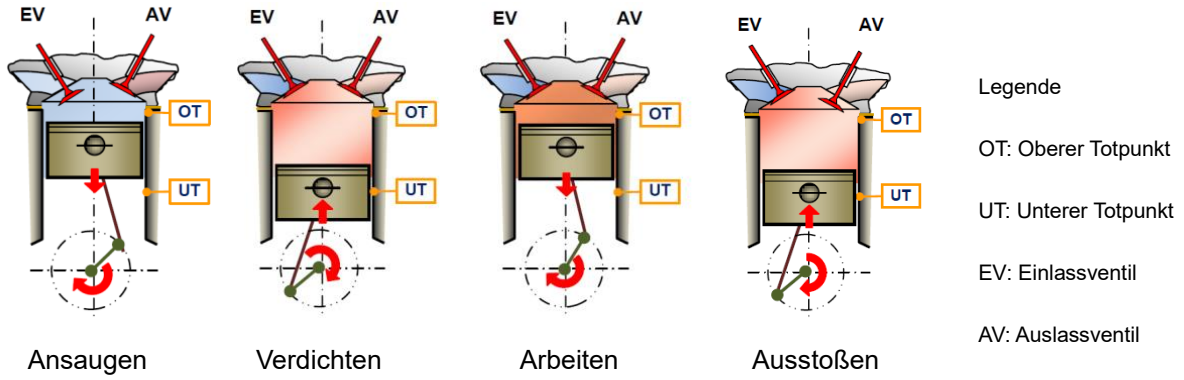

Um einen Dieselprozess mit den Hilfsmitteln der Thermodynamik modellieren zu können, müssen zuerst ein paar vereinfachende Annahmen getroffen und Begriffe definiert werden.

Das **Verdichtungsverhältnis** ε ist das Verhältnis des Volumens über dem Kolben im UT zu dem im OT. Das durch den Kolben bewegte Volumen wird Hubvolumen oder **Hubraum** V_{Hub} genannt. Das Volumen oberhalb des Kolbens, wenn dieser im oberen Totpunkt steht, wird **Kompressionsvolumen** V_{Komp} genannt. Das Verdichtungsverhältnis wird wie folgt definiert:

$$\varepsilon = \frac{V_{Hub+}V_{Komp}}{V_{Komp}} = \frac{V_{max}}{V_{min}}$$

Der Dieselmotor arbeitet generell mit einem höheren Verdichtungsverhältnis als der Otto-Motor. Aufgrund der hohen Verdichtung herrschen im Motor hohe Temperaturen. Damit sich das Gemisch im Brennraum des Motors nicht frühzeitig von selbst entzündet, wird beim Dieselmotor der Brennstoff erst kurz vor dem Ende der Verdichtung eingespritzt und die Verbrennung beginnt dann von selbst. Das passiert kurz vor dem oberen OT, an dem der Druck am höchsten ist und der Kolben sich eher langsam bewegt. Aus diesem Grund wird die Wärmezufuhr während der Verbrennung als isobar angenommen.

Das Verhältnis des Volumens am Ende der Verbrennung zum Volumen zu deren Beginn wird als **Einspritzverhältnis** φ bezeichnet:

$$\varphi = \frac{V_3}{V_2}$$

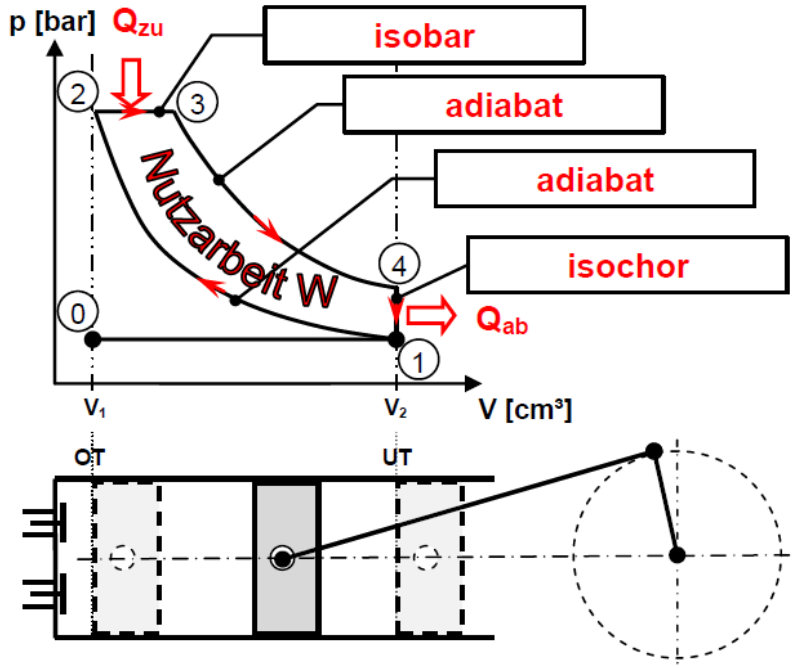

1 → 2: ADIABATE VERDICHTUNG	Die Verdichtung des Gemisches ruft eine Erhöhung von Druck und Temperatur hervor. Idealisiert angenommen findet aber kein Wärmeaustausch mit der Umgebung statt. Das Ganze passiert während des 2. Taktes.
2 → 3: ISOBARE WÄRMEZUFUHR	Die Verbrennung des Gemisches wird hier als Zufuhr der Wärme bei konstantem Druck behandelt. Diese Zustandsänderung passiert zu Beginn des 3. Taktes.
3 → 4: ADIABATE EXPANSION	Während der Expansion des verbrennenden Gemisches sind alle Ventile geschlossen. Das Volumen vergrößert sich, Druck und Temperatur sinken. Auch hier findet wie bei der Verdichtung kein Wärmeaustausch mit der Umgebung statt.
4 → 1: ISOCHORE WÄRMEABGABE	Diese Zustandsänderung passiert während des 4. und 1, Taktes. Es ist also entweder das Einlass- oder das Auslassventil geöffnet. Das Volumen kann hier als annähernd konstant angenommen werden. Der Austausch der heißen Abgase durch neue, kalte Luft oder neues Gemisch wird vereinfachend durch die isochore Abgabe der Wärme ersetzt.

Aufgabe 1 (schwer): Lesen Sie das Infoblatt zum Dieselprozess in Ruhe durch und bearbeiten Sie die folgenden Punkte in Einzelarbeit. Nehmen Sie sich dazu 30 min Zeit.

- Skizzieren Sie das p-V-Diagramm des Dieselmotors auf Ihrem Table-Set-Feld.
- Benennen Sie die 4 Zustandsänderungen und notieren Sie auch diese auf Ihrem Table-Set-Feld.
- Erklären Sie, was man unter dem Verdichtungsverhältnis und dem Einspritzverhältnis versteht.
- Überlegen Sie, weshalb der Dieselmotor ein sehr hohes Verdichtungsverhältnis besitzt.

PHASE 2 – „PAIR“

Aufgabe 2: Erklären Sie jeweils Ihr Ergebnis den anderen Gruppenmitgliedern. (Zeit: 15min)

Jedes Gruppenmitglied stellt den anderen beiden Gruppenmitgliedern ein Thema der Einzelarbeit vor, das nicht von ihm selbst bearbeitet wurde. (Zeit: 15 min)

PHASE 3 – „SHARE“

Aufgabe 3: Kennzeichnen Sie auf dem Table-Set im p-V-Diagramm des idealisierten Otto-Prozesses die zu- und abgeführte Wärme sowie die zu- und abgeführte Arbeit und die sich daraus ergebende Nutzarbeit. Wiederholen Sie dies für den Dieselprozess. Tragen Sie im mittleren Feld des Table-Sets die Formelzeichen der Wärmen und Arbeiten ein. (Zeit: 25 min)

Aufgabe 4: Jeweils Zwei Mitglieder werden nun zwischen zwei Gruppen getauscht. Das übrig gebliebene Gruppenmitglied stellt als Experte das „Table-Set“ den zwei neuen Gruppenmitgliedern vor. Dieser Tausch erfolgt noch zwei weitere Male. (Zeit: 25 min)

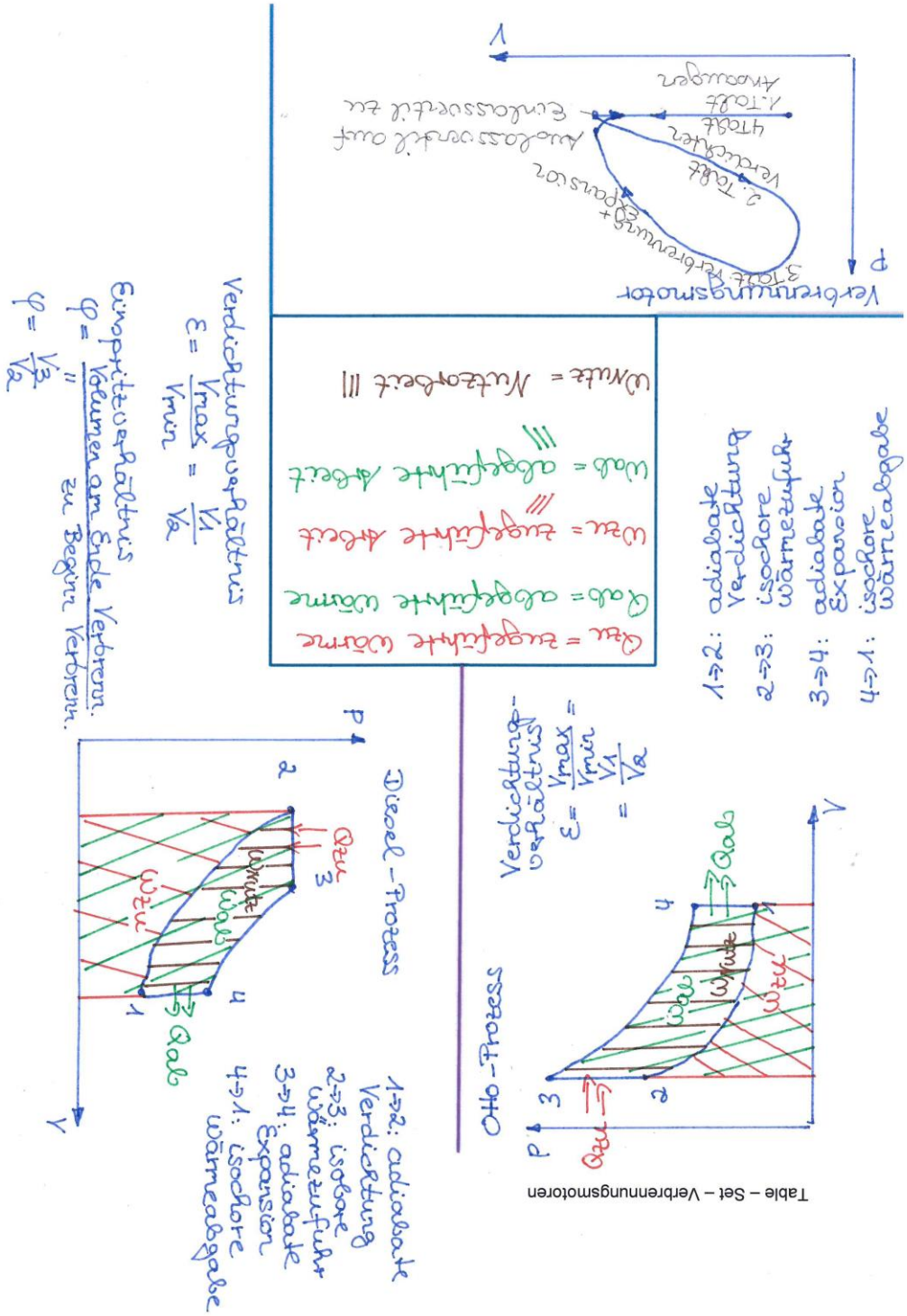

Table-Set am Ende des gesamten Durchgangs „Think-Pair-Share“

3.3.5 WEITERFÜHRENDE HINWEISE/LINKS

Die Zustandsgrößen sowie Wärmemengen, Arbeiten und Wirkungsgrade können nun in den folgenden Unterrichtseinheiten berechnet werden. Ebenso sollte der Stirling-Motor in anschließenden Unterrichtseinheiten erarbeitet werden. Dieser wurde in der dargestellten Unterrichtseinheit bewusst nicht behandelt, da es sich nicht um einen Verbrennungsmotor handelt.

3.4 Mechatronische Systeme II – Zählfunktionen (BPE 14)

3.4.1 VERLAUFSPLAN/STOFFVERTEILUNG DER UNTERRICHTSEINHEIT

DAUER	UNTERRICHTSPHASE, INHALT	MATERIAL, MEDIEN	ANGESTREBTES ERGEBNIS, ERWARTETES SCHÜLERVERHALTEN
	Problemstellung führt zur Einführung einer Zählfunktion; Grundlegende Eigenschaften und Beschaltung der Vorwärts- und Rückwärtserzähler erarbeiten und diese auf die Problemstellung anwenden.	Arbeitsblatt, ggf. Simulation	• erkennen, dass bisherige Funktionen zur Lösung der Problemstellung nicht ausreichen • kann Zählerfunktionen normgerecht darstellen und die Ein- und Ausgänge benennen • kann Zählerfunktionen im Anwendungsfall einsetzen
	Problemstellung durch weitere Fragestellungen ergänzen, die mit Zählfunktionen umgesetzt werden	Arbeitsblatt, ggf. Simulation	

3.4.2 FACHLICHE HINWEISE

Die Inhalte der Bildungsplaneinheit Mechatronische Systeme II wurden um die Zählfunktionen nach IEC 61131 erweitert. Die Norm sieht drei verschiedene Zählertypen vor: Vorwärtszähler (CTU – count up), Rückwärtszähler (CTD – count down) und kombinierter Vorwärts-Rückwärtszähler (CTUD – count up-down).

Die Zählfunktionen verfügen neben booleschen Ein- und Ausgänge auch jeweils über einen Ein- und Ausgang vom Typ Integer. Die Thematisierung unterschiedlicher Datentypen ist an dieser Stelle nicht verbindlich vorgesehen, bietet sich aber zur Ergänzung an. Vertiefend wird hier auch die Verwendung des Ausgang CV, der den Zählerstand als Integerwert bereitstellt, im Zusammenhang mit dem Vergleicher aufgezeigt. Auch dieser ist nicht Bestandteil des Bildungsplans, aber aufgrund seiner leichten Zugänglichkeit eine gute Möglichkeit, die Verwendung aller Ausgänge aufzuzeigen.

3.4.3 METHODISCH-DIDAKTISCHE HINWEISE

Mit der vorliegenden Problemstellung „Spülmitteldosierung“ werden die Zählfunktionen motiviert. Zunächst erfolgt eine Vorstellung und Besprechung des Beispiels durch die Lehrkraft und es wird die Frage nach der Ansteuerung der Pumpe aufgeworfen, welche auf die Verwendung einer Zählfunktion führt.

Bevor die Schülerinnen und Schüler das Programm für die Ansteuerung der Pumpe erstellen, beschäftigen sie sich in der ersten Aufgabe mit dem grundsätzlichen Verhalten der Zählfunktionen. Sie setzen sich ohne direkten Bezug auf die ursprüngliche Problemstellung mit den Zählfunktionen auseinander, um die Eigenschaften der Ein- und Ausgänge mithilfe der im Unterricht eingeführten Software zur Programmierung Speicherprogrammierbarer Steuerungen (Codesys, TIA, WinSPS, o. ä.) selbst herauszufinden. Dazu beschalten sie die Eingänge alle drei Zählertypen jeweils mit einem Taster bzw. mit einer Konstanten und den Ausgang mit einer Lampe, simulieren das Programm und halten ihre Erkenntnisse fest. Dazu steht ihnen eine Übersicht der Zählfunktionen mit ihren Symbolen oder ein Auszug aus der Formelsammlung zum Ergänzen zur Verfügung. Je nach Leistungsstand der Klasse kann die Übersicht

auch mit einer kompletten Beschreibung der Ein- und Ausgänge ausgegeben werden, welche die Schülerinnen und Schüler mit ihren Simulationsergebnissen lediglich überprüfen. Anhand der Aufgabe 1 begreifen die Schülerinnen und Schüler grundlegende Zählereigenschaften, z. B. dass sich der Zählerwert CV nur bei einer Signaländerung an den Eingängen CD oder CU ändert, während ein dauerhaft anliegendes Eingangssignal zu keiner Änderung führt. Der Ausgang CV, als nicht boolescher Ausgang, wird zunächst nicht betrachtet.

In TIA und WinSPS ist zu beachten, dass die normgerechte Programmierung der Zählfunktionen nur mit den Systemfunktionsbausteinen SBF0 (Vorwärtszähler), SBF1 (Rückwärtszähler) und SBF2 (Vorwärts-/Rückwärtszähler) möglich ist. Die Zählfunktionen Z_VORW, Z_RUECK und ZAEHLER sind firmenspezifische Zählbausteine.

In den nachfolgenden Aufgaben 2 und 3 werden die Zählfunktionen auf die eingangs besprochenen Problemstellung angewandt. Es erfolgt die Umsetzung sowohl mit einem Vorwärts-, als auch mit einem Rückwärtszähler. In den weiteren Aufgaben 4 und 5 wird die Anwendung der Zählfunktionen in Kombination mit logischen Grundverknüpfungen geübt, sowie die Kombination von Zählfunktionen.

Um die Bedeutung bzw. die Einsatzmöglichkeit des Ausgang CV zu behandeln, wird mit der Aufgabe 6 der Vergleicher eingeführt. Dieser ist im Bildungsplan nicht enthalten, bietet sich hier aber z. B. auch zur Behandlung von Datentypen als Vertiefung an.

Zusammengefasst, besteht das didaktische Konzept dieser Unterrichtssequenz aus:

- Problemstellung
- Selbstständige und praktische Auseinandersetzung mit einer neuen Funktion
- Anwendung der neuen Funktion auf die Problemstellung
- Erweiterung der Problemstellung

Diese Abfolge kann auch auf andere Inhalte der Bildungsplaneinheit 14 angewandt werden. Ist die Vorgehensweise einmal eingeführt, können die Schülerinnen und Schüler zunehmend ohne weitere Hinweise mit neuen Funktionen konfrontiert werden. Auch die Nutzung der Hilfefunktion der Software kann in diesem Zusammenhang angesprochen werden. Neben fachlichen Inhalten erwerben die Schülerinnen und Schüler somit auch Kompetenzen wie selbstständiges Arbeiten oder eigenständiger Wissenserwerb unter Zuhilfenahme von Unterstützungsangeboten.

Es wird angenommen, dass der Unterricht in einem Computerraum stattfindet und die Schülerinnen und Schüler mit einer Software für Speicherprogrammierbare Steuerungen vertraut sind. Um die Aufgabenstellung zu veranschaulichen, bieten sich die Visualisierungstools Codesys Visualization, SPS-VISU, o. ä. an. Optimal ist die Ausgabe der erstellten Visualisierungsdatei an die Schülerinnen und Schüler, sodass diese ihr Programm nicht nur über die Simulation, sondern auch mittels der Animation überprüfen können.

Findet der Unterricht nicht in einem Computerraum statt, muss die Aufgabe 1 angepasst werden. Alternativ kann dann das Ausprobieren und Herausfinden der Zählereigenschaften anhand einer von der Lehrkraft durchgeführten Simulation erfolgen. Wenn dies ebenfalls nicht möglich ist, bekommen die

Schülerinnen und Schüler das Ergebnis von Aufgabe 1 als Übersicht und die Lehrkraft erläutert die einzelnen Ein- und Ausgänge.

3.4.4 ARBEITSMATERIALIEN/AUFGABEN

PHASE 1 – PROBLEMSTELLUNG UND MOTIVATION DER ZÄHLFUNKTIONEN

Spülmitteldosierung: In einer industriellen Spülmaschine erfolgt die Zugabe des Spülmittels über eine Pumpensteuerung. Das Spülmittel wird vom Spülmittelbehälter mit der Pumpe in die Spülmaschine gepumpt und mit dem zugeführten Wasser gemischt. Die notwendige Menge des Spülmittels wird über ein Bedienfeld eingegeben und mit INIT (Initialisierung) das Spülprogramm gestartet. Mit dem Durchflussmesser B1 wird die Menge des Spülmittels erfasst. Ist die eingestellte Spülmittelmenge erreicht, wird die Pumpe ausgeschaltet.

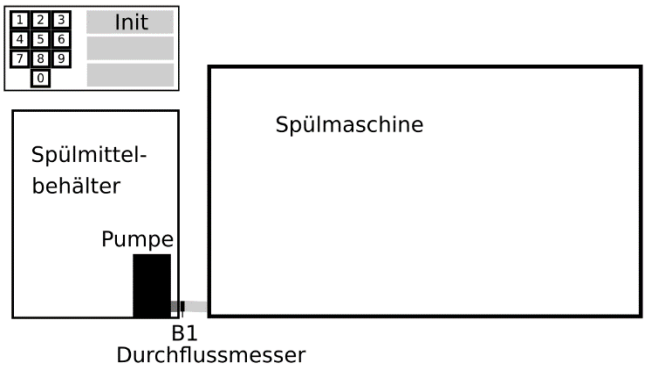

Technologieschema der Spülmittedosierung

Hinweis: Der hier verwendete Durchflussmesser besitzt in seinem Inneren ein Flügelrad, welches von der strömenden Flüssigkeit in Bewegung versetzt wird. Am Flügelrad befindet sich ein Permanentmagnet, der in der Auswertelektronik Impulse hervorruft, deren Anzahl ein Maß für die Durchflussmenge ist. Die Anzahl der Impulse wird über eine Zählfunktion erfasst.

Der hier verwendete Sensor liefert an seinem Ausgang B1 2200 Impulse pro Liter.

ZUORDNUNGSTABELLE			
Eingänge der Steuerung	S1	Taster INIT	S1 = 1 wenn Taster betätigt
	B1	Durchflussmesser	B1 = 0→1→0 bei jeder Umdrehung
Ausgang der Steuerung	Q1	Pumpe	Q1 = 1 Pumpe an

PHASE 2 – SELBSTSTÄNDIGES ERARBEITEN DER ZÄHLFUNKTIONEN

Aufgabe 1: Die Tabelle zeigt die drei Zählfunktionen mit ihrem jeweiligen Symbol.

ZÄHLFUNKTION	SYMBOL	BESCHREIBUNG
Vorwärtszähler CTU	CTU CU Q RESET CV PV	
Rückwärtszähler CTD	CTD CD Q LOAD CV PV	
Vorwärts-/Rückwärtszähler CTUD	CTUD CU QU CD QD RESET CV LOAD PV	

Untersuchen Sie die Bedeutung und die Eigenschaften der Ein- und Ausgänge und halten Sie ihre Erkenntnisse in der Spalte Beschreibung fest. Gehen Sie dabei folgendermaßen vor:

- Öffnen Sie eine neue Datei in der Software für speicherprogrammierbare Steuerungen.
- Deklarieren Sie in der Variablentabelle/Symboltabelle zwei Taster S1 und S2 als Eingänge, eine Lampe P als Ausgang und die Instanz des Funktionsbausteins Zaehler_V.
- Erstellen Sie ein Netzwerk mit einem Vorwärtszähler, den Sie dem Katalog oder der Bibliothek der Software entnehmen.
- Belegen Sie die booleschen Eingänge CU und RESET jeweils mit den Tastern S1 und S2, den booleschen Ausgang Q mit der Lampe P und Eingang PV mit dem Wert 5. Der Ausgang CV bleibt unberücksichtigt.
- Starten Sie die Simulation und schalten Sie ggfs. das Beobachtungstool der Software ein.
- Betätigen Sie die Taster der Eingänge und beobachten Sie das Verhalten des Ausgangs. Tragen Sie Ihre Erkenntnisse in der Tabelle ein.
- Halten Sie außerdem fest, wie sich der Zählerwert CV verhält, wenn bei einem Vorwärtszähler der eingestellte Wert PV erreicht ist und der Eingang CU einen weiteren Zählimpuls erhält.
- Wiederholen Sie die Vorgehensweise für die zwei weiteren Zählfunktionen.
- Halten Sie ebenfalls fest, wie sich der Zählerwert CV verhält, wenn bei einem Rückwärtszähler der Wert CV = 0 erreicht ist und der Eingang CD einen weiteren Zählimpuls erhält.

ZÄHLFUNKTION	SYMBOL	BESCHREIBUNG
Vorwärtszähler CTU	CTU CU Q RESET CV PV	• Eine Signaländerung am Eingang CU (count up) von 0 auf 1 erhöht den Zählerwert CV (count value) des Zählers um 1. • Liegt am Eingang RESET eine 1 an, wird der Zählerwert CV des Zählers auf 0 zurückgesetzt (Initialisierung auf 0). • Der Wert am Eingang PV (preset value) wird als ganze Zahl (Integer) angelegt. • Sobald der Zählerwert CV ≥ PV ist, wechselt der Ausgang Q seinen Zustand von 0 auf 1. • Am Ausgang CV liegt der aktuelle Zählerwert des Zählers in binärer Form vor.
Rückwärtszähler CTD	CTD CD Q LOAD CV PV	• Eine Signaländerung am Eingang CD (count down) von 0 auf 1 verringert den Zählerwert CV des Zählers um 1. • Liegt am Eingang Load eine 1 an, wird der am Eingang PV (preset value) anliegende Wert als Zählerwert CV des Zählers geladen (Initialisierung auf PV). • Der Wert am Eingang PV (preset value) wird als ganze Zahl (Integer) angelegt. • Sobald CV ≤ 0 ist, wechselt der Ausgang Q seinen Zustand von 0 auf 1. • Am Ausgang CV liegt der aktuelle Zählerwert des Zählers in binärer Form vor.
Vorwärts-/Rückwärtszähler CTUD	CTUD CU QU CD QD RESET CV LOAD PV	• Der Ausgang QU entspricht dem Ausgang Q des CTU. • Der Ausgang QD entspricht dem Ausgang Q des CTD. • Alle anderen Ein- und Ausgänge verhalten sich wie die entsprechenden Anschlüsse beim Vorwärts- und Rückwärtszähler.

PHASE 3 – ANWENDUNG DER ZÄHLFUNKTIONEN AUF DIE PROBLEMSTELLUNG

Aufgabe 2:

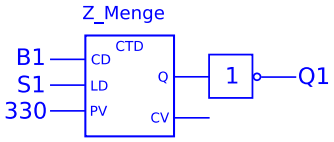

Die Spülmittelmenge beträgt 150 mL. Erstellen Sie das Netzwerk für die Ansteuerung des Pumpenmotors (Ausgang Q1). Verwenden Sie einen Rückwärtszähler. Erläutern Sie die Bedeutung des Tasters INIT (Eingang S1).

An PV muss der Wert $PV = 2200\frac{1}{L} \cdot 0{,}15\ L = 330$ anliegen.

Durch Drücken des Tasters INIT (S1 = 1) wird der Wert am Eingang PV als Zählerwert CV geladen (Der Zähler wird mit dem Wert, der bei PV anliegt, initialisiert).

Aufgabe 3:

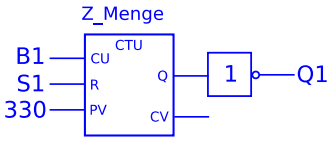

Erstellen Sie das Netzwerk für die Ansteuerung des Pumpenmotors neu unter Verwendung eines Vorwärtszählers und erklären Sie die Bedeutung des Tasters INIT.

Durch Drücken des Tasters INIT (S1 = 1) wird der Zählerwert CV auf 0 gesetzt (Der Zähler wird mit 0 initialisiert).

Hinweis: Bei Verwendung eines Vorwärtszählers lässt sich die Spülmittelmenge auch während des Dosiervorganges noch nachträglich über das Bedienfeld ändern. Bei Verwendung eines Rückwärtszählers lässt sich die Spülmittelmenge nach Betätigen des Starttasters nicht mehr ändern.

PHASE 4 – ERWEITERUNG DER PROBLEMSTELLUNG

Aufgabe 4:

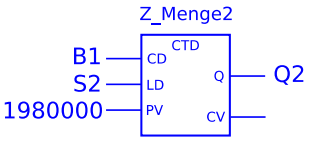

Der Behälter für das Spülmittel hat ein Volumen von 1000 Liter. Nachdem der Behälter gefüllt wurde, wird dies durch Drücken der Taste S2 bestätigt. Sobald die Füllmenge unter den Wert von 100 Liter fällt, soll eine Warnleuchte (Ausgang Q2) leuchten. Erstellen Sie das Netzwerk zur Ansteuerung der Warnleuchte.

$PV = 2200\frac{1}{L} \cdot (1000 - 100)\ L = 1980000$

Hinweis: An dieser Stelle kann auch auf den Datenbereich des PV-Eingangs eingegangen werden.

Aufgabe 5:

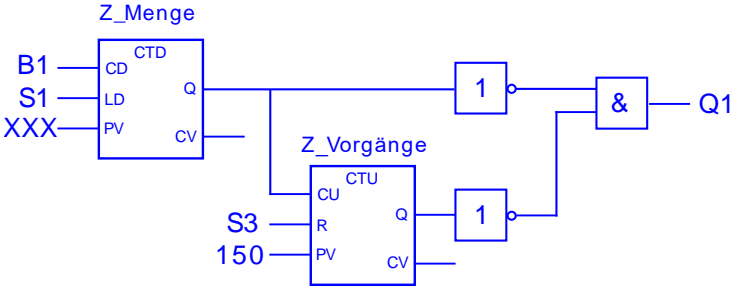

Nach 150 Spülvorgängen muss eine Wartung der Spülmaschine vorgenommen werden. Ist diese Zahl erreicht, lässt sich die Pumpe nicht mehr starten. Eine erfolgte Wartung wird durch den Servicetechniker durch Drücken der Taste S3 bestätigt. Erweitern Sie Ihre Lösung von Aufgabe 2 um die beschriebene Funktion.

Aufgabe 6:

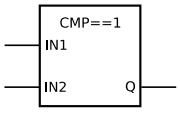

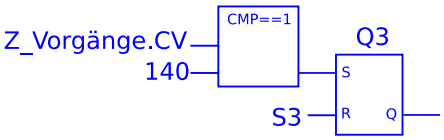

Eine weitere Lampe (Ausgang Q3) signalisiert den bevorstehenden Wartungsvorgang und leuchtet ab dem 140. Spülgang. Sie wird nach erfolgter Wartung durch den Servicetechniker mit der Taste S3 zurückgesetzt.

Erweitern Sie zur Umsetzung dieser Funktion das Programm aus Aufgabe 5 um den im nebenstehenden Bild gezeigten Vergleicher. Der Vergleicher setzt den Ausgang Q auf 1, wenn die Zahlenwerte an den beiden Eingängen IN1 und IN2 gleich sind.

3.4.5 WEITERFÜHRENDE HINWEISE/LINKS

Im Rahmen einer GFS kann eine nähere Betrachtung des Durchflusssensors stattfinden.

3.5 Festigkeitslehre und Getriebe – Getriebeprojekt (BPE 16)

3.5.1 VERLAUFSPLAN/STOFFVERTEILUNG

DAUER	UNTERRICHTSPHASE, INHALT	MATERIAL, MEDIEN	ANGESTREBTES ERGEBNIS, ERWARTETES SCHÜLERVERHALTEN
90'	Aufgaben der Festigkeitslehre, Beanspruchungsarten und Belastungsfälle	Videos, Bauteile, Fotos	• kann die Aufgaben der Festigkeitslehre nennen • kann Beanspruchungsarten und Belastungsfälle an Beispielen unterscheiden
90'	Spannungsbegriff am Beispiel Zugbeanspruchung, Normalspannung Werkstoffkennwerte aus Zugversuch (Wiederholung) Übungsaufgaben Zugspannung berechnen mithilfe des TB für verschiedene Werkstoffe ermitteln	Bauteile, (z. B. Zugseil, Stab), TB	• kann den Begriff Spannung erklären • kann Zugspannung aus Kraft und Querschnittsfläche berechnen • erkennt, dass Spannungsbegriff die Belastungen von Bauteilen vergleichbar macht
90'	Belastbarkeit von Bauteilen: Bruch bzw. elastische Verformung von Bauteilen Sicherheitszahl Zulässige Spannung Dimensionieren gegen plastische Verformung	TB	• kennt die Bedeutung von Zugfestigkeit und Streckgrenze • kann im TB Werkstoffkennwerte ermitteln • erkennt die Notwendigkeit, bei der Konstruktion eine Sicherheit einzuhalten und kann die zulässige Spannung berechnen
90'	Druckbelastung, Druckspannung Übungsaufgaben zu Zug-und Druckbelastung	AB, TB	• kann Festigkeitsnachweis führen • kann für gegebene Bauteilgeometrien die maximal zulässige Kraft berechnen • kann nachweisen, ob eine Sicherheit eingehalten wurde
90'	Belastung auf Flächenpressung als Druck an der Berührfläche zwischen zwei Bauteilen Zulässige Flächenpressung Projizierte Fläche	Bolzen	• kann Druckspannung und Flächenpressung unterscheiden • kann die projizierte Fläche bei runden Bauteilen berechnen • kann Bauteile bei Flächenpressung dimensionieren
90'	Beanspruchung auf Abscherung Scherfließfestigkeit und zulässige Scherspannung Eine und mehrere Scherflächen Übungsaufgaben	Bolzen	• erkennt, wenn Scherbeanspruchung an einem Bauteil vorliegt • kann zulässige Scherspannung ermitteln • kann Festigkeitsnachweis für Scherbeanspruchung durchführen
90'	Beanspruchung auf Biegung Biegemoment, Biegefließfestigkeit, zulässige Biegespannung Widerstandsmoment	Biegebalken	• erkennt, dass die Belastung durch ein Biegemoment erfolgt • kann Biegemoment aus Kraft und Hebelarm berechnen • kann die zulässige Biegespannung ermitteln • erkennt die Abhängigkeit des Widerstandsmoments von der Querschnittsform • erkennt biegegerechte Querschnitte
90'	Bestimmung des maximalen Biegemoments Einseitig eingespannter Träger, beidseitig eingespannter Träger: schrittweise berechnen des max. Biegemoments und Querkraftverlauf		• kann den Betrag und die Stelle des maximalen Biegemoments berechnen und mithilfe des Querkraftverlaufs bestimmen

90'	Übungsaufgaben zum max Biegemoment		• kann den Betrag und die Stelle des maximalen Biegemoments berechnen und mithilfe des Querkraftverlaufs bestimmen
90'	Dimensionieren von Bauteilen bei Biegebelastung Übungsaufgaben		• kann Bauteile bei Biegebelastung dimensionieren
90'	Torsionsbeanspruchung Torsionsfließfestigkeit und zulässige Torsionsspannung Polares Widerstandsmoment Berechnen des Torsionsmoments aus Leistung und Drehzahl bzw. aus Umfangskraft und Durchmesser		• erkennt, dass die Torsionsbelastung durch ein Torsionsmoment erfolgt • kann die zulässige Torsionsspannung ermitteln • erkennt die Abhängigkeit vom Querschnitt (polares Widerstandsmoment) • erkennt torsionsgerechte Querschnitte • kann das Torsionsmoment berechnen
90'	Dimensionieren von Wellendurchmessern Übungsaufgaben		• kann Festigkeitsnachweis für Torsionsbelastung durchführen
90'	Gemischte Übungsaufgaben		• kann erkennen, welche Beanspruchung vorliegt und Festigkeitsnachweis durchführen
90'	Einführung Getriebe Funktion Verschiedene Bauformen Zahnrad	Modelle	• erkennen die Funktion eines Getriebes zur Übersetzung von Drehzahlen, Drehrichtungen und Momenten • kennt Übersetzungsverhältnis • erkennt Übersetzung ins Schnelle und ins Langsame
90'	Einstufiges Getriebe Übersetzungsverhältnis berechnen		
90'	Zahnradabmessungen Teilkreisdurchmesser, Zähnezahl, Teilung, Modul	Modelle	• kann die Zahnradabmessungen benennen • erkennt die Bedeutung der Abmessungen für den Eingriff von zwei Zahnrädern
90'	Mehrstufige Getriebe Einzelübersetzung Gesamtübersetzung Übungsaufgaben		• kann die Gesamtübersetzung bei mehrstufigen Gerieben berechnen • kann anhand der Übersetzung Drehzahlen berechnen • kann erforderliche Übersetzungen berechnen
90'	Wirkungsgrad Moment Leistung		• erkennt, dass im Getriebes Energie in Form von Reibung verloren geht • kann Momente auf An- und Abtriebsseite sowie die abgegebene Leistung unter Berücksichtigung des Wirkungsgrads berechnen
90'	Erforderliche Motorleistung		• kann die erforderliche Motorleistung aus Ausgangsmoment und Getriebedaten berechnen
90'	Getriebeberechnung an verschiedenen Beispielen		• kann das Gelernte in verschiedenen Übungsaufgaben anwenden
90'	**Getriebe-Projekt:** Motor-Getriebe-Einheit mit Passfeder. Demontage und Montage der Einheit, Abmessungen bestimmen, Prinzipskizze erstellen, Funktion des Getriebes, Motordaten.	AB oder Tablet, Getriebebaugruppe	• kann die Baugruppe demontieren und wieder zusammenbauen und erkennt dabei die Funktion der einzelnen Bauteile • kann eine Prinzipskizze erstellen und die Funktion des Getriebes beschreiben
90'	**Getriebe-Projekt**: Festigkeitsnachweis für die Welle,	AB oder Tablet	• kann den Festigkeitsnachweis für die Abtriebswelle durchführen • kann aus Motordaten Drehmoment der Antriebswelle berechnen

	Übersetzungsverhältnisse, Momente, Leistungen, Präsentation der Ergebnisse.		• kann mit Übersetzungsverhältnis und Getriebewirkungsgrad Abtriebsmoment berechnen • kann die Ergebnisse in geeigneter Form vortragen
90'	**Getriebe-Projekt:** Passfederberechnung	AB oder Tablet, Tabellenbuch	• erkennt, dass die Passfeder auf Flächenpressung und Abscherung belastet wird • kann aus dem Tabellenbuch die erforderlichen Geometriedaten für Passfedern ermitteln • erkennt die belastete Querschnittsfläche • dimensioniert die Länge der Passfeder und erkennt, dass die Flächenpressung maßgeblich ist
90'	**Getriebe-Projekt:** Festigkeitsnachweis für die Passfeder, weitere Übungsaufgaben, Präsentation der Ergebnisse und Evaluation der Arbeitsweise.	Tablet oder andere geeignete Form der Dokumentation	• weist nach, dass die verwendete Passfeder geeignet ist • kann die Ergebnisse in geeigneter Weise vortragen • kann seine eigene Arbeitsweise und die der Gruppe kritisch bewerten

Die Richtzeit für BPE 16 laut Bildungsplan beträgt 40 Unterrichtsstunden zuzüglich 10 Stunden für den VIP-Bereich und 5 Stunden für die Leistungsfeststellung. Im beispielhaften Stoffverteilungsplan sind diese 40 Unterrichtsstunden und weitere 8 VIP-Stunden für ein Getriebe-Projekt ausgewiesen.

Alle weiteren Ausführungen beziehen sich ausschließlich auf dieses Projekt.

3.5.2 FACHLICHE HINWEISE

Beim beschriebenen Getriebe-Projekt werden folgende fachlichen Fertigkeiten vorausgesetzt, angewendet und geübt:

- Getriebeübersetzungen berechnen
- An- und Abtriebsmomente bzw. -leistungen berechnen
  (auch unter Berücksichtigung des Wirkungsgrads)
- Torsionsmoment berechnen aus Leistung und Drehzahl
- Bauteile dimensionieren bzw. überprüfen unter Berücksichtigung der auftretenden Belastungen und Beanspruchungsarten
- Anwendung von Fachwissen über Werkstoffe

Zusätzlich wird die Dimensionierung einer Passfeder eigenständig erarbeitet.

3.5.3 METHODISCH-DIDAKTISCHE HINWEISE

Das Getriebe-Projekt soll beispielhaft zeigen, wie der Bereich VIP sinnvoll umgesetzt werden kann. Die praktische Auseinandersetzung mit einer realen Getriebeeinheit ermöglicht ein tieferes Verständnis der theoretischen Grundlagen und wirkt motivierend.

Je nach Ausstattung der Schule kann ein einfacher Getriebebausatz in kleinen Gruppen montiert und demontiert werden, sodass die einzelnen Komponenten für die Schülerinnen und Schüler anschaulich werden. Alternativ wäre auch denkbar, auf Konstruktionszeichnungen, Bilder oder Videos zurückzugreifen. Falls die schulische Ausstattung es zulässt, sollte jedoch ein reales „begreifbares“ Getriebe eingesetzt werden, denn das praktische Tun im Unterricht ist für die Schülerinnen und Schüler sehr viel stärker motivierend.

Das Projekt kann mit verschiedenen Schwierigkeitsgraden gestaltet werden, um die Schülerinnen und Schüler individuell zu fördern. Die Arbeitsaufträge können für leistungsstärkere Gruppen offener gestellt werden, während leistungsschwächere Gruppen eine engere Führung durch kleinschrittige Teilaufgaben erhalten. Jede Gruppe hat zudem die Möglichkeit, im eigenen Tempo zu arbeiten.

Bei der Bearbeitung der Projektaufgaben wird außerdem der Umgang mit dem Tabellenbuch geübt.

Die praktischen Arbeiten sowie die Festigkeitsnachweise für die konkreten Bauteile sollen in Gruppenarbeit anhand der vorgeschlagenen Arbeitsaufträge durchgeführt und dokumentiert werden.

Ein Ersatz des realen Getriebes durch digitale Medien in Form von Konstruktionsdaten, Bilder oder Videos ist zwar denkbar, stellt aber wie oben dargelegt, keine ideale Umsetzung des Projektes dar.

In Tablet-Klassen kann die Bearbeitung der Aufträge sowie die Dokumentation am Tablet geschehen. Denkbar ist hierbei auch die Erstellung eines Lernvideos.

3.5.4 ARBEITSMATERIALIEN/AUFGABEN

Die folgenden Arbeitsaufträge beziehen sich auf die vorliegende Baugruppe, können aber auch ohne den konkreten Projektbezug verwendet werden.

FUNKTIONSWEISE DES GETRIEBES UND NENNDATEN

Aufgabe 1: Demontieren Sie die Getriebeeinheit, bearbeiten Sie die folgenden Arbeitsaufträge und bauen Sie anschließend das Getriebe wieder zusammen.

1. Ergänzen Sie in der Tabelle die fehlenden Benennungen der Bauteile.
2. Nummerieren Sie die Zahnräder entsprechend den Vorgaben, die Sie im Unterricht gelernt haben (siehe auch Tabellenbuch). Ergänzen Sie die jeweiligen Zähnezahlen in der Tabelle.
3. Messen Sie die Durchmesser der beiden Wellen (ganze mm) jeweils an der Stelle, an welcher die Zahnräder montiert werden und ergänzen Sie die Maße in der Tabelle.
4. Beschreiben Sie detailliert die Funktionsweise des Getriebes und erstellen Sie eine Prinzipskizze für das Getriebe. Ergänzen Sie die Wellendurchmesser und Zähnezahlen in der Prinzipskizze.
5. Ermitteln Sie anhand des beiliegenden Typenschildes die Nennleistung und die Nenndrehzahl des Elektromotors.

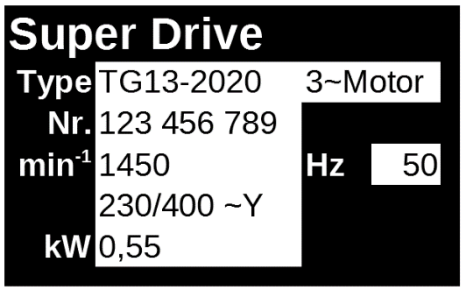

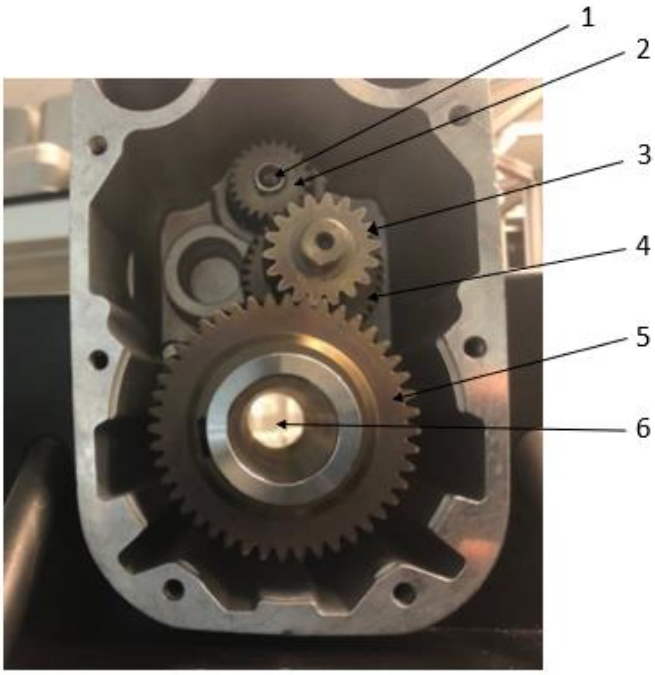

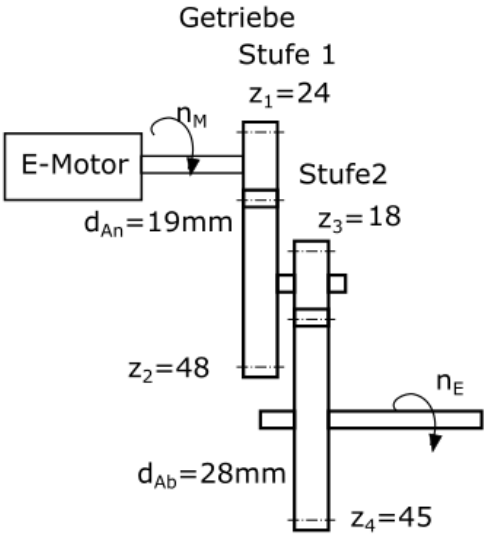

Typenschild des Motors

NR.	BENENNUNG	WICHTIGE BAUTEILGRÖßEN
1	Antriebswelle	Durchmesser
2	Zahnrad	Zähnezahl
3		
4		
5		
6		

NR.	BENENNUNG	WICHTIGE BAUTEILGRÖßEN
1	Antriebswelle	Durchmesser d1 =19 mm
2	Zahnrad 1	Zähnezahl z1=24
3	Zahnrad 3	Zähnezahl z3=18
4	Zahnrad 2	Zähnezahl z2=48
5	Zahnrad 4	Zähnezahl z4=45
6	Abtriebswelle	Durchmesser d2=28 mm

Nennleistung $P = 550\ W$

Nenndrehzahl $n = 1450\ 1/min$

BERECHNUNGEN ZUR ÜBERSETZUNG DES GETRIEBES UND ZUM FESTIGKEITSNACHWEIS

Aufgabe 2: Nachdem die Funktion des Getriebes geklärt ist, gilt es, einige Berechnungen durchzuführen. Stellen Sie sicher, dass jeder in der Gruppe den Lösungsweg verstanden hat. Im Anschluss sollen Sie in der Lage sein, der Klasse Ihre Ergebnisse vorzustellen. Dokumentieren Sie den Lösungsweg daher sorgfältig und übersichtlich, auch mit Verweis auf entsprechende Tabellenbuchseiten.

1. Wie groß ist die Gesamtübersetzung des Getriebes?
2. Wie groß ist das maximale Drehmoment an der Antriebs- und an der Abtriebswelle?
   Hinweis: Das Getriebe besitzt einen Wirkungsgrad von 0,9 pro Getriebestufe.
3. Die Antriebswelle besteht aus 42CrMo4. Um welchen Stahl handelt es sich? Entschlüsseln Sie die Werkstoffbezeichnung. Welche Streckgrenze besitzt er?
4. Berechnen Sie nun die zulässige Torsionsspannung der Antriebswelle und prüfen Sie, ob sie der Belastung standhält.
5. Berechnen Sie den erforderlichen Wellendurchmesser der Antriebswelle. Eine Sicherheit von 1,7 gegen plastische Verformung soll eingehalten werden. Vergleichen Sie den berechneten Wert mit dem gemessenen Durchmesser und beurteilen Sie Ihr Ergebnis.

1. Gesamtübersetzung $i_{ges} = \frac{z_2 \cdot z_4}{z_1 \cdot z_3} = \frac{48 \cdot 45}{22 \cdot 18} = 5{,}45$
2. Maximales Drehmoment an der Antriebswelle: $M_{an} = \frac{P}{2 \cdot \pi \cdot n} = \frac{550W \cdot 60s}{2 \cdot \pi \cdot 1450} = 3{,}62Nm$

   Maximales Drehmoment an der Abriebswelle:

   $$M_{ab} = i_{ges} \cdot M_{an} \cdot \eta_{ges} = 5{,}45 \cdot 3{,}62Nm \cdot 0{,}81 = 15{,}95\ Nm$$
3. 42 CrMo 4 ist ein legierter Vergütungsstahl mit 0,42 % Kohlenstoff, 1 % Chrom und geringem Anteil Molybdän. Die Streckgrenze beträgt 750 N/mm².
4. $\tau_{tzul} = \frac{0{,}7 \cdot Re}{\nu} = 308{,}8\ N/mm^2$
5. $W_{perf} = \frac{M_{an}}{\tau_{tzul}}$=11,8mm³, mit $W_{erf} = \frac{\pi \cdot d_{erf}^3}{16} \rightarrow d_{erf} = \sqrt[3]{\frac{16 \cdot W_{perf}}{\pi}}$=3,9 mm

Der Durchmesser von 19 mm liegt weit über dem erforderlichen Durchmesser von ungefähr 4 mm. Die Welle wird den Belastungen auf jeden Fall standhalten. Eine Welle mit einem der Belastung entsprechenden, sehr kleinen Durchmesser wäre aufgrund der Handhabung und der notwendigen Normteile (Lager, Passfedern etc.) jedoch nicht sinnvoll.

Aufgabe 2 – Hinweise für die Lehrkraft: Alternativ kann die Aufgabe auch offener gestellt werden, z. B. für leistungsstärkere Gruppen. Dann könnte der Arbeitsauftrag lauten: Führen Sie den Festigkeitsnachweis für die Antriebswelle durch. Die Sicherheit gegen plastische Verformung beträgt 1,7. Beurteilen Sie das Ergebnis. Außerdem kann der Festigkeitsnachweis für die Abtriebswelle durchgeführt werden (Vertiefungsaufgabe).

DIMENSIONIERUNG EINER PASSFEDER

Aufgabe 3: Wie wird überhaupt das Drehmoment von der Antriebswelle auf das Zahnrad weitergegeben? Hierzu benötigt man eine sogenannte Passfeder. Bearbeiten Sie die folgenden Teilaufgaben und dokumentieren Sie Ihre Ergebnisse sorgfältig!

1. Lesen Sie das Infoblatt zur Passfeder. Vergleichen Sie die Angaben auf dem Infoblatt mit den Bauteilen des Ihnen vorliegenden Getriebes. Bestimmen Sie mittels Messschieber die Maße der verwendeten Passfeder.
2. Weisen Sie anschließend nach, dass die Passfeder der Antriebswelle geeignet ist, das Moment zu übertragen, wenn die zulässige Flächenpressung $p_{zul} = 30\,\frac{N}{mm^2}$ beträgt.
3. Überlegen Sie in der Gruppe: Wovon hängt es ab, wie groß die zulässige Flächenpressung ist?

1. Wellendurchmesser: 19 mm. Laut Tabellenbuch b = 6 mm; h = 6 mm (Messergebnis stimmt überein), t_1= 3,5 mm. Passfeder Form A
2. Umfangskraft: $F_U = \frac{M}{d/2} = \frac{3620Nmm}{9{,}75\,mm} = 381N$
   $l_{erf} = \frac{F_U}{p_{vorh}\cdot(h-t_1)} = \frac{381N}{60N/mm^2\cdot(6-3{,}5)mm}$ = 2,54 mm
   Form A → Breite dazu addieren: $l = 2{,}54\,mm + 6\,mm = 8{,}54\,mm$ → zu wählen: $l = 14\,mm$
   Vergleich mit vorhandener Passfeder (gemessen: $l = 14mm$) ergibt: Passfeder ist geeignet.
3. Die zulässige Flächenpressung ist ein Werkstoffkennwert, bei welchem eine Sicherheit bereits berücksichtigt wurde. Sie hängt nicht allein vom Passfederwerkstoff ab, sondern ebenfalls vom Material der Welle bzw. der Nabe. Maßgeblich ist der Werkstoff mit den ungünstigsten Eigenschaften.

INFOBLATT PASSFEDER

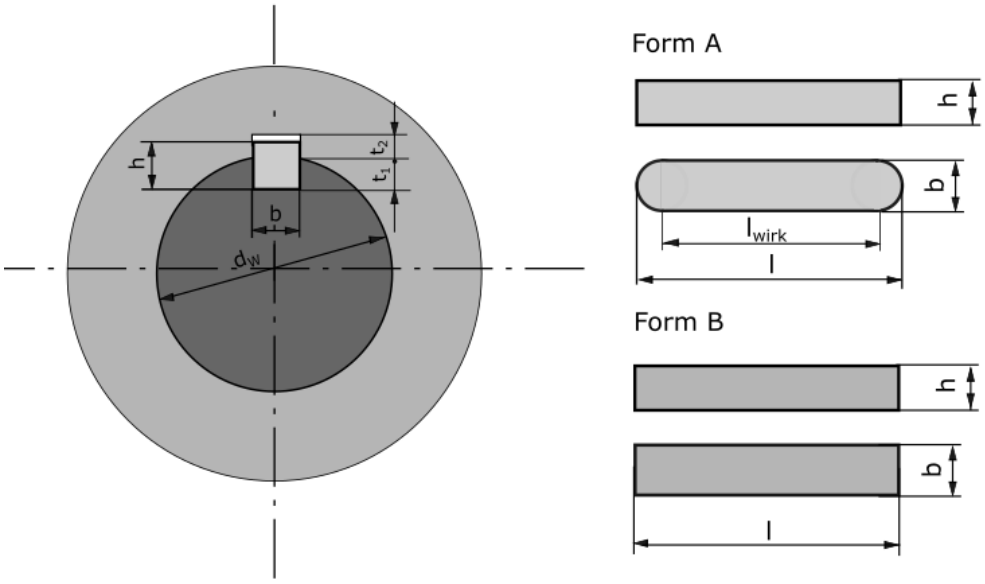

Im Maschinenbau ist die Passfeder ein häufig verwendetes Bauteil zur formschlüssigen, lösbaren Verbindung von Wellen und Naben. Die Verbindung ist einfach zu realisieren und eignet sich auch für schnell drehende Wellen. Die Passfeder überträgt das Drehmoment an ihren Seitenflächen. In der Höhe hat sie Spiel, sodass ein Verklemmen von Welle und Nabe verhindert wird.

Um die Passfeder zu dimensionieren, müssen zwei Fragestellungen geklärt werden:

1. Welchen Belastungen muss die Passfeder standhalten?

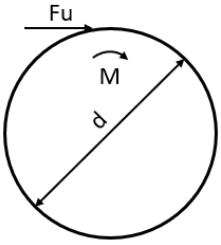

Die Seitenflächen der Passfeder werden auf Flächenpressung beansprucht. Die Kraft F_U (Umfangskraft), die auf die Passfeder wirkt, ist zuerst einmal nicht bekannt. Man berechnet sie aus dem zu übertragenden Moment M und dem Durchmesser der Welle: $F_U = \frac{M}{d/2}$

Diese Kraft wirkt sowohl in der Kontaktfläche der Passfeder mit der Welle als auch in der Kontaktfläche zur Nabe. Zur Dimensionierung der Passfeder geht man von der größten Flächenpressung aus, die in der kleineren der beiden Kontaktflächen, in der Nabe, wirkt.

Die vorhandene Flächenpressung berechnet sich somit gemäß: $p_{vorh} = \frac{F_U}{l \cdot (h - t_1)}$

2. Wie groß muss die Passfeder sein?

Die vorhandene Flächenpressung muss kleiner sein als die angegebene zulässige Flächenpressung.

Passfedern sind Normteile (DIN 6885), d. h. sie werden in ganz bestimmten Größen hergestellt. Bei einem bestimmten Wellendurchmesser sind für die Passfedern bereits die Höhe h und die Breite b festgelegt. Lediglich die Länge der Passfeder kann variiert werden, sodass eine ausreichend große Fläche zur Kraftübertragung entsteht. Die notwendige Passfederlänge ist zu berechnen und anschließend eine normgerechte Länge aus dem Tabellenbuch zu wählen.

Bei einer geradstirnigen Passfeder (Form B) ist die Rechnung relativ einfach. Die erforderliche Länge, die man berechnet hat, entspricht der wirksamen Länge bei der Kraftübertragung. Bei rundstirnigen Passfedern (Form A) ist es etwas komplizierter. Man muss davon ausgehen, dass die Kraftübertragung nur auf der geraden Fläche geschieht. Die Wirklänge der Passfeder ist also um die abgerundeten Enden geringer als die tatsächliche Länge. Daher muss die Breite b (das entspricht den beiden abgerundeten Enden) zum berechneten Wert hinzuaddiert werden.

Die folgenden Beispiele zeigen die Vorgehensweise bei der Passfederberechnung.

Beispiel für eine Passfeder Form B:

Wellendurchmesser: $d_W = 60\,mm$, zu übertragendes Moment: $M = 570\,Nm$
zulässige Flächenpressung: $p_{zul} = 70\,\frac{N}{mm^2}$

Mithilfe des Tabellenbuchs werden die Höhe h und die Breite b der Passfeder sowie die Wellennuttiefe t_1 ermittelt.

Wellendurchmesser 60 mm

d1	über bis	……	44 50	50 58			58 65	65 75	……
	b h		14 9	16 10			18 11	20 12	
	t_1 t_2		5,5 3,8	6 4,3			7 4,4	7,5 4,9	
l	von bis		36 160	45 180			50 200	56 220	
Nennlängen l				….20, 22, 25, 28,…, 50, 56, 63, 70, 80, 90, 100, 110,….					
→				Passfeder DIN6885 – B-18 x 11 x 70					

Aus der Tabelle abgelesen: $b = 18\,mm$, $h = 11\,mm$, $t_1 = 7\,mm$

Jetzt wird die der Umfangskraft berechnet $F_U = \frac{M}{d/2} = \frac{570000Nmm}{30mm} = 19000N$

Die zulässige Flächenpressung darf nicht überschritten werden. Hierzu muss die Passfeder die erforderliche Länge besitzen:

$$p_{zul} = \frac{F_U}{lerf \cdot (h - t_1)} \qquad l_{erf} = \frac{F_U}{p_{vorh} \cdot (h - t_1)} = \frac{19000N}{70N/mm^2 \cdot (11-7)mm} = 67{,}86\text{mm}$$

Laut Tabellenbuch sind Längen zwischen 50 und 200 mm möglich. Die nächstgrößte Länge ist 70mm. Die normgerechte Bezeichnung dieser Passfeder lautet: Passfeder DIN 6885 – B – 18 x 11 x 70

Beispiel für eine Passfeder Form A:

Die Passfeder muss um die Breite b länger sein, d. h. $l_{erf} = 67{,}86\,mm + 18\,mm = 85{,}86\,mm$.

Somit ist die Länge $l = 90\,mm$ zu wählen. Die normgerechte Bezeichnung der Passfeder lautet: Passfeder DIN 6885 – A – 18 x 11 x 90.

3.6 Mechatronische Systeme III (BPE 17)

3.6.1 VERLAUFSPLAN/STOFFVERTEILUNG

DAUER	UNTERRICHTSPHASE, INHALT	MATERIAL, MEDIEN	ANGESTREBTES ERGEBNIS, ERWARTETES SCHÜLERVERHALTEN
2	Motivation Ablaufsteuerung Übergeordnete Problemstellung/Beispiel mit Simulation veranschaulichen, Ablaufkette und Programmierung als Ziel der BPE vorgeben; Hinführung: Grundlegendes wie Technologieschema und Symboltabelle erklären und daraus eine sprachliche Schrittkette erstellen	Video z. B. Abfüll- oder Dosieranlage aus der Lebensmittel- oder Pharmaindustrie oder Laboraufbau; Simulation; Technologieschema und Symboltabelle mit Aufgaben 1, 2; Arbeitsblatt 1	Motivation für die BPE; Abhängigkeiten der Ausführung einer Aktion von Bedingungen erkennen; Gliedern eines Prozesses in Teilschritte
1	Erarbeitungsphase: Bestimmungszeichen N, S und R Betrachtung alternativer Darstellungen	Aufgaben 3, 4; Lernkarten 1, 2	Benennen, Abgrenzen und Einsetzen der Bestimmungszeichen N, S und R; normgerechte Darstellung
2	Erarbeitungsphase: Bestimmungszeichen L, D und DS Betrachtung alternativer Darstellungen	Aufgabe 5; Lernkarte 3	Benennen, Abgrenzen und Einsetzen der Bestimmungszeichen L, D und DS; normgerechte Darstellung zeitabhängiger Funktionen
1	Plenumsphase zur Ergebnissicherung		Unterschiedliche Umsetzung des gleichen Ablaufs erläutern, Bedeutung der Bestimmungszeichen festigen
2	Erarbeitungsphase: Zählfunktion als Übergangsbedingung	Aufgaben 6	Wiederholen von Zählfunktionen und diese als Übergangsbedingung in Ablaufsteuerungen einsetzen
2	Übungsphase		Üben und Festigen des Erstellens von Ablaufketten

3.6.2 FACHLICHE HINWEISE

Ziel der BPE 17 ist die Erstellung einer normgerechten Ablaufkette und deren Umsetzung in ein speicherprogrammierbares Programm. Dabei liegt der Fokus auf den Grundprinzipien einer Ablaufsteuerung und deren Programmierung in einer entsprechenden Software – die Ausführung auf Hardware ist im Fach Mechatronik nicht unbedingt erforderlich. Eine vertiefte Auseinandersetzung mit dem Thema kann im Fach Informatik in den Wahlmodulen BPE 43 Grundlagen der SPS-Programmierung und BPE 44 Erweiterte SPS-Programmierung stattfinden.

In Abhängigkeit der verwendeten Software zur Erstellung der Programme wie z. B. Codesys, TIA oder WinSPS ergeben sich zum Teil unterschiedliche Bezeichnungen für die Begriffe aus der Norm (z. B. Bestimmungszeichen/Befehlsart).

3.6.3 METHODISCH-DIDAKTISCHE HINWEISE

Das Interesse der Schülerinnen und Schüler für das Thema der Bildungsplaneinheit wird mit einem Video oder sofern an der Schule vorhanden, mit einem realen Aufbau, geweckt. Als Videos können z. B. kurze Firmenfilme aus der Fertigungstechnik (Automobil-, Verpackungsindustrie) oder Verfahrenstechnik (Chemie-, Lebensmittelindustrie) genutzt werden. Auf ihren Webseiten stellen die Firmen ihre Anlagen wie z. B. Dossier-, Abfüll- oder Etikettiersysteme vor, welche eine gute Möglichkeit bieten anschaulich in das Thema einzuführen und grundlegende Aspekte einer Ablaufsteuerung zu besprechen. Gleichzeitig bietet sie die Gelegenheit, Vorerfahrungen der Schülerinnen und Schüler z. B. durch Ferienarbeit an Produktionsbänder, einzubeziehen. Evtl. wurde im Vorfeld auch eine Exkursion durchgeführt, z. B. ein Besuch bei einer Abfüllanlage, die hier aufgegriffen werden kann.

Nach der im Klassenverband stattfindenden Motivationsphase wird der Ablaufprozess *Flaschenabfüllung*, an welchem die Inhalte der BPE 17 erlernt werden, vorgestellt. Technologieschema, Beschreibung und Zuordnungstabelle dienen als zentrale Beschreibungsmittel des Ablaufs. Der Ablauf wird mit der eingeführten Software und deren Visualisierungstool, z. B. SPS-VISU oder Codesys-VISU, in einer Animation vorgestellt und der zugehörige graphische Ablaufplan und dessen Umsetzung mit SR-Speicherfunktionen als das angestrebte Arbeitsergebnis der Bildungsplaneinheit gezeigt. Die Vorgabe des Ziels soll sich zum einen motivierend auswirken, zum anderen Klarheit schaffen, da sich die Schülerinnen und Schüler die Inhalte dieser Bildungsplaneinheit überwiegend selbstständig aneignen. Der verwendete Ablaufprozess *Flaschenabfüllung* ist so gewählt, dass sich die Schülerinnen und Schüler mit nur einem Sachverhalt mit vielen unterschiedlichen Bestimmungszeichen (z. B. N, S, R, L, D, DS) auseinandersetzen und daran deren Bedeutung erlernen können. Durch die Gegenüberstellung unterschiedlicher Umsetzungen des gleichen Ausgangsproblems werden die Bestimmungszeichen gegeneinander abgegrenzt und gleichzeitig die Lösungsvielfalt einer Ablaufkette aufgezeigt.

Zunächst gliedern die Schülerinnen und Schüler in Einzelarbeit den gezeigten und in Worten und im Technologieschema vorliegenden Ablauf in eigenen Worten. Ziel der Aufgabe ist das Denken in Schritten, d. h. das Erkennen, dass die verschiedenen Aktionen zeitlich nacheinander ablaufen und jeweils bestimmte Voraussetzungen erfüllt sein müssen. Zur Unterstützung bzw. als Strukturmittel steht eine einfache, nicht normgerechte Schrittkette (Arbeitsblatt 1) zur Verfügung. Es schließt sich eine Gruppenphase zum Vergleich der Einzelergebnisse an, um sich über den Ablauf auszutauschen und ggf. Verständnisprobleme zu beheben.

Mit den weiteren Aufgaben erhalten die Schülerinnen und Schüler die Ablaufkette der ersten Schritte. Durch den Vergleich der eigenen Ablaufkette mit der normgerechten Darstellung (Aufgabe 1) leiten sie die Regeln der Ablaufkette und die Bedeutung unterschiedlicher Bestimmungszeichen ab. Schwachen Schülerinnen und Schüler steht eine Lernkarte (Lernkarte 1) zur Unterstützung zur Verfügung. Diese

können auch zur eigenständigen Kontrolle der Ergebnisse von schnellen Schülerinnen und Schüler genutzt werden, sodass weitgehend im eigenen Tempo gearbeitet werden kann. Das Vorgeben und Nachvollziehen der Ablaufkette bietet insbesondere schwächeren Schülerinnen und Schüler einen leichten Einstieg und wird durch weitere Fragen/Anregungspunkte auf dem Aufgabenblatt unterstützt.

Der weitere Teil der Ablaufkette wird nach dem gleichen Prinzip – Nachvollziehen, Regeln ableiten/Schreibweise verstehen – behandelt (Aufgabe 4, Lernkarte 2). Mit der Aufgabe 5 wird eine fehlende Übergangsbedingung zwischen zwei Schritten thematisiert. Da zu diesem Zeitpunkt die Umsetzung des Funktionsablaufplans in ein SPS-Programm noch unbekannt ist, kann hier bereits die zusätzliche Voraussetzung für das Aktivieren eines Schritts – der aktive Vorgängerschritt – vorbereitet werden.

Anschließend wird der Ablauf um eine Zeitfunktion erweitert (Aufgabe 6). Die Zeitverzögerung wird auf zwei Arten (D und DS) in der Ablaufkette umgesetzt. Mithilfe der Gegenüberstellung leiten sich die Schülerinnen und Schüler die Bedeutung der Bestimmungszeichen selbst ab. Gleichzeitig wird aufgezeigt, dass es bei Ablaufsteuerungen nicht die eine Lösung gibt. In der Aufgabe 7 ist die Zeitfunktion mit einem Impulstimer (TP) und dem Bestimmungszeichen L umgesetzt und die Schülerinnen und Schüler begründen, weshalb diese Realisierung nicht möglich ist. Hiermit wird eine weitere aus der BPE 14 Mechatronische Systeme II bekannte Zeitfunktion aufgegriffen und deren Nachteil im Zusammenhang mit dieser Problemstellung diskutiert.

Mit der Aufgabe 8 wird eine Zählfunktion im Ablauf integriert. Die sich ergebende Änderung wird in die gegebene Ablaufkette eingetragen.

3.6.4 ARBEITSMATERIALIEN/AUFGABEN

EINFÜHRUNG UND MOTIVATION DER ABLAUFKETTE

Abfüllanlage:

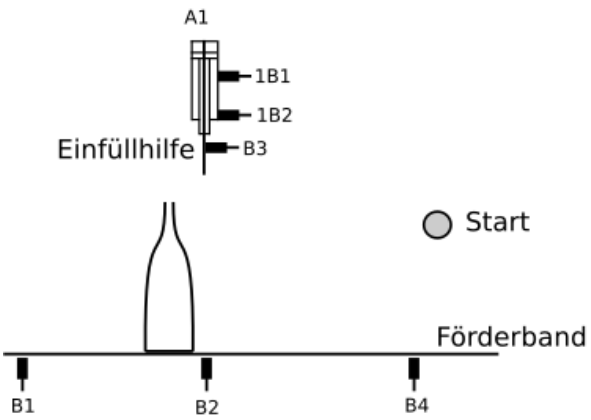

Die Abfüllanlage wird über den Start-Taster eingeschaltet. Erkennt der Sensor B1 eine Flasche am Bandanfang, startet der Motor des Förderbandes und die Flasche wird nach rechts zur Füllposition befördert. Sobald der Sensor B2 die Flasche in der Füllposition erfasst, stoppt der Motor und der Zylinder A1 fährt aus. Ist der Zylinder vollständig ausgefahren, startet der Füllvorgang der Flasche. Dazu wird mit einer Pumpe durch die Einfüllhilfe die Flüssigkeit in die Flasche gefüllt. Meldet der Sensor B3 das Erreichen des Füllstandes, stoppt die Pumpe und der Zylinder fährt ein. Ist der Zylinder eingefahren, schaltet sich der Motor des Förderbandes erneut ein. Dieser bleibt so lange eingeschaltet, bis der Sensor B4 das Erreichen der Endposition signalisiert. Dort angekommen, wird die Flasche zur Weiterverarbeitung vom Förderband genommen.

Technologieschema der Abfüllanlage.

ZUORDNUNGSTABELLE			
Eingänge der Steuerung	S1	Start-Taster	S1 = 1 wenn Taster gedrückt
	B1	Positionssensor 1	B1 = 1 wenn Flasche am Bandanfang
	B2	Positionssensor 2	B2 = 1 wenn Flasche in Füllposition
	B3	Positionssensor 3	B3 = 1 wenn Füllstand erreicht
	B4	Positionssensor 4	B4 = 1 wenn Flasche am Bandende
	1B1	Positionsrückmeldung 1 Zylinder A1	1B1 = 1 wenn Zylinder eingefahren
	1B2	Positionsrückmeldung 2 Zylinder A1	1B2 = 1 wenn Zylinder ausgefahren
Ausgänge der Steuerung	Q1	Förderband-Motor	Q1 = 1 Förderband ein
	Q2	Pumpen-Motor	Q2 = 1 Pumpe ein
	1M1	Magnetventil 1 Zylinder A1	1M1 = 1 Zylinder ausfahren
	1M2	Magnetventil 2 Zylinder A1	1M2 = 1 Zylinder einfahren

Aufgabe 1 (Einzelarbeit): Gliedern Sie den gesamten Ablauf in Teilschritte und halten Sie diese auf dem Arbeitsblatt 1 fest. Notieren Sie für jeden Teilschritt die Aktion(en), die ausgeführt wird/werden auf der rechten Seite und links die Bedingungen, die von einem Schritt zum nächsten Schritt führen. Benutzen Sie die Bezeichnungen aus der Zuordnungstabelle.

Hinweis: Es müssen nicht alle Schritte verwendet werden.

Aufgabe 2 (Gruppenarbeit): Vergleichen Sie Ihren Ablauf innerhalb Ihrer Gruppe und diskutieren Sie mögliche Unterschiede. Einigen Sie sich in der Gruppe auf einen gemeinsamen Ablauf. Lassen Sie diesen anschließend von der Lehrkraft kontrollieren.

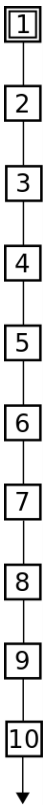

Arbeitsblatt 1
(verkleinert)

NORMGERECHTE DARSTELLUNG DER ABLAUFKETTE

Aufgabe 3

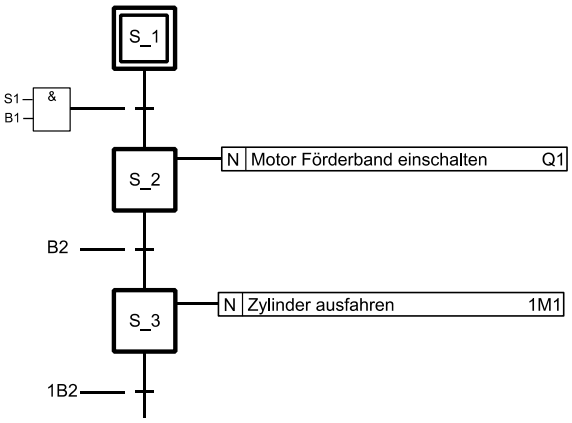

(Einzelarbeit): Die Darstellung einer Ablaufkette erfolgt mit einem Funktionsablaufplan nach der Norm IEC 61131 Diese gibt spezielle Symbole und Schreibweisen vor, die für die Weiterschaltbedingungen und die Aktionen einer Schrittkette verwendet werden. Die Grafik zeigt die normgerechte Darstellung der ersten Schritte der Ablaufkette für die Steuerung der Abfüllanlage.

- Vergleichen Sie die ersten Schritte Ihrer in sprachlicher Form beschriebenen Ablaufkette mit der grafischen Beschreibung.
- Vergleichen Sie die grafische Darstellung des ersten Schrittes S_1 und der weiteren Schritte S_2 und S_3. Notieren Sie die Unterschiede.
- Beschreiben Sie, wie Weiterschaltbedingungen dargestellt werden und welche Hilfsmittel verwendet werden.
- Beschreiben Sie das Muster, wie Aktionen notiert werden.
- Leiten Sie aus Ihren Antworten Regeln für die normgerechte Darstellung ab.

Hinweis: Zur Kontrolle Ihrer Ergebnisse bzw. als Hilfsmittel zur Bearbeitung der Aufgabe nutzen Sie die Lernkarte 1.

Lernkarte 1 (zu Aufgabe 3):

Begriffe und Darstellungsregeln zu Schrittketten/Ablaufketten

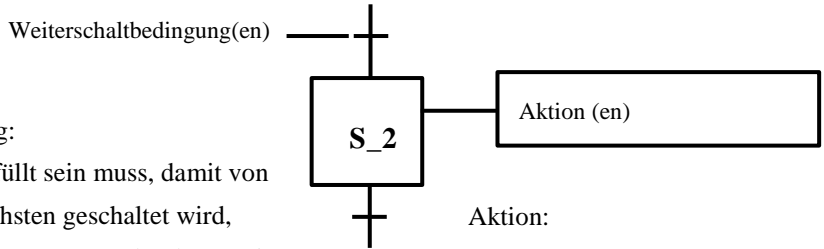

Eine Ablaufsteuerung gliedert einen zeitlich ablaufenden Prozess in nacheinander folgende Ereignisse. Diesen Ereignissen werden nummerierte Schritte zugeordnet, weshalb auch von einer Schrittkette gesprochen wird. Hier: S_2 = Schritt 2

Weiterschaltbedingung:
Voraussetzung, die erfüllt sein muss, damit von einem Schritt zum nächsten geschaltet wird, z. B. das Betätigen eines Tasters oder das Erreichen einer bestimmten Temperatur.

Aktion:
Das Schalten von Aktoren, wie z. B. Einschalten eines Motors.

Jeder Schritt wird durch ein Quadrat dargestellt. Die Schritte werden fortlaufend nummeriert und sind mit einer vertikalen Linie (Wirkungslinie) verbunden.

Der erste Schritt der Kette wird als Initialschritt/Initialisierungsschritt bezeichnet.

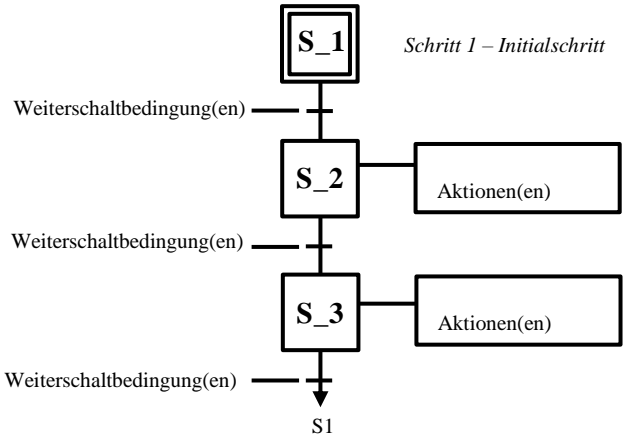

Die Weiterschaltbedingungen stehen zwischen zwei Schritten links der Ablaufkette an einer horizontalen Linie.

Die in einem Schritt ausgeführten Aktionen stehen rechts der Ablaufkette in einem Rechteck, welches mit dem entsprechenden Schritt durch eine Linie verbunden ist.

Nach dem letzten Schritt erfolgt der Verweis auf den Initialschritt = Schritt 1.

Aufgabe 4:

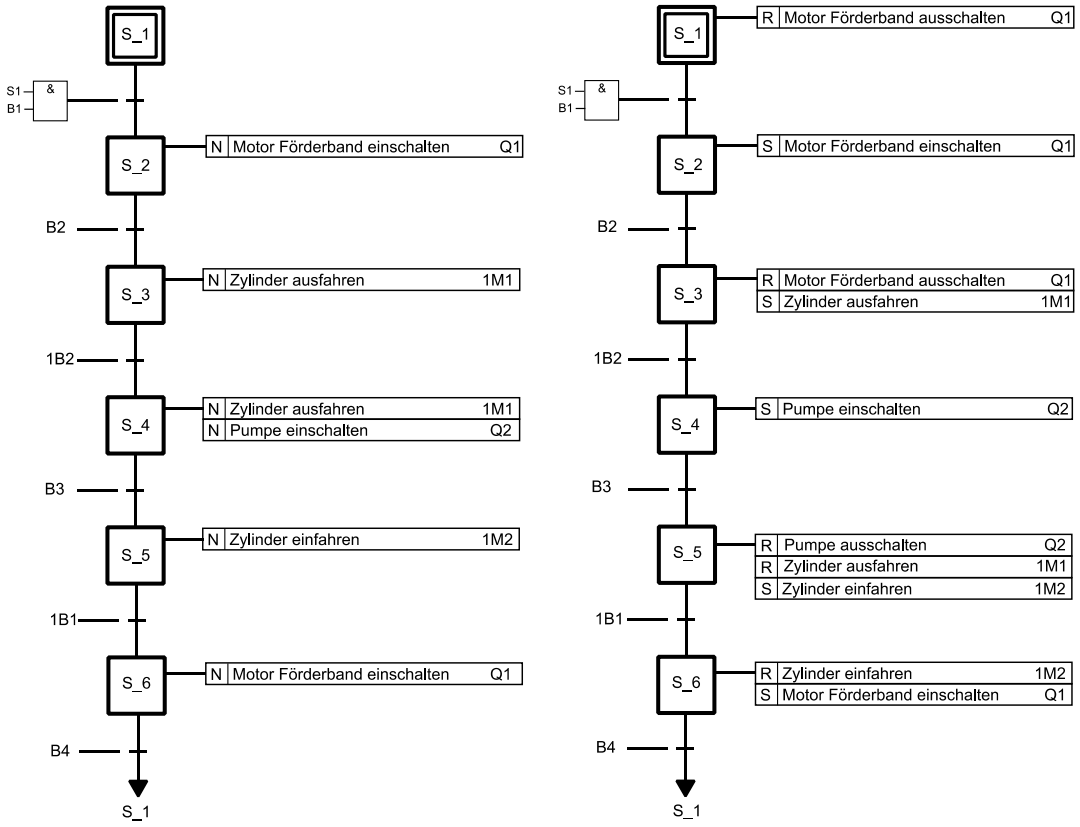

Die Grafik zeigt auf der linken Seite die vollständige Schrittkette aus der vorherigen Aufgabe. Eine alternative Darstellung des Ablaufs ist auf der rechten Seite abgebildet. Vergleichen Sie die beiden Schrittkette und leiten Sie die Bedeutung der Buchstaben N, S und R ab.

Besprechen Sie sich mit Ihrem Nachbarn. Wenn Sie Hilfe benötigen, verwenden Sie die Lernkarte 2.

Lernkarte 2 (zu Aufgabe 4):

Die Aktion(en), die in einem Schritt ausgeführt werden, werden auf der rechten Seite der Schrittkette nach folgendem Schema dargestellt:

Bestimmungs-zeichen	Beschreibung	Aktor

BESTIMMUNGS-ZEICHEN	BEDEUTUNG	BESCHREIBUNG
N	nicht speichernd (Non-stored)	Aktor erhält „1“-Signal, solange der Schritt aktiv ist.
S	Setzen (Set stored)	Aktor wird auf „1“-Signal gesetzt und dies bleibt über den aktuellen Schritt hinaus erhalten.
R	Rücksetzen (Reset stored)	Aktor wird auf „0“-Signal zurückgesetzt und dies bleibt über den aktuellen Schritt hinaus erhalten.

WEITERE AUFGABEN

Aufgabe 5 (Einzelarbeit): Im Funktionsablaufplan auf der rechten Seite der Grafik zu Aufgabe 4 wird das Ausschalten des Förderband-Motors bei Schritt 1 ausgeführt. Begründen Sie, ob das Ausschalten statt in Schritt 1 in einem zusätzlichen Schritt 7 erfolgen könnte.

Das Ausschalten ist auch in einem zusätzlichen Schritt 7 möglich. Die Setzbedingung für den Schrittspeicher des Schritt 1 bestünde für diesen Fall nur aus der Variablen des Schrittspeichers des Schritts 7, im Funktionsablaufplan wird jedoch keine Übergangsbedingung formuliert.

Aufgabe 6: (Einzelarbeit – Gruppenarbeit)

Der Ablauf der Befüllung wird so geändert, dass der Zylinder nach dem Abschalten der Pumpe nicht mehr sofort, sondern um 1 s zeitverzögert einfährt. Die Varianten 1 und 2 zeigen einen Teil der Ablaufkette mit verschiedenen normgerechten Realisierungen der Zeitverzögerung.

- Vergleichen Sie die beiden Varianten und leiten Sie daraus die Bedeutung der Befehlsarten D und DS ab.
- Besprechen Sie Ihr Ergebnis in der Gruppe.

Hinweis: Wenn Sie Hilfe benötigen, verwenden Sie die Lernkarte 3.

Lernkarte 3 (zu Aufgabe 6):

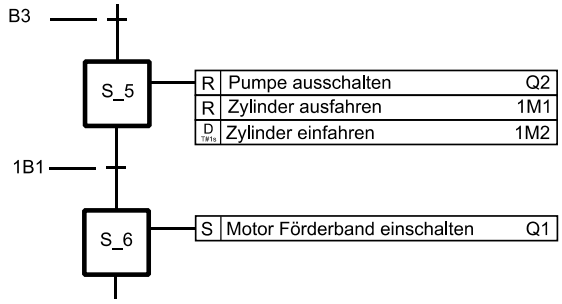

Variante 1 der Zeitverzögerung mit Befehlsart D.

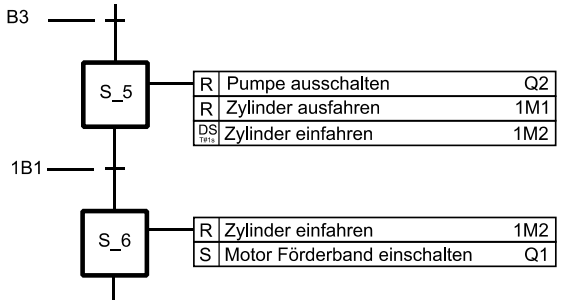

Variante 2 der Zeitverzögerung mit Befehlsart DS.

BESTIMMUNGS-ZEICHEN		BEDEUTUNG	BESCHREIBUNG
L	T#	Zeitbegrenzt (time Limited)	Aktor erhält für eine bestimmte Zeit ein „1“-Signal, solange der Schritt aktiv ist.
D	T#	Zeitverzögert (time Delayed)	Aktor erhält nach einer bestimmten Zeit ein „1“-Signal, solange der Schritt aktiv ist.
LS	T#	Zeitbegrenzt u. gespeichert (time Limited and Stored)	Aktor erhält für eine bestimmte Zeit ein „1“-Signal, auch wenn der Schritt bereits verlassen wurde.
DS	T#	Zeitverzögert u. gespeichert (Delayed and Stored)	Aktor erhält nach einer bestimmten Zeit ein „1“-Signal, sofern der Schritt noch aktiv ist. Diese „1“ bleibt dann gespeichert.
SD	T#	Gespeichert u. zeitverzögert (Stored und Delayed)	Aktor erhält nach einer bestimmten Zeit ein „1“-Signal, auch wenn der Schritt bereits verlassen wurde. Die „1“ bleibt gespeichert.

Aufgabe 7:

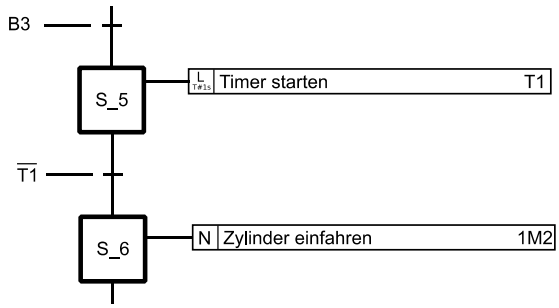

Die Zeitfunktion TP (Timer Pulse) wird im Funktionsablaufplan mit dem Bestimmungszeichen L (time Limited) gekennzeichnet. Begründen Sie, warum die Realisierung des verzögerten Einfahrens des Zylinders nicht mit einem TP umgesetzt werden kann, so wie dies in der Grafik zu sehen ist.

Der Ausgang des Timers TP wird erst im nächsten zyklischen Durchlaufen des Programms wirksam. Somit ist die Übergangsbedingung von Schritt 5 nach Schritt 6 im aktuellen Durchlauf erfüllt und die Ablaufkette geht in den Schritt 6 über.

Aufgabe 8:

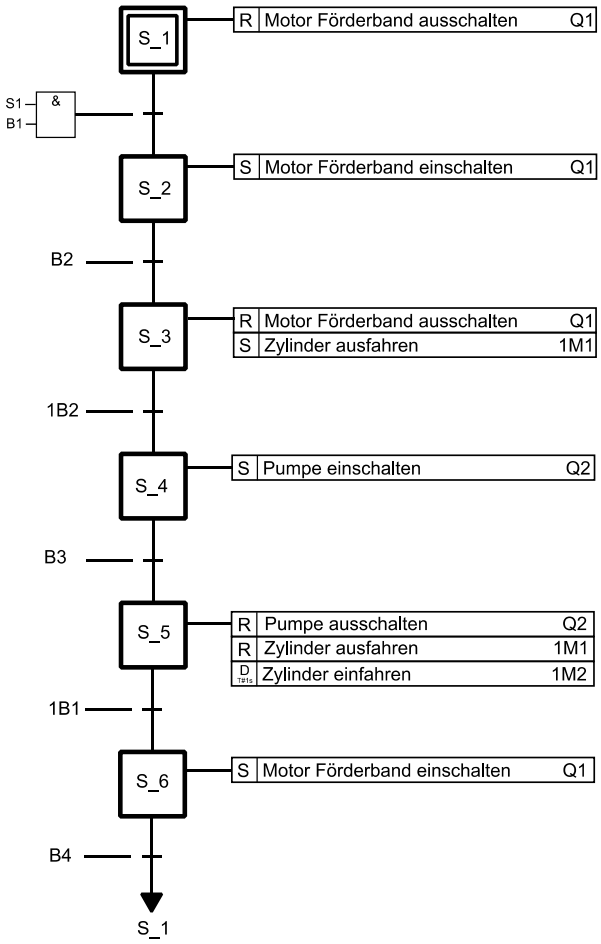

Pro Tag sollen 10 000 Flaschen von einer bestimmten Getränkesorte abgefüllt werden. Sobald dieser Wert erreicht wird, beendet die Anlage den letzten Zyklus wie beschrieben. Wenn die Flasche beim Sensor B4 angekommen ist, lässt sich das Förderband nicht mehr einschalten. Ergänzen Sie die Ablaufkette um die beschriebene Funktion.

Lösung:

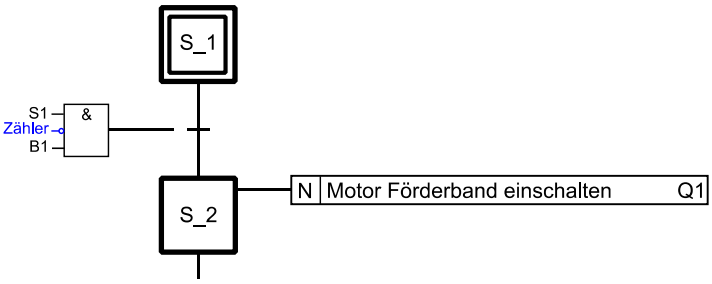

4 Umsetzungsbeispiele für Vertiefung – individualisiertes Lernen – Projektunterricht (VIP)

Die nachfolgenden Umsetzungsbeispiele dienen der Ergänzung der bereits in den Unterrichtsbeispielen 3.1 - 3.6 enthaltenen zahlreichen VIP-Elemente.

4.1 Exkursion

Ergänzend zu vielen Bildungsplaneinheiten bieten sich Exkursionen zu Firmen und Forschungseinrichtungen an (z. B. Kraftwerke, Getriebehersteller, Autohersteller, Universitätsinstitute, usw.).

Im Kapitel 4 der dieser Mechatronik-Handreichung entsprechenden Umwelttechnik-Handreichung befindet sich ein Umsetzungsbeispiel mit Vorbereitung, Durchführung und Nachbereitung der Exkursion zu einem Wärmepumpenhersteller. Die Umwelttechnik-Handreichung befindet sich auf dem Landesbildungsserver unter der Webadresse https://www.schule-bw.de/faecher-und-schularten/berufliche-schularten/berufliches-gymnasium-oberstufe/bg_tg/umwelttechnik.

4.2 Erklärvideo

Erklärvideos werden häufig als sogenannte Screencasts erstellt. Ein Screencast ist ein Video, bei dem der Bildschirminhalt und der Ton aufgezeichnet werden.

Im Kapitel 4 der dieser Mechatronik-Handreichung entsprechenden Umwelttechnik-Handreichung befindet sich eine kurze Beschreibung gebräuchlicher Tools zur Erstellung von Erklärvideos. Die Umwelttechnik-Handreichung befindet sich auf dem Landesbildungsserver unter der Webadresse https://www.schule-bw.de/faecher-und-schularten/berufliche-schularten/berufliches-gymnasium-oberstufe/bg_tg/umwelttechnik.

4.3 Selbsteinschätzungsbogen

Mithilfe eines Selbsteinschätzungsbogens schätzen die Schülerinnen und Schüler ihre Stärken und Schwächen in Bezug auf ein Unterrichtsthema ein. Lehrkräfte erkennen einen Förderbedarf aus den Bögen und können entsprechendes Übungsmaterial bereitstellen.

Im Kapitel 4 der dieser Mechatronik-Handreichung entsprechenden Umwelttechnik-Handreichung befindet sich ein Umsetzungsbeispiel für einen Selbsteinschätzungsbogen. Die Umwelttechnik-Handreichung befindet sich auf dem Landesbildungsserver unter der Webadresse https://www.schule-bw.de/faecher-und-schularten/berufliche-schularten/berufliches-gymnasium-oberstufe/bg_tg/umwelttechnik.

4.4 Getriebeprojekt

Das in dieser Handreichung beschriebene Getriebe-Projekt aus Kapitel 3.5 stellt eine reine VIP-Einheit dar, die sowohl Elemente zur Vertiefung als auch zur Individualisierung bietet und gleichzeitig als Projekt angelegt ist. Es sei deshalb an diese Stelle auf Kapitel 3.5 verwiesen.

4.5 Otto- und Dieselprozess spielerisch-explorativ erkunden

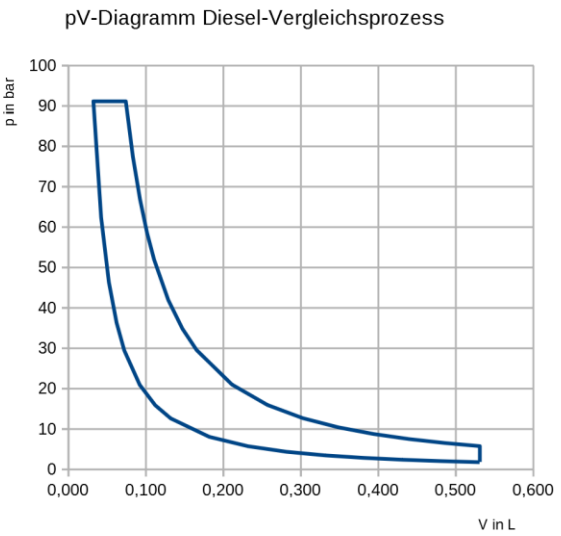

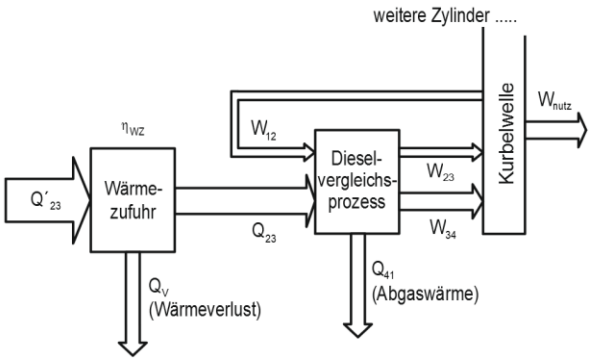

Der folgende Screenshot zeigt ein Tabellenkalkulationsblatt, in dem ein Dieselmotor in seiner Gesamtheit dargestellt wird. Im grün hinterlegten Bereich lassen sich verschiedene Kennwerte (Hubraum, Zylinderanzahl, Verdichtungsverhältnis, Ladetemperatur- und Druck, Nenndrehzahl, Volldruckverhältnis und Wirkungsgrad der Wärmezufuhr) vorgeben.

Im Blatt hinterlegt sind die für weitere Berechnungen notwendige Konstanten der Verbrennung (Heizwert, Luftbedarf, usw.) und des Arbeitsgases Luft (Adiabatenkoeffizient usw.).

Nach einer Änderung im Kennwertbereich wird der Diesel-Vergleichsprozess neu berechnet und im pV-Diagramm für einen Zylinder dargestellt. Außerdem werden alle Arbeiten und Wärmen berechnet, die Leistung des Motors bei Nenndrehzahl sowie alle üblichen Angaben zur Effizienz (thermischer Wirkungsgrad, Gesamtwirkungsgrad, spezifischer Verbrauch). Dies bietet Potenzial für zahlreiche Aufgaben, die vor dem Hintergrund erster eigener Erfahrungen mit Fahrzeugen (Fahrschule, evtl. vorhandener Kaufwunsch) und aktueller Abgasskandale von den Schülerinnen und Schülern als motivierend empfunden werden – gerade da hier nicht das Berechnen von Zustandsänderungen im Vordergrund steht, sondern die durch das Ergebnis von Berechnungen verständlichen Zusammenhänge.

Vorgaben	Kennwerte (Gesamtmotor)	Hubraum gesamt	V =	**1,995** L
		Anzahl Zylinder	z =	**4**
		Verdichtungsverhältnis	ε =	**16,5**
		Ladetemperatur	T_1 =	**358** K
		Ladedruck	p_1 =	**180000** Pa
		Nenndrehzahl	n =	**4000** min^{-1}
		Volldruckverhältnis	φ =	**2,3**
		Wirkungsgrad Wärmezufuhr	η_{WZ} =	**0,7**

Berechnungen und Konstanten	Kennwerte (1 Zylinder)	Hubraum	V_h =	0,499 L
		Verdichtungsraum	V_c =	0,032 L
		Summe	$V_h + V_c$ =	0,531 L
	Konstanten	Heizwert Diesel	H_i =	42 MJ/kg
		Luftbedarf	L_{st} =	14,5
		Verbrennungsluftverhältnis	λ =	1,3
		spezifische Gaskonst. Luft	R_S =	0,287 kJ/(kg·K)
		Adiabatenkoeffizient Luft	κ =	1,4
		Spez. Wärmekapazität von Luft bei p = konst.	c_p =	1,005 kJ/(kg·K)

Zustands-Änderungen (1 Zylinder)	Zustand	V in L	p in bar	T in K
	1	0,531	2	358
	2	0,032	91	1099
	3	0,074	91	2527
	4	0,531	6	1149

Luftmasse (1 Zylinder)	Luftmasse	m =	930,13 mg	
Arbeit, Wärme (1 Zylinder)	Kompressionsarbeit	W_{12} =	494,31 J	
	Zuzuführende Wärme (wird benötigt)	Q_{23} =	1335,15 J	
	Zuführbare Wärme (für gute Verbrennung)	Q_{23max} =	**1450,7 J**	
	Expansionsarbeit	W_{23} =	-381,28 J	
	Expansionsarbeit	W_{34} =	-919,66 J	
	Abgeführte Wärme	Q_{41} =	739,37 J	
	Nutzarbeit	W_{nutz} =	806,63 J	
Leistung, Effizienz (Gesamtmotor)	Motorleistung	P_{mech} =	108 kW	
	Thermischer Wirkungsgrad	η_{th} =	60,4 %	
	Gesamtwirkungsgrad	η =	42,3 %	
	Spezifischer Verbrauch		203 g/kWh	

Screenshot des Tabellenkalkulationsblattes zum Dieselmotor.

Dies fordert u. a. den Ehrgeiz, durch geschickte Wahl der Kennwerte „bessere“ Motoren zu erhalten als sie von Ingenieuren für aktuelle Fahrzeuge entwickelt wurden. Im Rahmen der Bearbeitung von konkreten Aufgaben wird aber auch schnell deutlich, dass man einen Verbrennungsmotor nicht einfach nur verbessern kann, sondern dass sich mit jeder Verbesserung – z. B. der Effizienz – gleichzeitig Verschlechterungen – z. B. bei der Haltbarkeit – ergeben. Damit erhalten die Schülerinnen und Schüler Einblick in die Arbeitsweise von Ingenieuren, deren Hauptaufgabe es häufig ist, zwischen verschiedenen einander widerstrebenden Anforderungen abzuwägen.

Beispielhafte Aufgaben, die mit dem Tabellenkalkulationsblatt bearbeitet werden können:

Aufgabe 1: Überprüfen Sie, welcher der Kennwerte im Tabellenblatt dazu geeignet ist, bei einem gegebenen Verbrennungsmotor die Nutzarbeit pro Zyklus zu verändern. Hinweis: Dieser Kennwert wird beim „Gas geben“ verändert.

Um die Nutzarbeit pro Zyklus zu verändern, kann man das Volldruckverhältnis $\varphi = \frac{V_3}{V_2}$ verändern. Größeres Volldruckverhältnis bedeutet länger Kraftstoff einspritzen damit die Gleichdruckverbrennung länger andauert. Alle anderen Kennwerte sind entweder für einen gegebenen Motor nicht veränderbar (z. B. Hubraum) oder nicht ausreichend veränderbar (z. B. Ladedruck).

Aufgabe 2: Ändern Sie das Volldruckverhältnis φ so lange, bis sich das Feld zuführbare Wärme von grün nach rot verfärbt. Interpretieren Sie den Farbumschlag.

Wird stärker „Gas gegeben“, also länger eingespritzt, wird mehr Kraftstoff verbrannt bzw. mehr Wärme Q_{23} zugeführt. Es kann aber nur so viel Kraftstoff „sauber“ verbrannt werden, wie es die im Arbeitsraum befindliche Luftmasse zulässt. Die zugeführte Wärme ist also auf $Q_{23,max}$ begrenzt.

Aufgabe 3: Downsizing in der Automobilindustrie bezeichnet den Trend, den Hubraum eines Motors zu verringern und dabei in etwa die gleiche Leistung wie bei den hubraumstärkeren Motoren zu erhalten. Halbieren Sie probeweise den Hubraum und ermitteln Sie, welche weitere Änderung – außer der Hubraumreduktion – am so erhaltenen Downsizing-Motor notwendig ist.

Man kann den Ladedruck verdoppeln, um die Hubraumreduktion zu kompensieren. Alternativ könnte man die Nenndrehzahl verdoppeln, was aber mit enormer Geräuschentwicklung verbunden ist.

Aufgabe 4: Spielen Sie mit den Kennwerten mit dem Ziel, einen besonders effizienten 100kW-Motor zu erhalten. Beachten Sie dabei folgende Randbedingungen: Hubraum $V \leq 1{,}6\,L$, Ladedruck $p_1 \leq 3\,bar$, Nenndrehzahl $n \leq 6000\,min^{-1}$, Verdichtungsverhältnis $\varepsilon \leq 28$, Ladelufttemperatur $T_1 \geq 348\,K$, maximaler Druck $p_3 \leq 200\,bar$.

Je höher das Verdichtungsverhältnis, desto höher die Effizienz – allerdings steigt auch der max. Druck.

Je geringer das Volldruckverhältnis, desto höher die Effizienz – allerdings fällt die Leistung.

Um die geforderte Leistung zu erreichen, muss der Ladedruck erhöht werden, was aber auch wieder den maximalen Druck erhöht, jedoch keinen Einfluss auf die Effizienz hat.

Durch Probieren kann man den thermischen Wirkungsgrad bis auf 70,4 % steigern. Dabei wurden die folgenden Kennwerte gewählt: $V = 1{,}6\,L$, $p_1 = 1{,}88\,bar$, $n = 6000\,min^{-1}$, $\varepsilon = 28$

Aufgabe 5: Beurteilen Sie das Ergebnis aus der vorherigen Aufgabe hinsichtlich seiner Machbarkeit. Ziehen Sie dazu die Zustandsgrößen des Arbeitsgases Luft heran.

Das Arbeitsgas Luft erreicht maximal $p_2 = p_3 = 200\ bar$ und $T_3 = 2294\ K$. Der daraus resultierenden Belastung muss der Motorblock standhalten.

Aufgabe 6: Versuchen Sie alle notwendigen Kennwerte für ein Fahrzeug ihrer Wahl aus Herstellerangaben zu ermitteln und in das Blatt einzugeben. Für nicht in Erfahrung zu bringende Kennwerte machen Sie bitte sinnvolle Annahmen.

Die Werte im Screenshot des Tabellenkalkulationsblattes wurden für einen typischen Mittelklassewagen eines deutschen Autoherstellers ermittelt.
Hinweis: Der Motor ist offensichtlich nicht auf optimalen Verbrauch (siehe Aufgabe 5) ausgelegt, sondern eher auf günstige Herstellung des Motorblocks. Man hätte die gleiche Leistung mit geringerem Hubraum und höherem Kompressionsverhältnis erreichen können. Dann wäre allerdings der Maximaldruck auf mehr als das Doppelte gestiegen.

Aufgabe 6: Ingenieure müssen bei der Entwicklung von technischen Lösungen häufig zwischen verschiedenen „Übeln“ abwägen und es ist gar nicht möglich einfach nur eine Ideallösung zu erhalten. Zwischen welchen beiden grundsätzlichen „Übeln“ ist bei der Entwicklung eines Verbrennungsmotors abzuwägen.

Aus den vorigen Aufgaben wurde sichtbar: Das eine Übel ist hoher Verbrauch, das andere Übel ist hohe Druck- und Temperaturbelastung des Motorblocks.

Aufgabe 7:

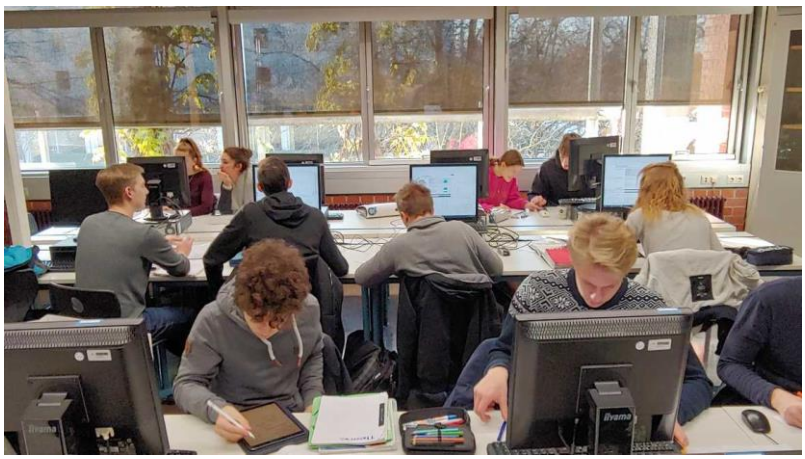

Rechnen Sie auf einem Blatt Papier alle Zustandsgrößen (p, V, T) in allen vier Zuständen für einen Motor ihrer Wahl „von Hand“ nach. Überprüfen Sie ihr Ergebnis anhand des Tabellenkalkulationsblattes.

Hinweis: Nach dem spielerisch-explorativen Erkenntnisgewinn aus den vorhergehenden Aufgaben wird diese Rechenaufgabe von den Schülerinnen und Schülern mit bemerkenswert hoher Motivation bearbeitet.

Alle Aufgaben lassen sich selbstverständlich für den Ottomotor umformulieren. Die Tabellenkalkulationsblätter für Otto- und Dieselprozess befinden sich auf https://www.schule-bw.de/faecher-und-schularten/berufliche-schularten/berufliches-gymnasium-oberstufe/bg_tg/umwelttechnik.

4.6 Fächerübergreifendes Projekt: fahrbarer Roboter

Im Folgenden wird ein mögliches fächerübergreifendes Projekt skizziert, das Inhalte aus den Fächern Mechatronik und Informatik verknüpft. Das Projekt ist jahrgangsübergreifend angelegt.

Ablauf des Projektes in Stichpunkten:

- Zu Beginn der Eingangsklasse erwirbt die Schule für alle Schülerinnen und Schüler einen geeigneten Bausatz (z. B. ELEGOO Smart Robot Car Kit V3.0+). Ihm werden die beiden Grundplatten entnommen.
- Die Grundplatten werden in der Eingangsklasse im Informatik-Pflichtmodul CAD 1 neu gezeichnet.
- Die Grundplatten werden in der Eingangsklasse innerhalb der Mechatronik in BPE 7 (Fertigungstechnik) gefertigt.
- Der fahrbare Roboter wird in der Jahrgangsstufe 1 innerhalb der Informatik-Wahlmodule Hardwarenahes Programmieren 1/2 programmiert.

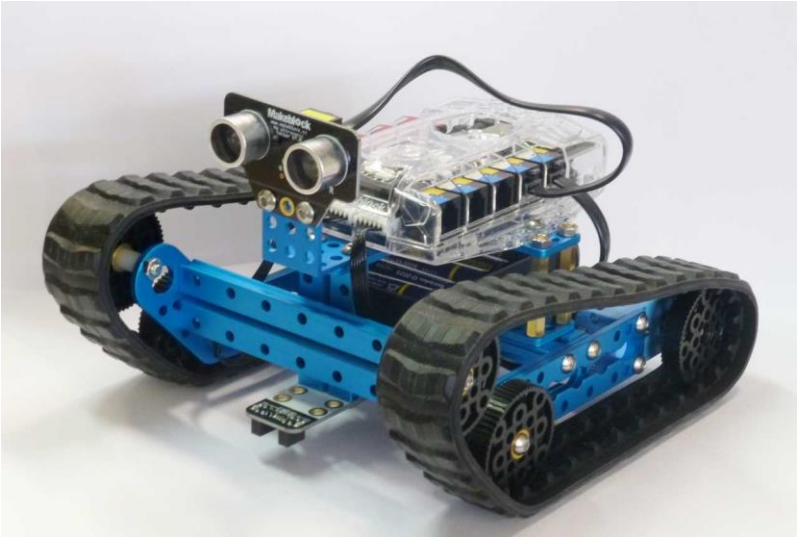

Beispielhafter fahrbarer Roboter (Makeblock 90092)

MECHATRONIK-ANTEIL	INFORMATIK-ANTEIL
	Zeichnen der Grundplatte im Pflichtmodul CAD 1
Fertigen der Grundplatte in der BPE 7 (Fertigungstechnik)	
	Innerhalb der Wahlmodule Hardwarenahes Programmieren 1/2: • Einführung in die µC-Programmierung (Arduino UNO R3) • Einlesen von Sensoren; Ausgabe auf Aktoren • erste Fahrbewegungen, Ansteuerung einzelner Achsmotoren • Fahrt geradeaus; Kurvenfahrt; Fahrt in Schlangenlinien • Programmierung eines Linienfolgers • Steuerung über Handy-APP via Bluetooth • Einbeziehung des Ultraschallsensors

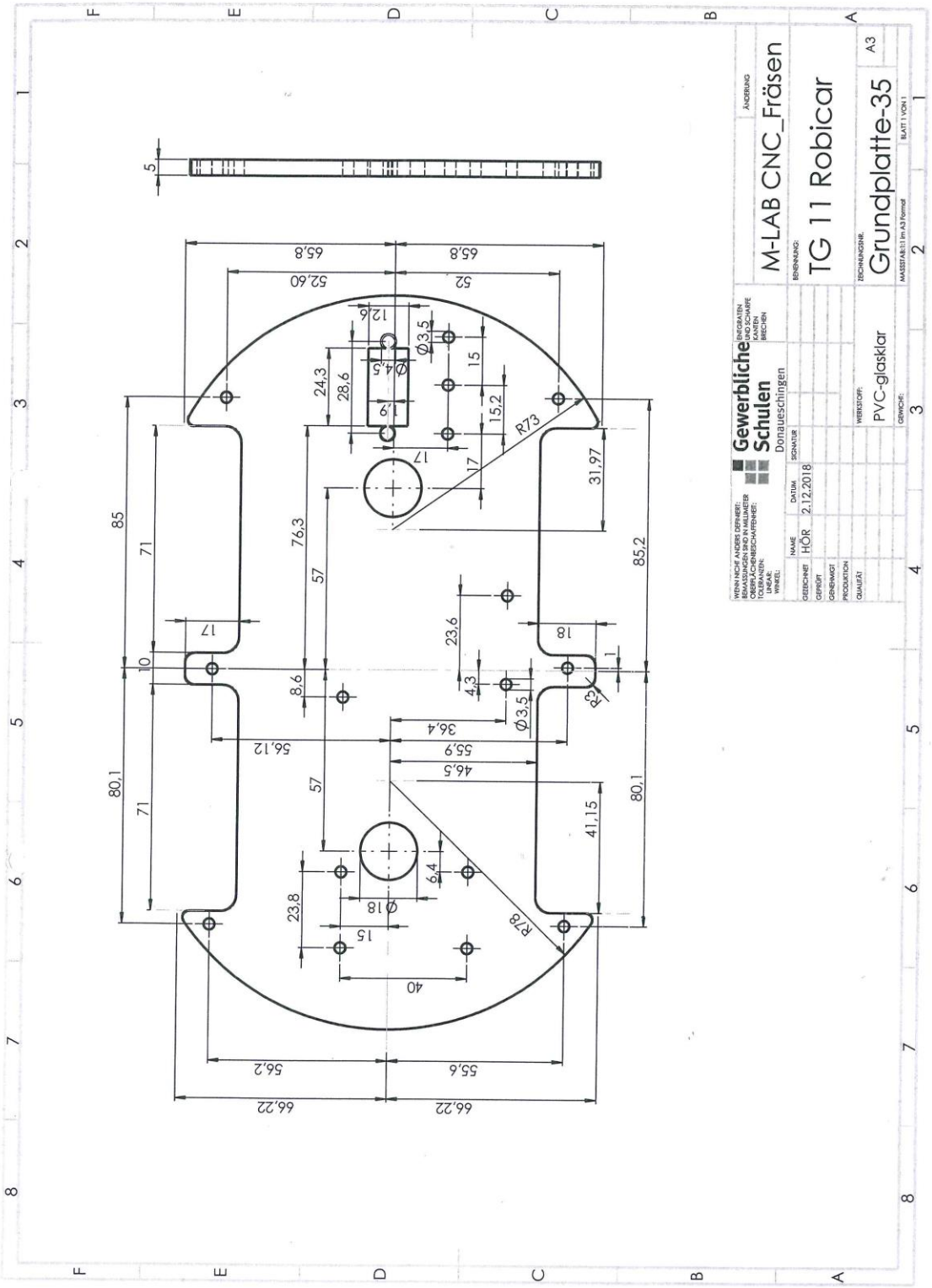

Die von den Schülerinnen und Schülern erstellte Fertigungszeichnung der Grundplatte (passend zu fahrbarem Roboter „ELEGOO Smart Robot Car Kit V3.0+“)

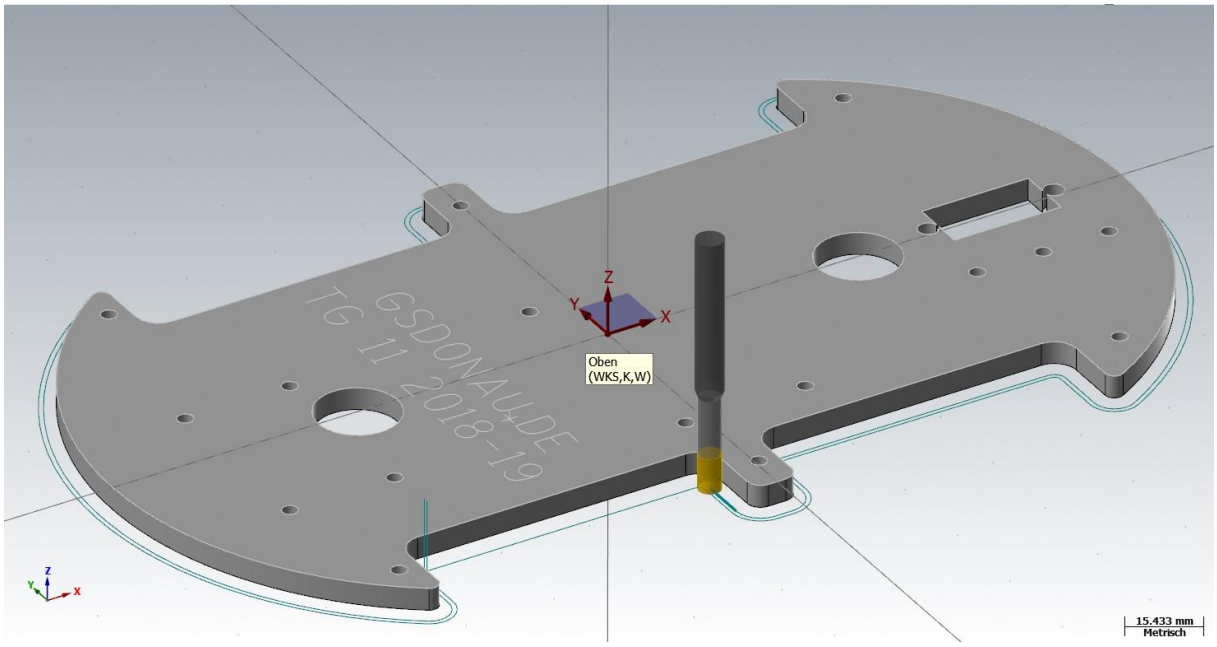

Die Grundplatte kann konventionell oder mithilfe der CNC-Technik gefertigt werden. Aus Gründen der Gewichtsreduktion bietet sich eine Herstellung in Kunststoff an.

5 Anhang

Für den Vorgänger-Bildungsplan gibt es bereits eine Handreichung von 2014. Diese Handreichung enthält weitere Aufgaben. Sie befindet sich auf dem Landesbildungsserver unter der Webadresse https://www.schule-bw.de/faecher-und-schularten/berufliche-schularten/berufliches-gymnasium-oberstufe/bg_tg/mechatronik.